แบบฝึกหัด 6.4

1.

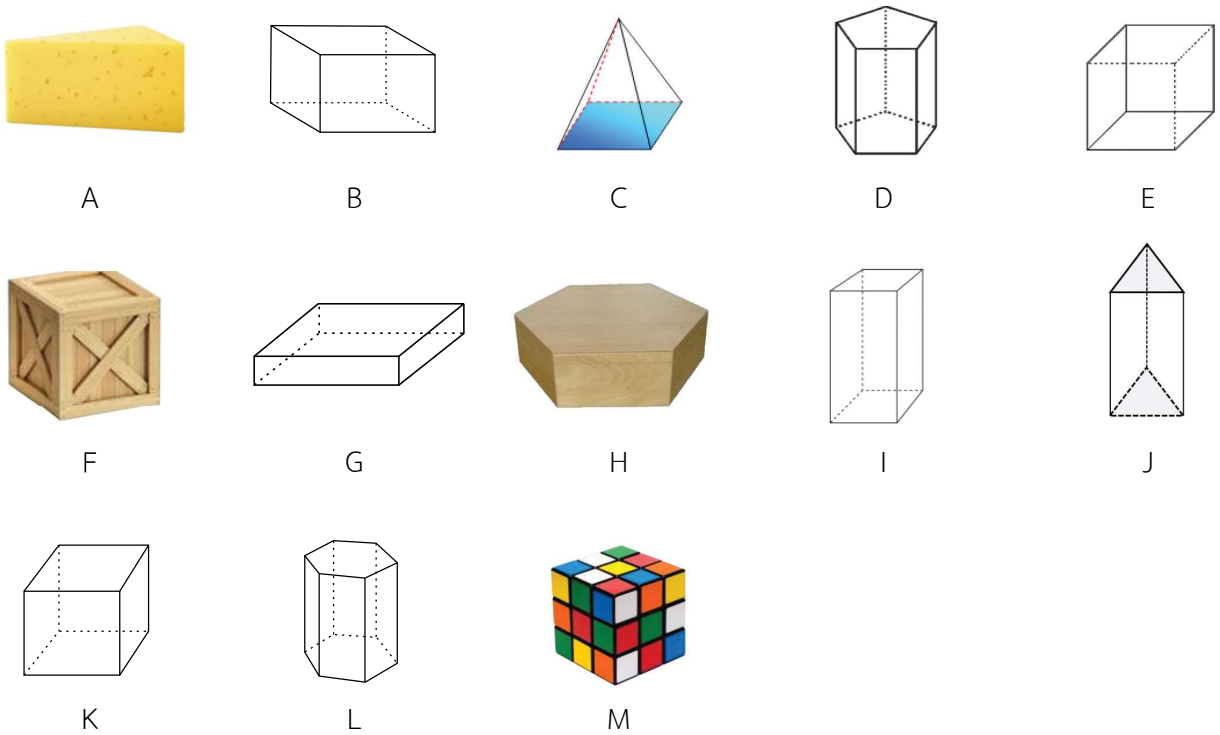

พิจารณารูปต่อไปนี้ แล้วตอบคำถาม โดยนำตัวอักษร A, B, C, ... ไปเติมในแต่ละข้อ

1) รูปใดที่แสดงรูปทรงสี่เหลี่ยมมุมฉาก

.....

2) รูปใดที่แสดงรูปลูกบาศก์

.....

3) รูปใดที่ไม่แสดงรูปทรงสี่เหลี่ยมมุมฉาก

.....

2. เขียนรูปแสดงทรงสี่เหลี่ยมมุมฉากตามที่กำหนดบนกระดาษจุดไอโซเมตริก

1)

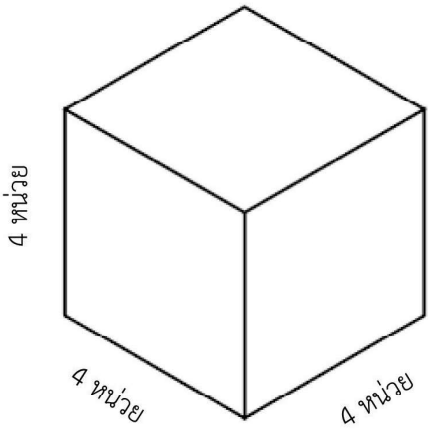

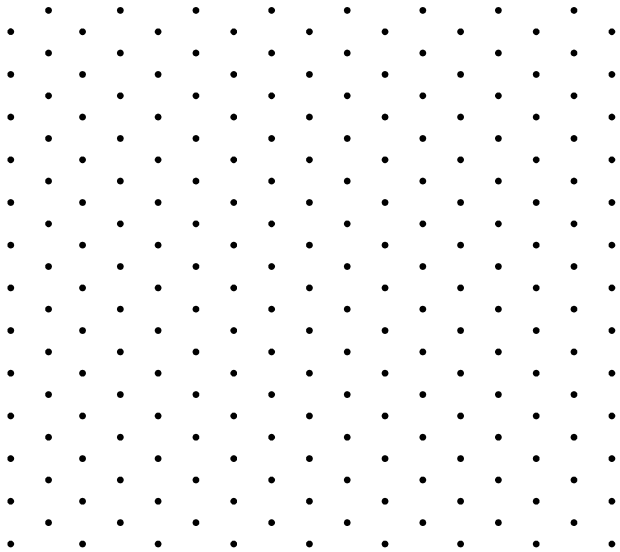

2)

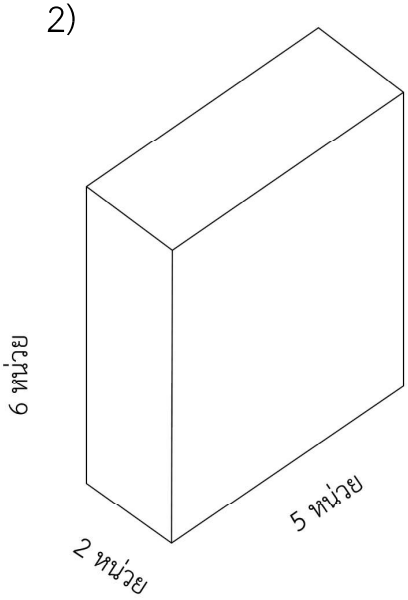

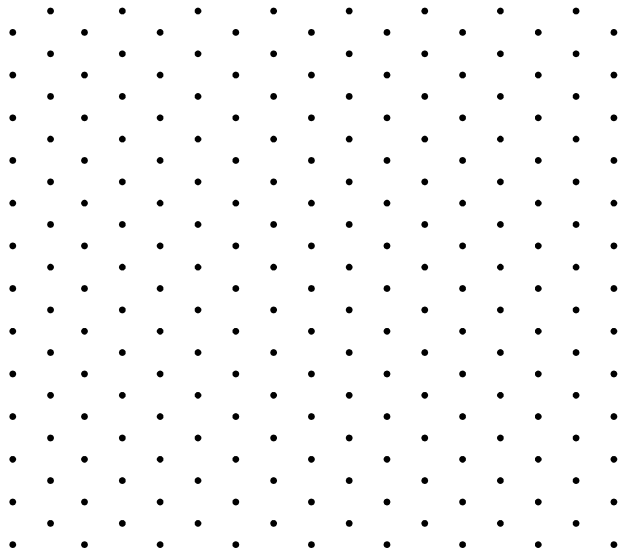

3)

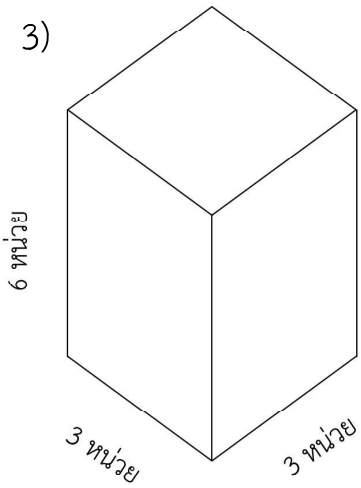

4) สร้างลูกบาศก์ยาวด้านละ 6 หน่วย

3. เขียนรูปแสดงทรงสี่เหลี่ยมมุมฉากตามที่กำหนด

1)

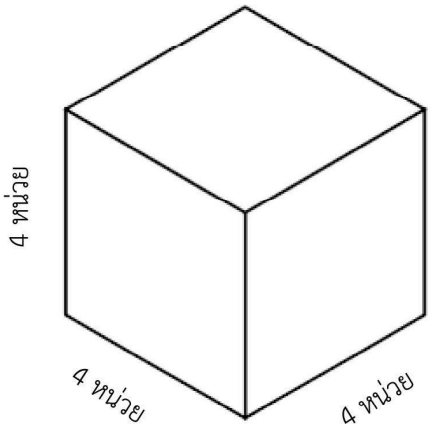

2)

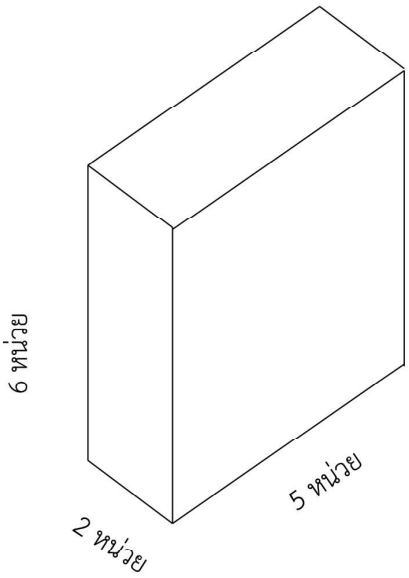

3)

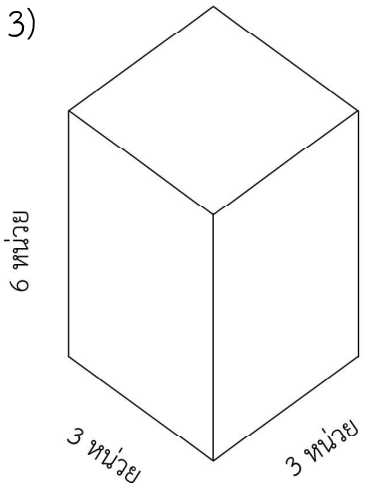

4) สร้างลูกบาศก์ยาวด้านละ 6 หน่วย