แบบฝึกหัด 1.1

1 วงล้อมรอบตัวเลขแสดงจำนวนที่ตรงกับภาพ

1) 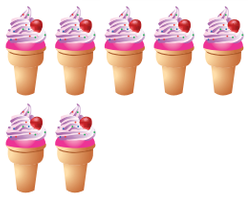

6 7 5

2) 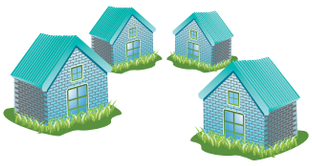

๓ ๖ ๔

3) 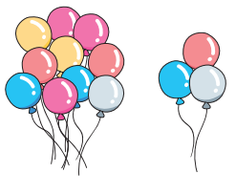

๑๓ ๑๔ ๑๒

4) 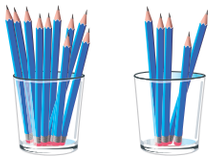

15 13 14

5) 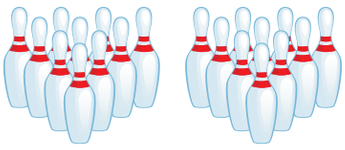

๑๕ ๑๗ ๒๐

6118027L01c(□□□□□□□□).indd 3 1/29/19 2:00 PM

❷ เขียนตัวเลขฮินดูอารบิกและตัวเลขไทยแสดงจำนวนตามที่กำหนด

ภาพ	ตัวเลขฮินดูอารบิก	ตัวเลขไทย
1) 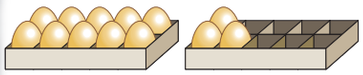	.....	.....
2) 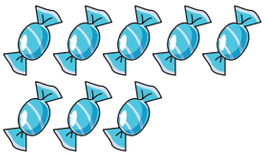	.....	.....
3) 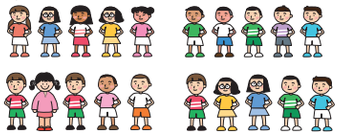	.....	.....
4) 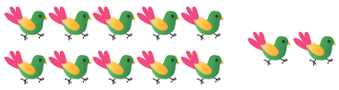	.....	.....
5) 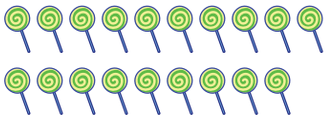	.....	.....

6118027L01c(□□□□□□□□).indd 4 1/29/19 2:01 PM

❸ โยงเส้นจับคู่

1)

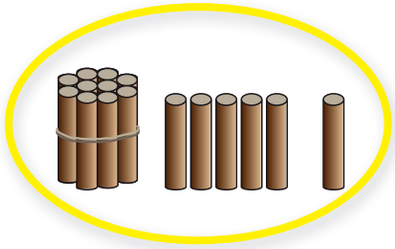

สิบเอ็ด

2) 16

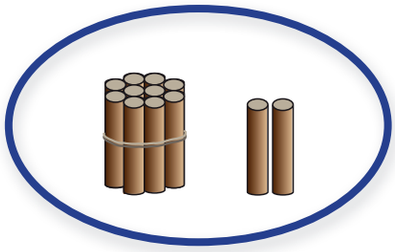

3) ๑๘

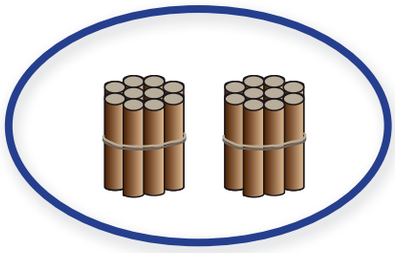

4) 12

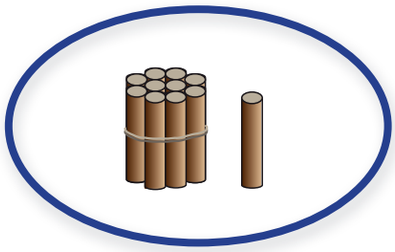

5)

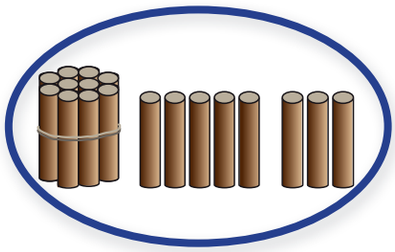

ยี่สิบ

6118027L01c(□□□□□□□□).indd 5 1/29/19 2:01 PM