






หน่วยการเรียนรู้ที่ 8 ด้านไหนก็บอกได้

3.

 <p>ภาพด้านบน</p>	 
 <p>ภาพด้านหน้า</p>	 <p>ภาพด้านข้าง</p>

