2.

ภาพด้านบน	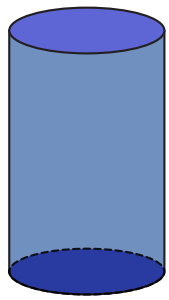 ทรงกระบอก
ภาพด้านหน้า	ภาพด้านข้าง

3.

ภาพด้านบน	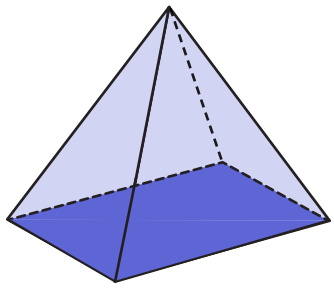 พีระมิดฐานสี่เหลี่ยมผืนผ้า
ภาพด้านหน้า	ภาพด้านข้าง