แบบฝึกหัด 4.3

1 เขียนวงล้อมรอบชุดที่ซ้ำและเขียนรูปที่หายไปในแบบรูป

ตัวอย่าง

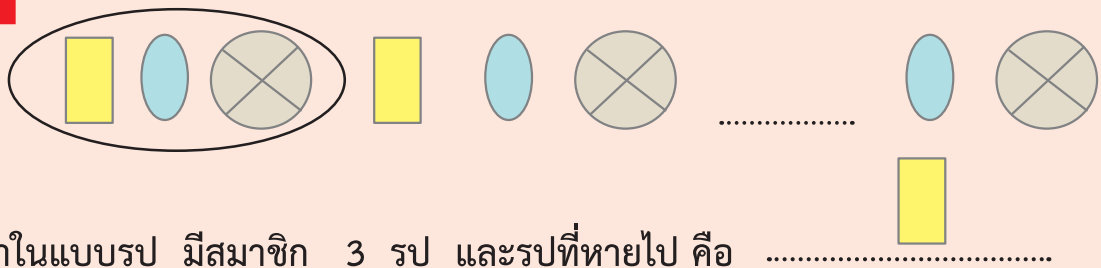

ชุดที่ซ้ำในแบบรูป มีสมาชิก 3 รูป และรูปที่หายไป คือ .....

1)

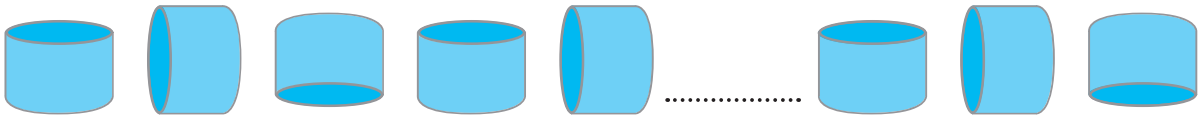

ชุดที่ซ้ำในแบบรูป มีสมาชิก ..... รูป และรูปที่หายไป คือ .....

2)

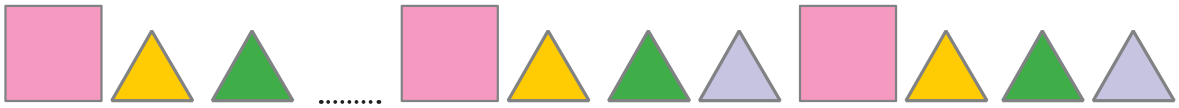

ชุดที่ซ้ำในแบบรูป มีสมาชิก ..... รูป และรูปที่หายไป คือ .....

3)

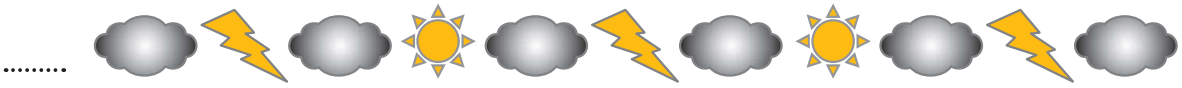

ชุดที่ซ้ำในแบบรูป มีสมาชิก ..... รูป และรูปที่หายไป คือ .....

2 เขียนวงล้อมรอบชุดที่ซ้ำและเขียน X รูปที่หายไปในแบบรูป

1)

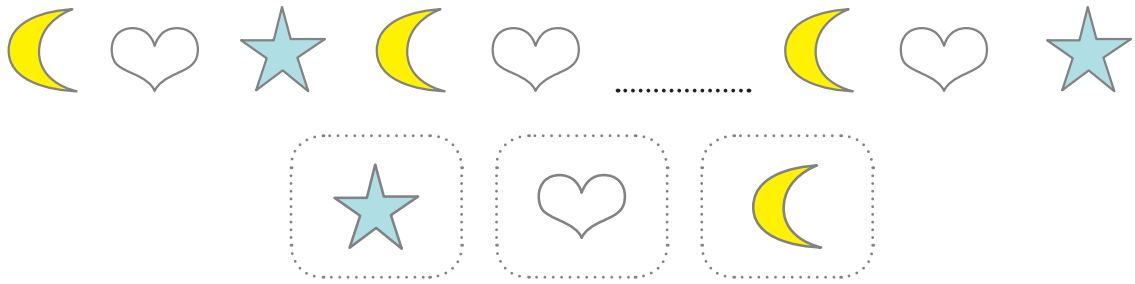

2)

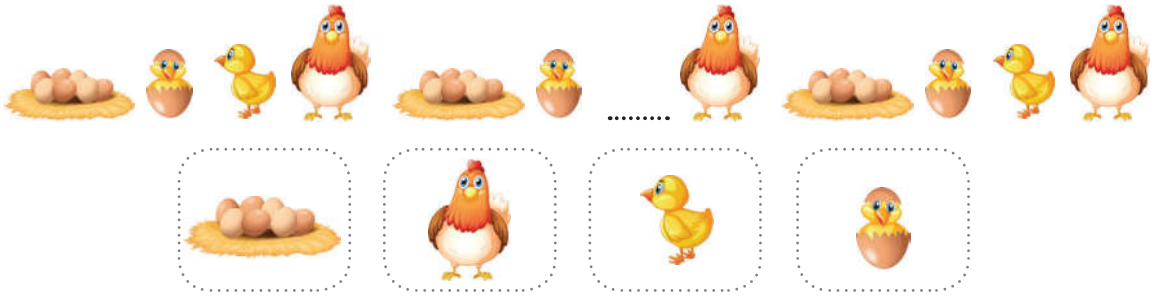

3)

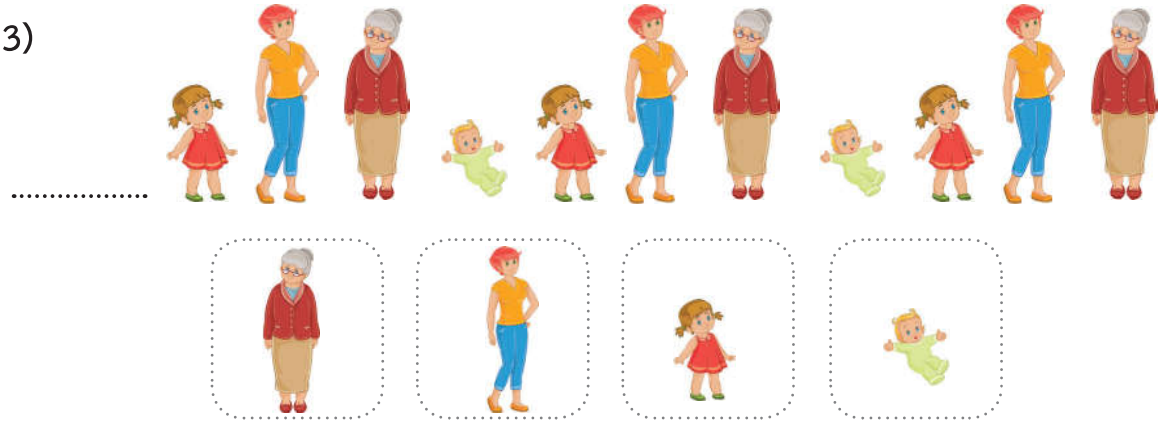

4)

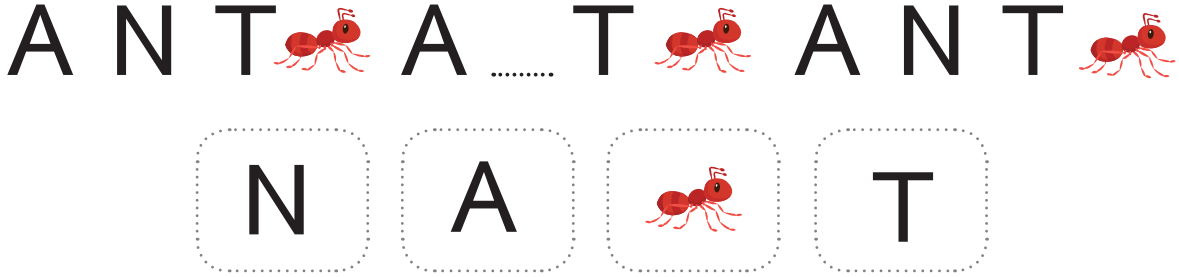

5)

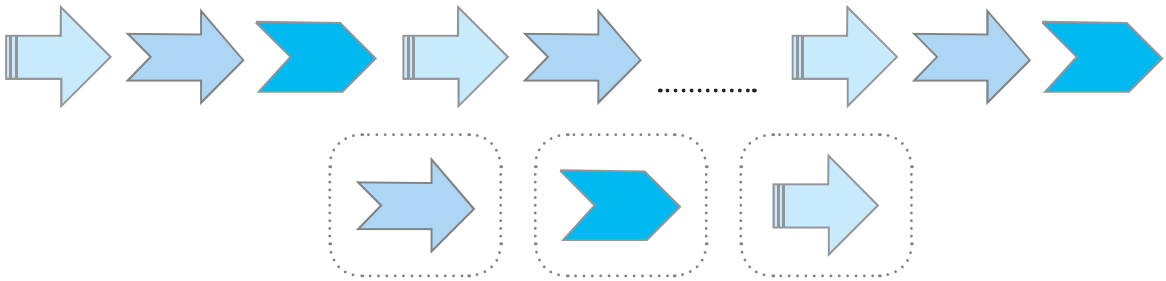

6)

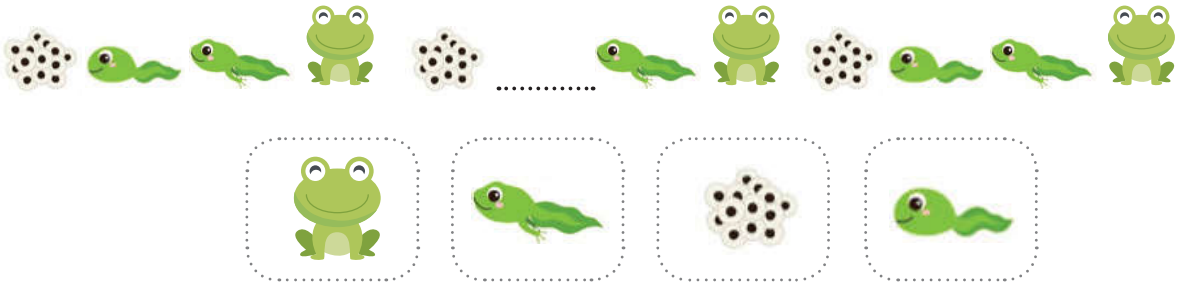

7)

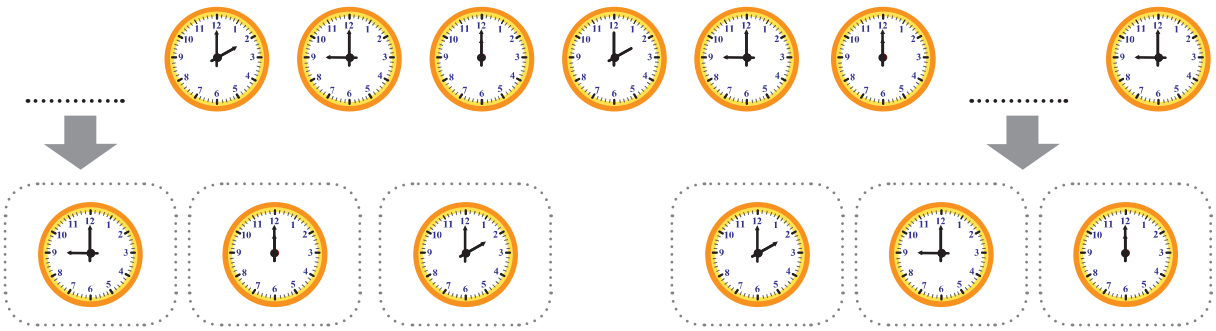

8)

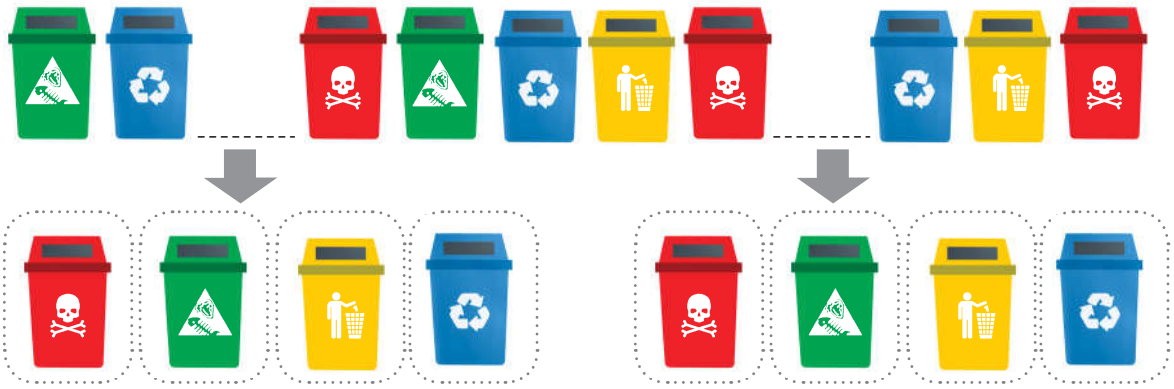