รายวิชาคณิตศาสตร์

รหัสวิชา ค12101

ชั้นประถมศึกษาปีที่ 2

การเรียงลำดับจำนวนสามหลัก 3 จำนวน

ครูผู้สอน ครูพีระพงษ์ เย็นทรวง

ครูเสาวลักษณ์ พันธ์มอญ

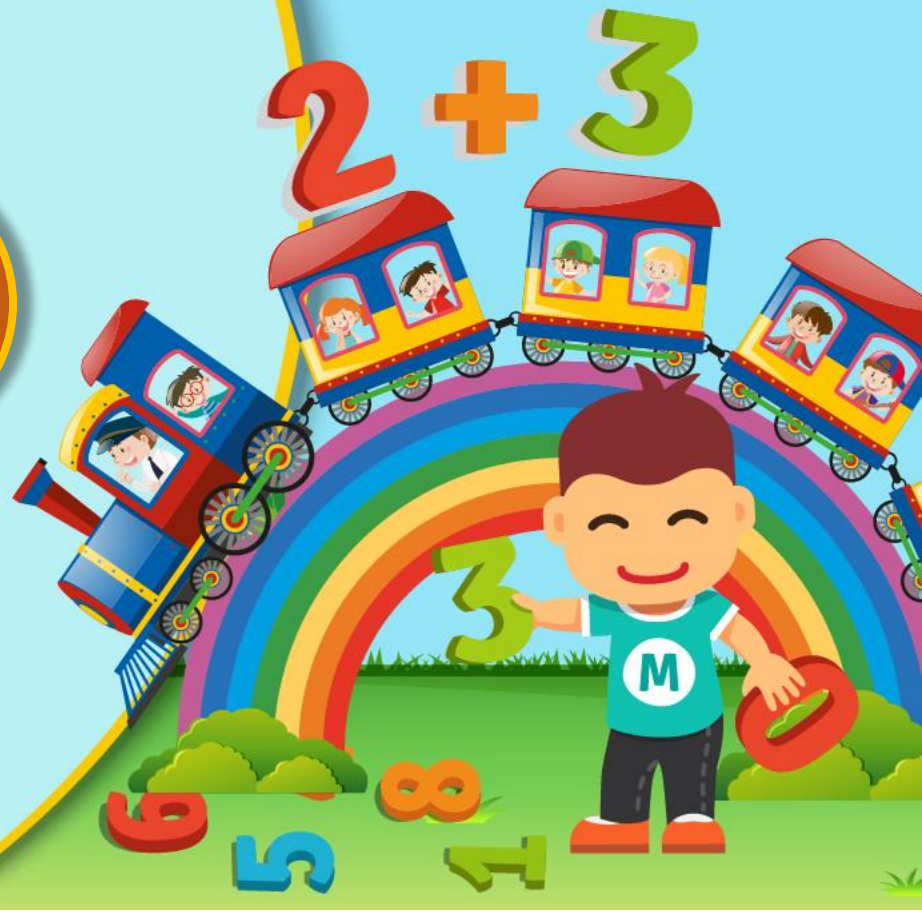

การเรียงลำดับจำนวนสามหลัก 3 จำนวน

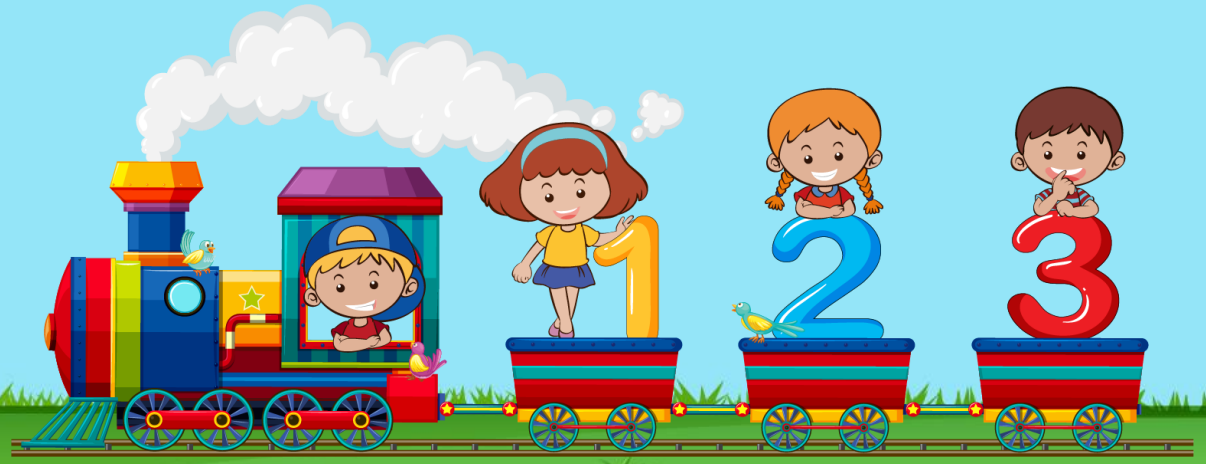

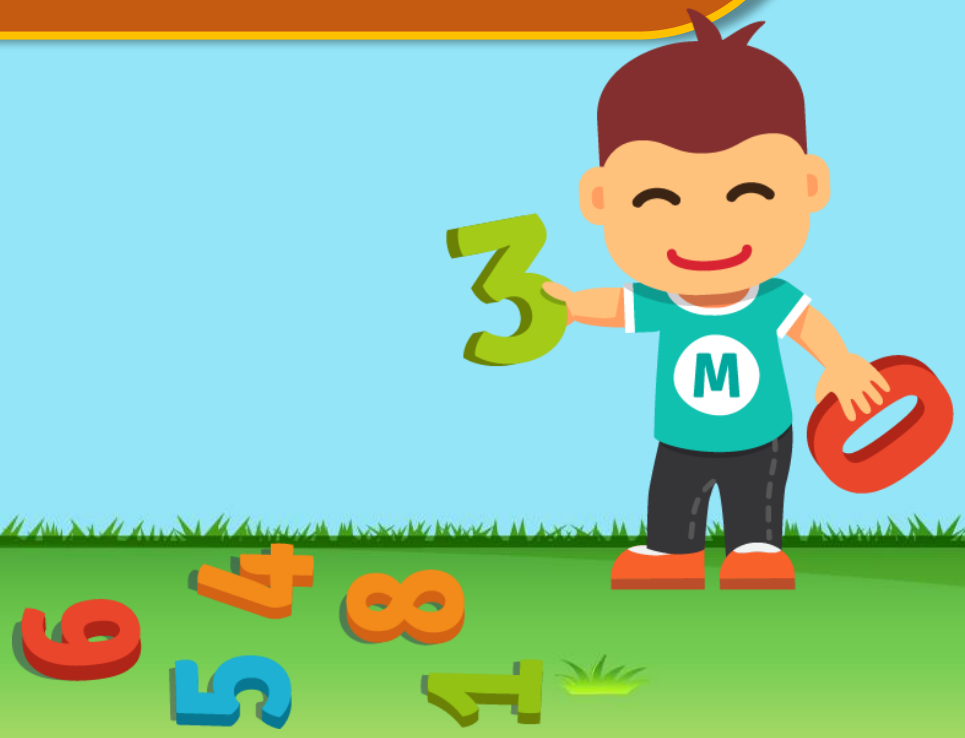

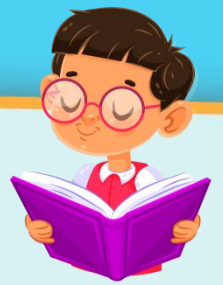

จุดประสงค์การเรียนรู้

1. นักเรียนสามารถเรียงลำดับจำนวนนับ ไม่เกิน 1,000 (3 จำนวน)
2. นักเรียนสามารถให้เหตุผล
3. นักเรียนสามารถสื่อสารและสื่อความหมายทางคณิตศาสตร์

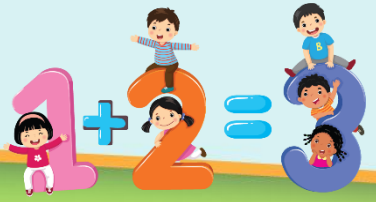

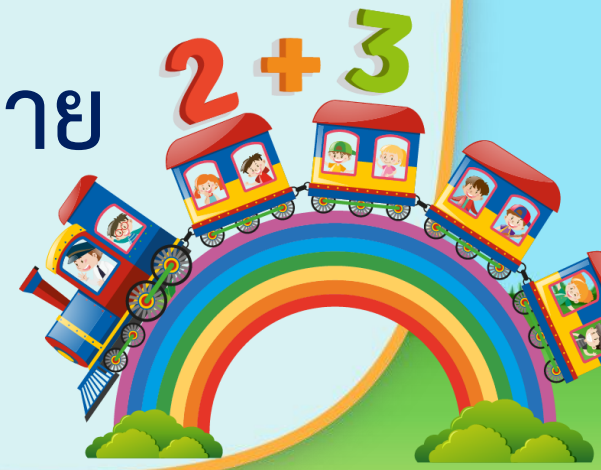

กิจกรรม

สิบสามขบวนชวนฉงน

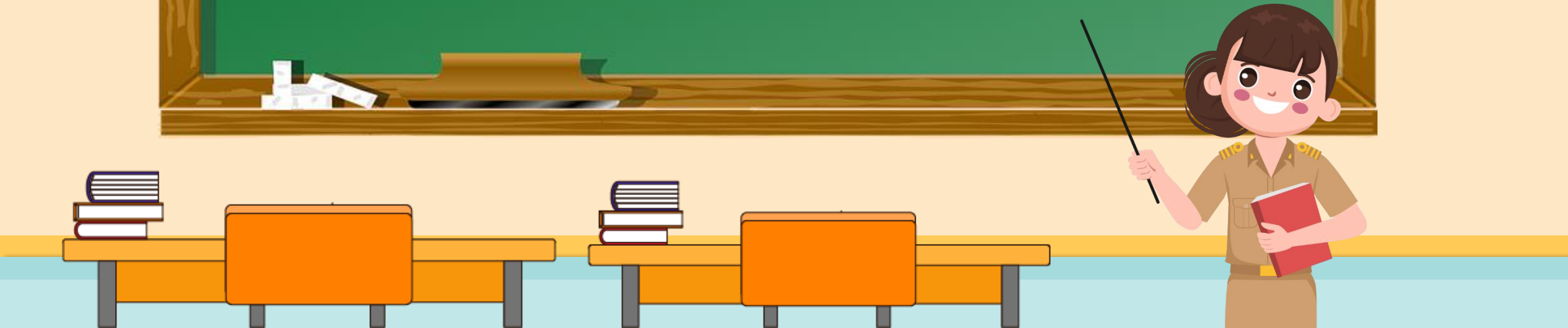

เรียงลำดับจำนวนจากมากไปน้อย

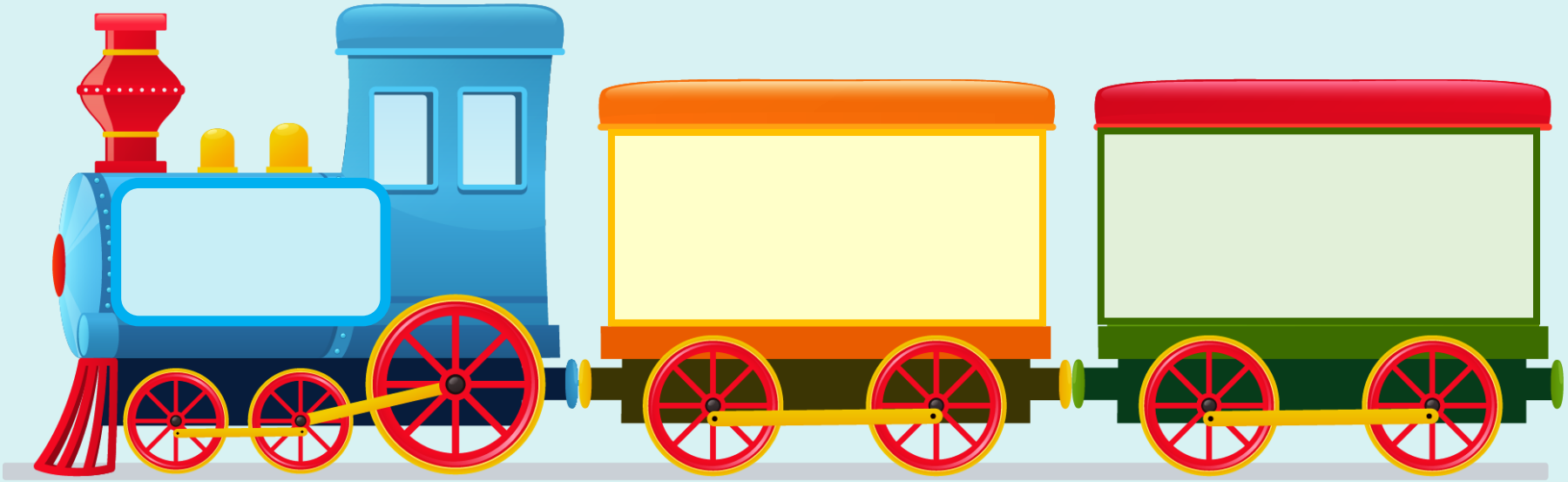

ขบวนที่ 1

63	41	86

เรียงลำดับจำนวนจากมากไปน้อย

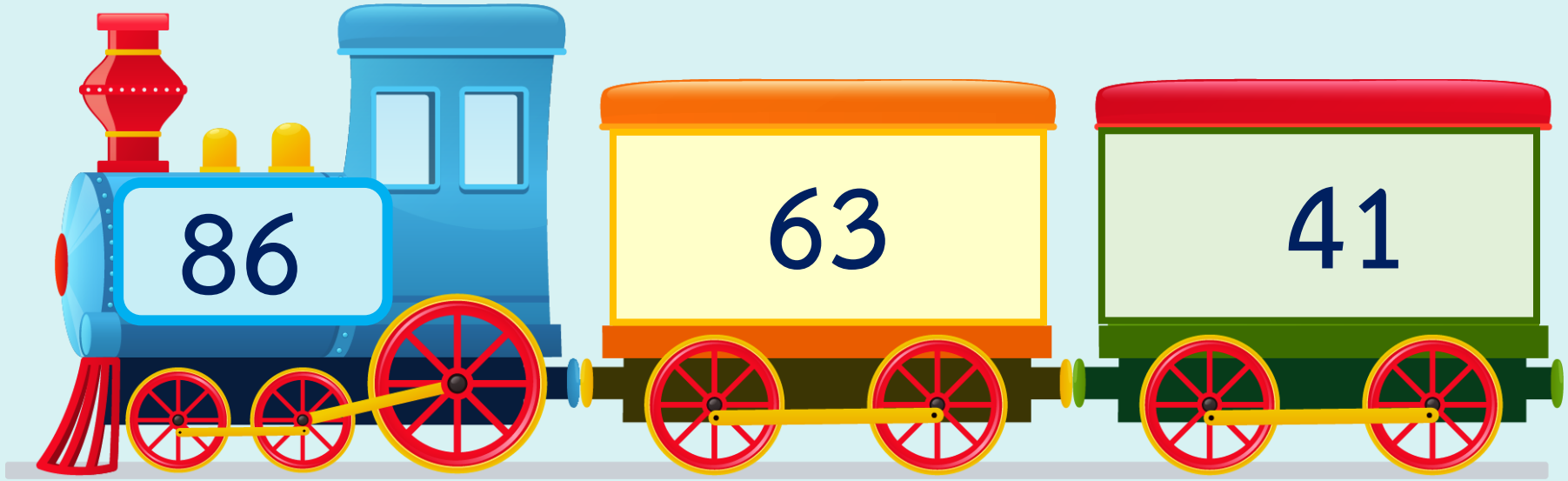

ขบวนที่ 1

63	41	86

เรียงลำดับจำนวนจากมากไปน้อย

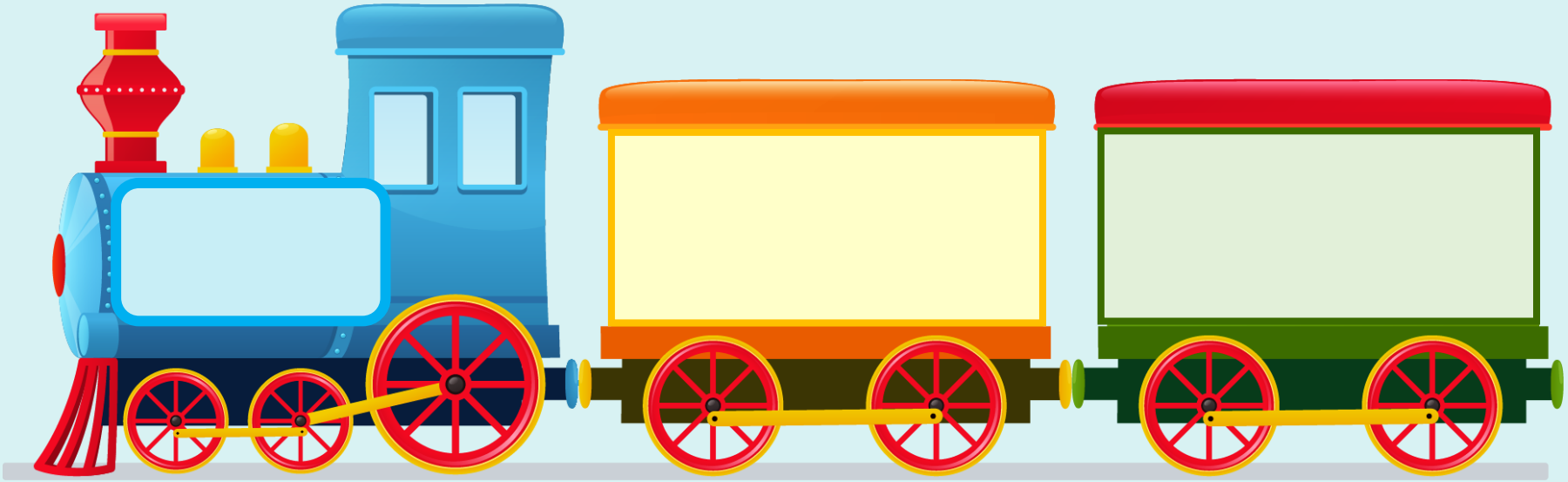

ขบวนที่ 2

39	25	74

เรียงลำดับจำนวนจากมากไปน้อย

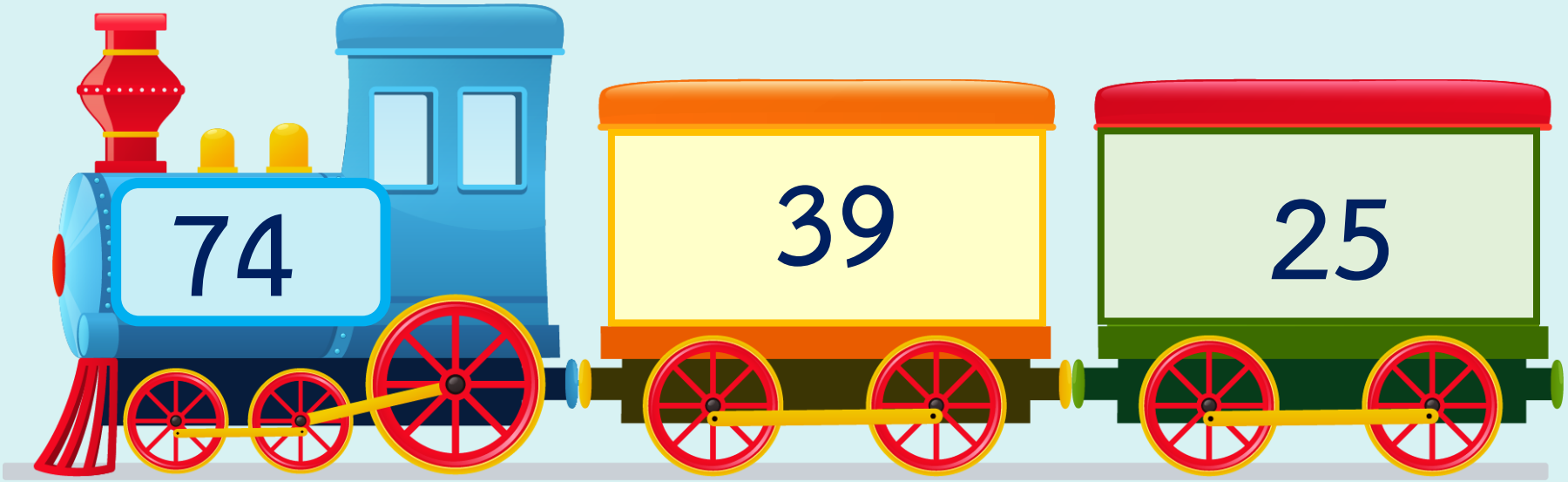

ขบวนที่ 2

39	25	74

เรียงลำดับจำนวนจากมากไปน้อย

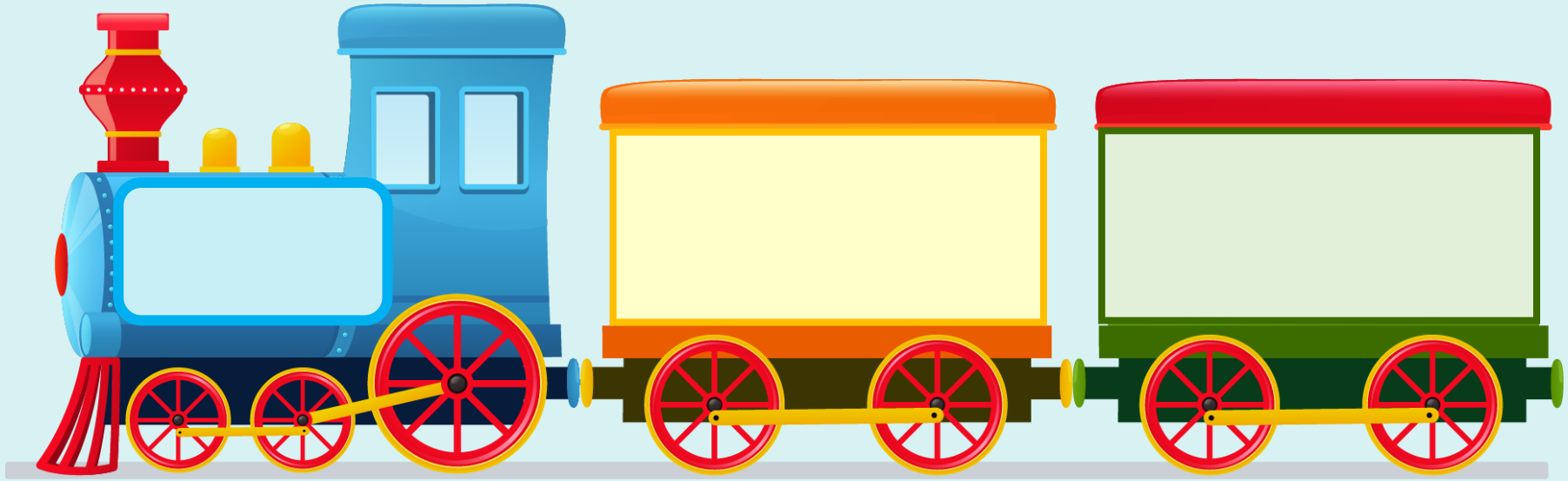

ขบวนที่ 3

44	90	87

เรียงลำดับจำนวนจากมากไปน้อย

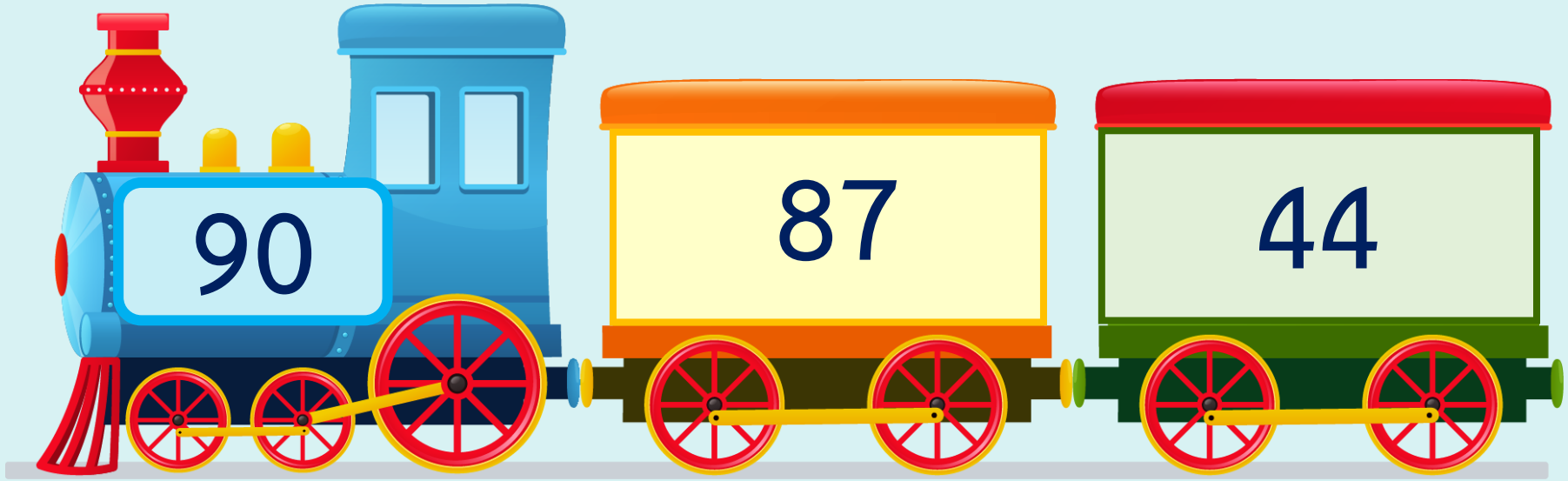

ขบวนที่ 3

44	90	87

เรียงลำดับจำนวนจากมากไปน้อย

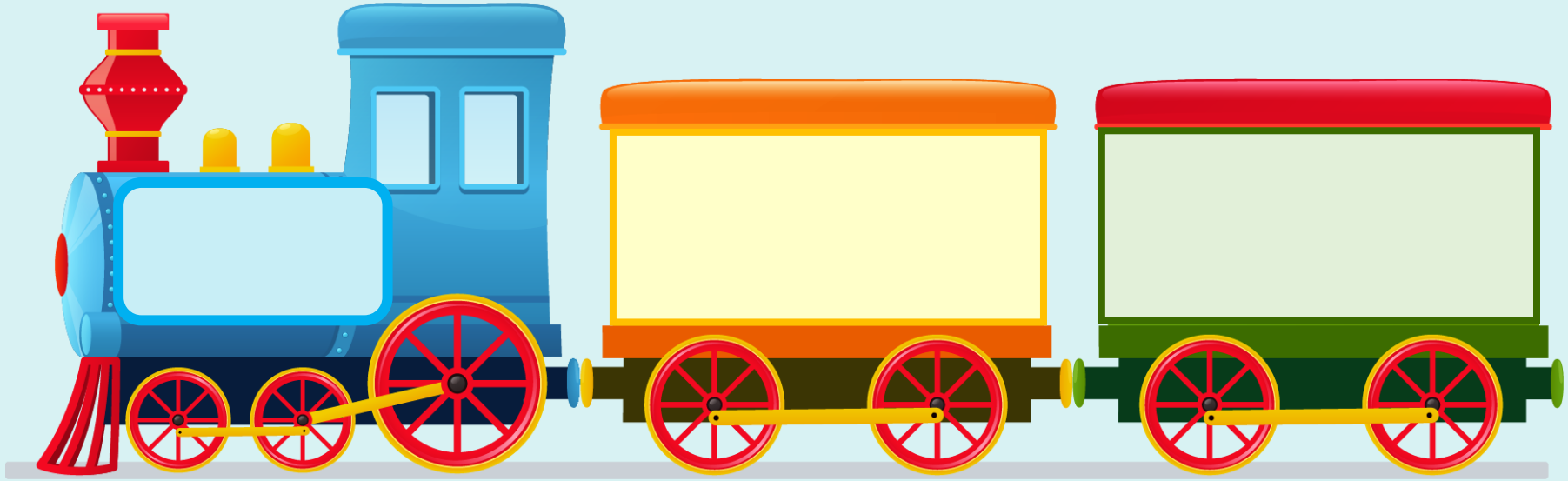

ขบวนที่ 4

100	51	98

เรียงลำดับจำนวนจากมากไปน้อย

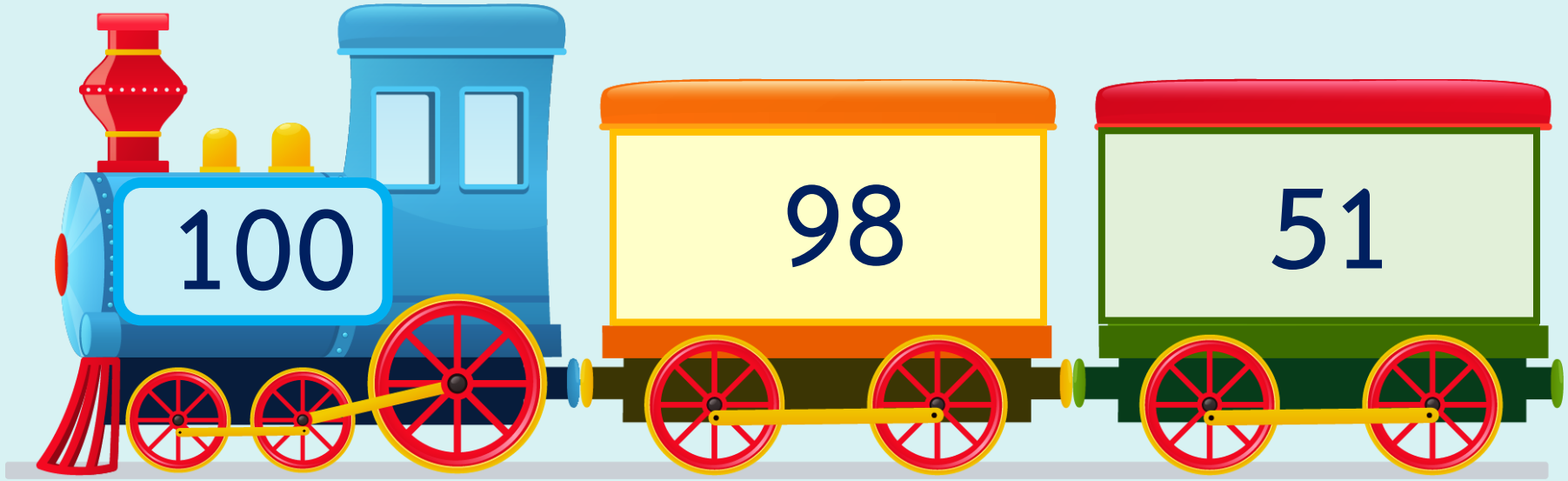

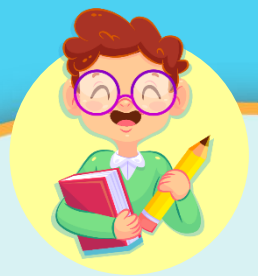

ขบวนที่ 4

100	51	98

เรียงลำดับจำนวนจากมากไปน้อย

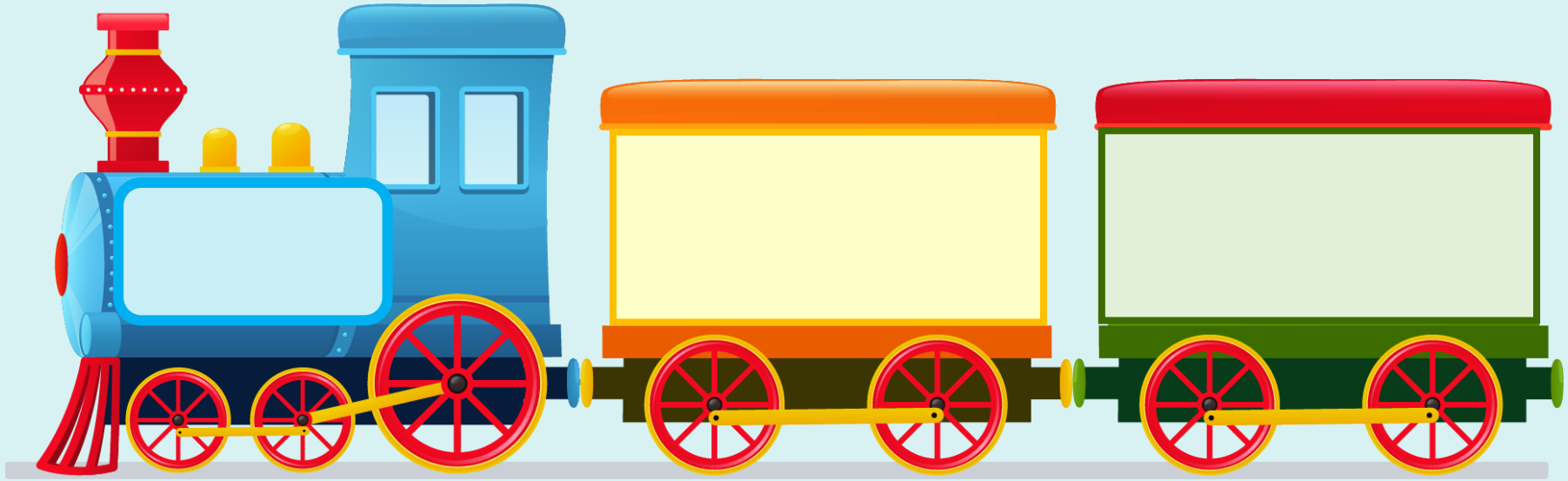

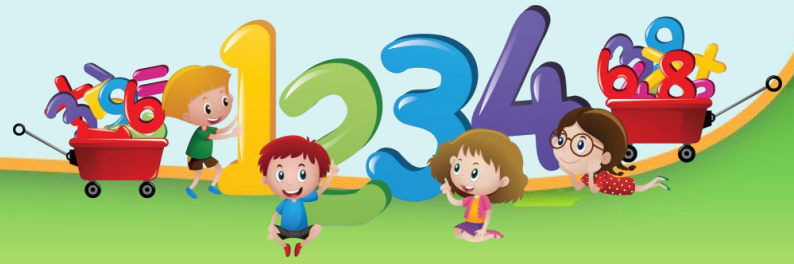

ขบวนที่ 5

725

339

824

725	7 ในหลักร้อย	มีค่าเป็น 700
339	3 ในหลักร้อย	มีค่าเป็น 300
824	8 ในหลักร้อย	มีค่าเป็น 800

เรียงลำดับจำนวนจากมากไปน้อย

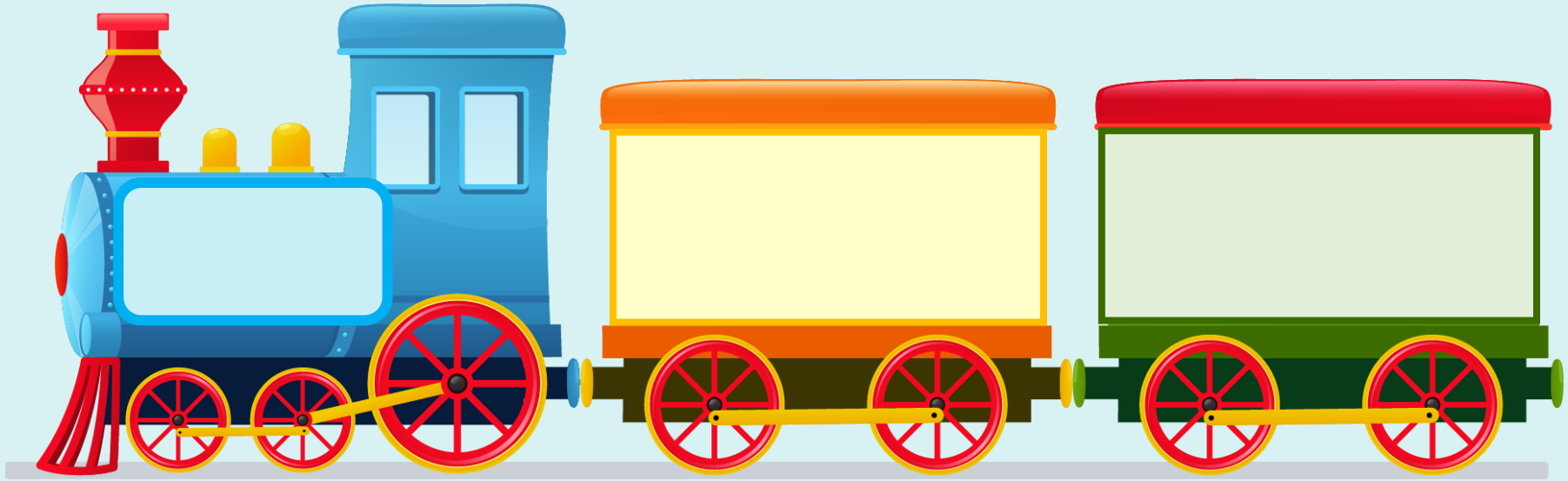

ขบวนที่ 5

725

339

824

เรียงลำดับจำนวนจากมากไปน้อย

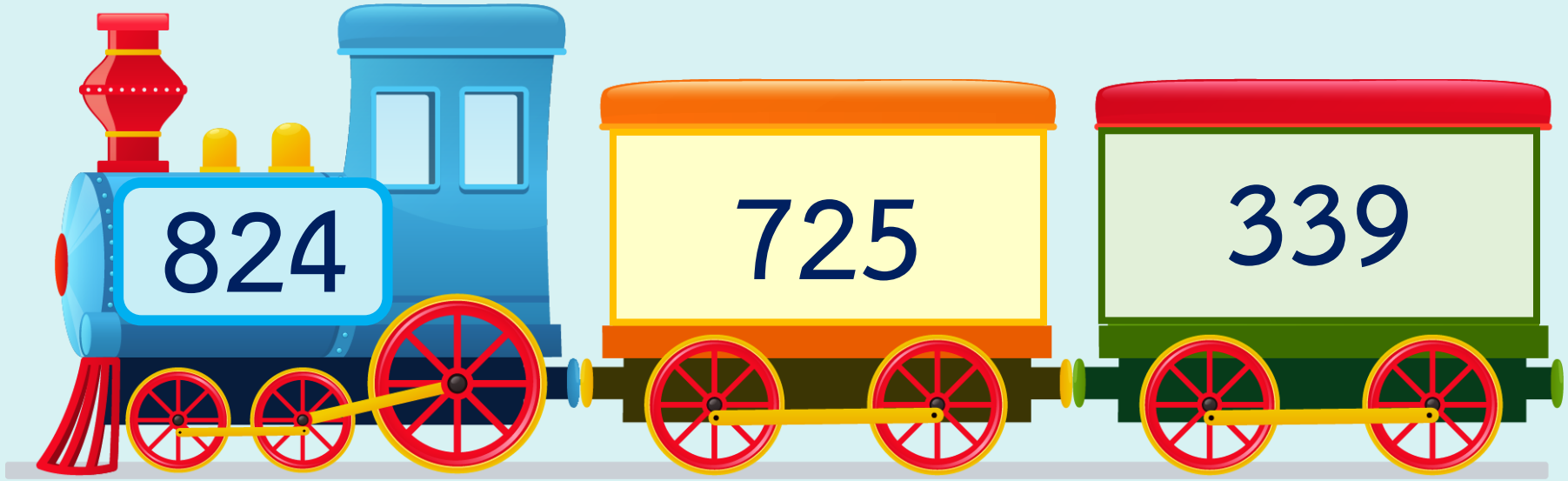

ขบวนที่ 5

725

339

824

เรียงลำดับจำนวนจากน้อยไปมาก

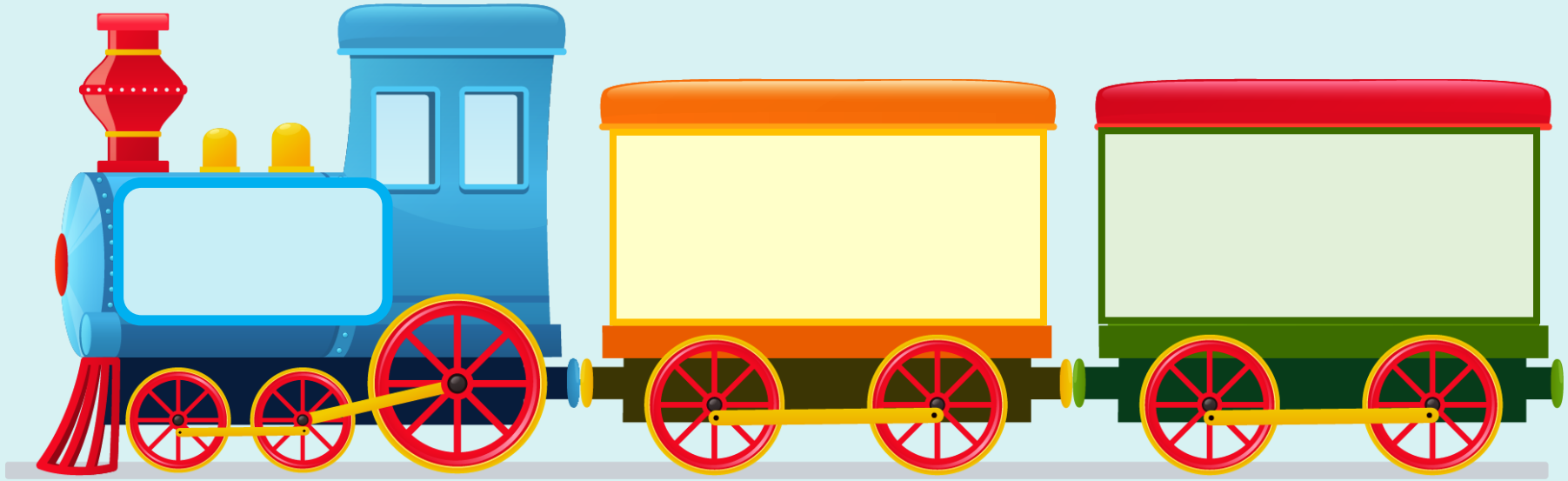

ขบวนที่ 5

725

339

824

เรียงลำดับจำนวนจากน้อยไปมาก

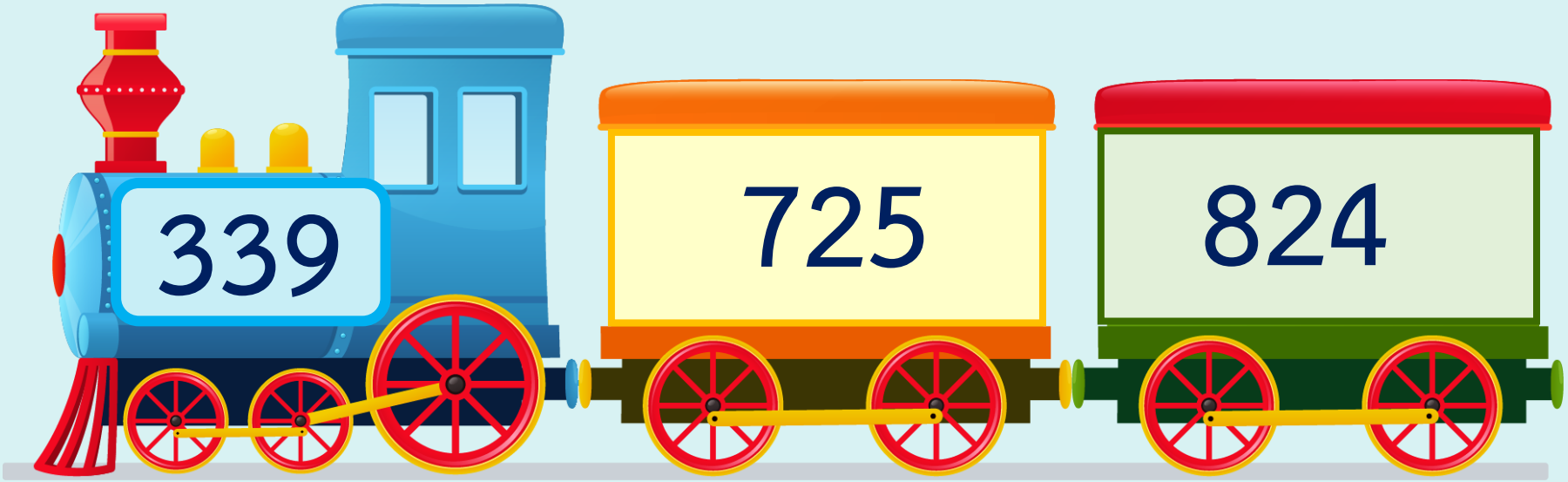

ขบวนที่ 5

725

339

824

เรียงลำดับจำนวนจากมากไปน้อย

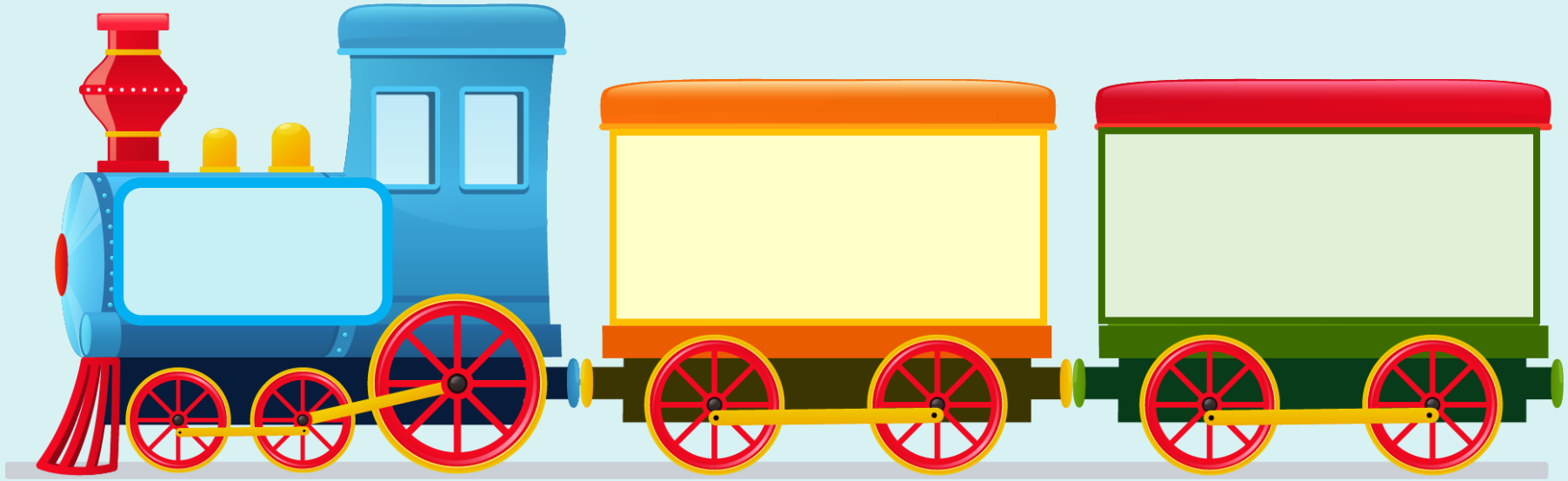

ขบวนที่ 6

532

434

486

เรียงลำดับจำนวนจากมากไปน้อย

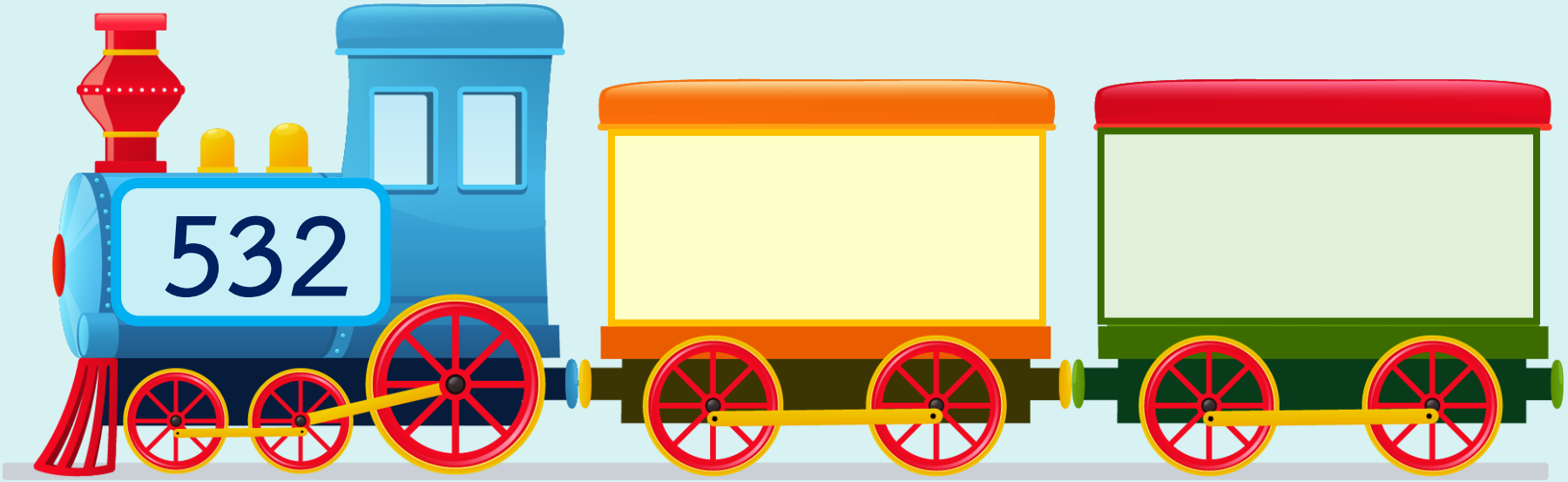

ขบวนที่ 6

532

434

486

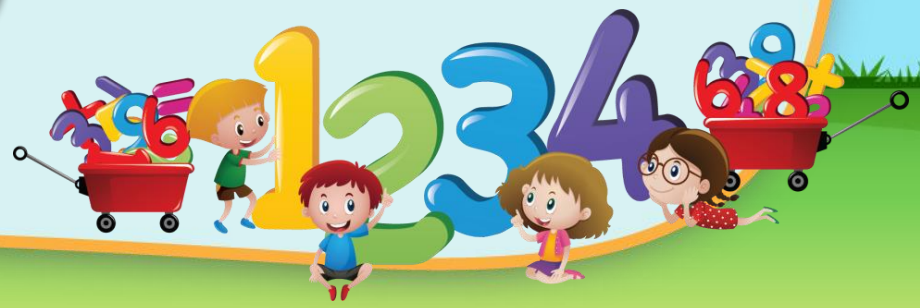

434 3 ในหลักสิบ มีค่าเป็น 30

486 8 ในหลักสิบ มีค่าเป็น 80

434 น้อยที่สุด

เรียงลำดับจำนวนจากมากไปน้อย

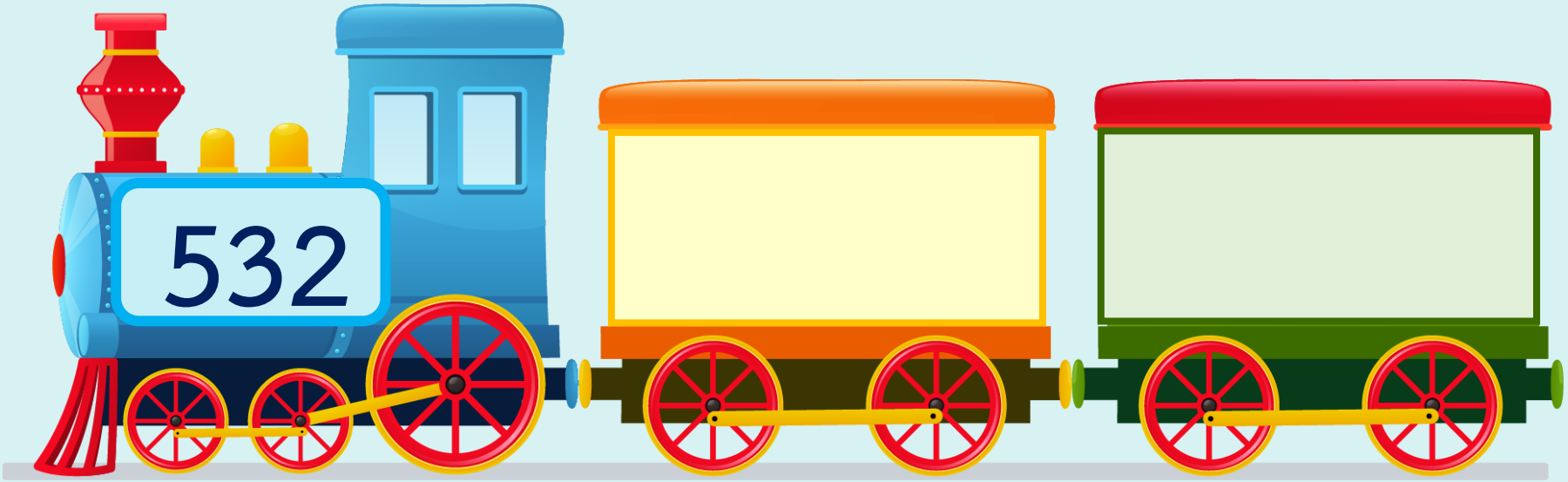

ขบวนที่ 6

532

434

486

เรียงลำดับจำนวนจากมากไปน้อย

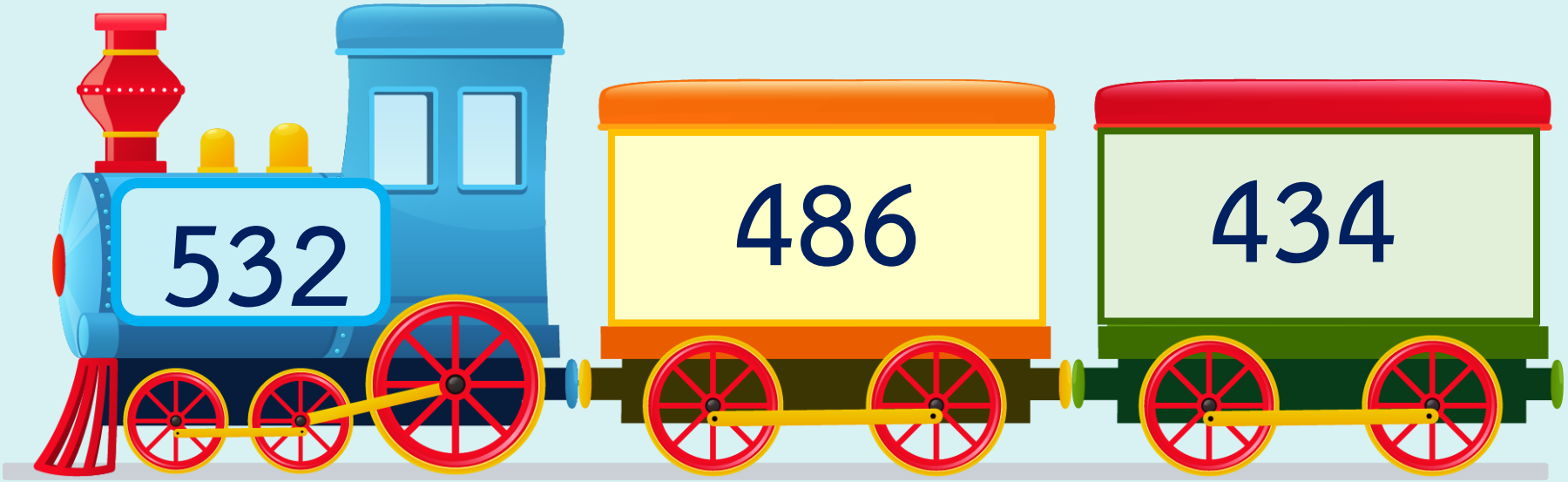

ขบวนที่ 6

532

434

486

เรียงลำดับจำนวนจากมากไปน้อย

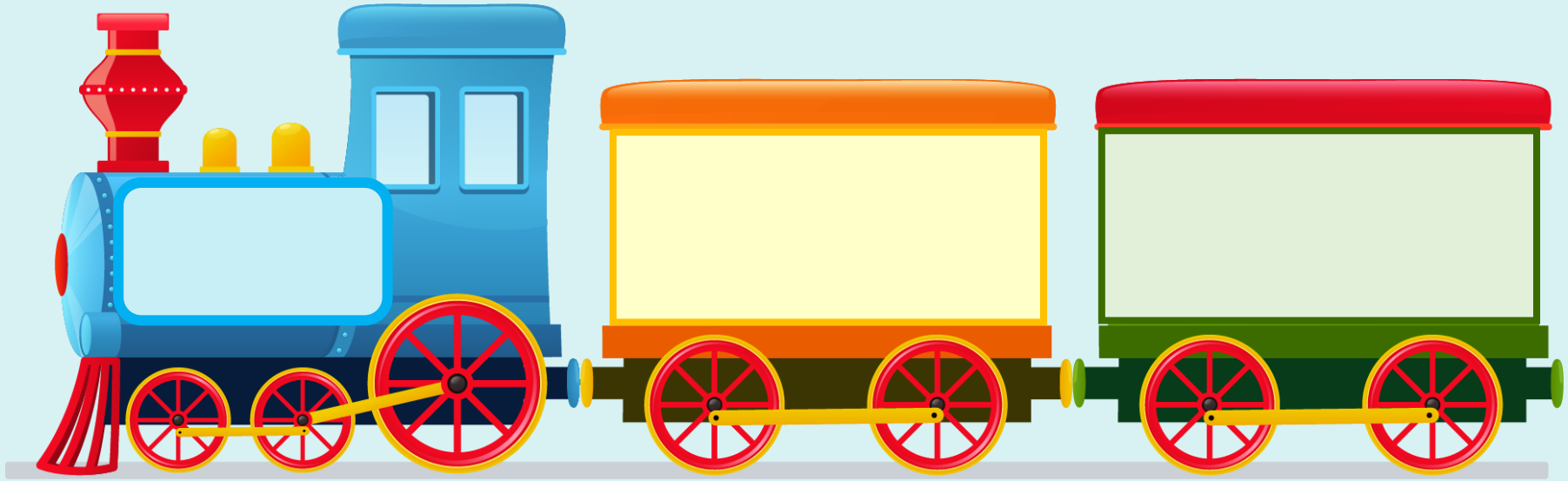

ขบวนที่ 7

253

451

250

เรียงลำดับจำนวนจากมากไปน้อย

ขบวนที่ 7

253

451

250

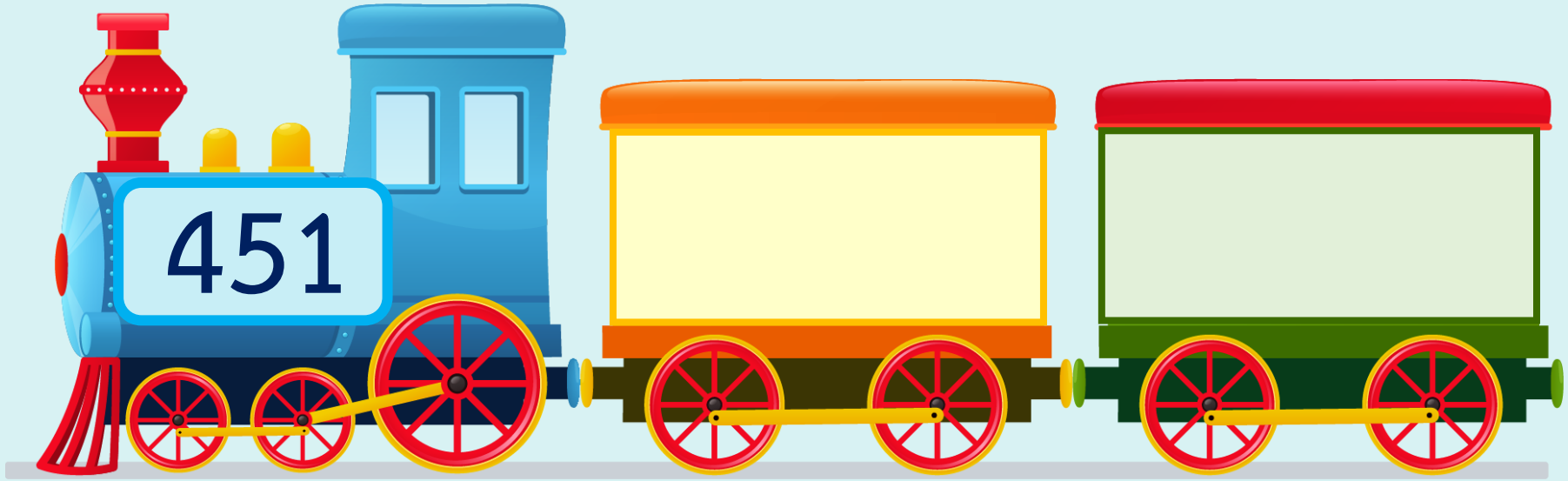

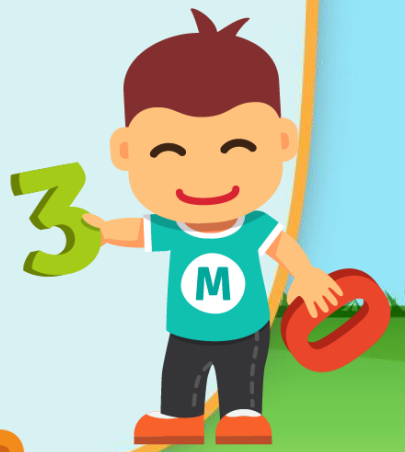

253 5 ในหลักสิบ มีค่าเป็น 50

250 5 ในหลักสิบ มีค่าเป็น 50

5 ในหลักสิบของ 253 และ 250 มีค่าเท่ากัน

253 3 ในหลักหน่วย มีค่าเป็น 3

250 0 ในหลักหน่วย มีค่าเป็น 0

250 น้อยที่สุด

เรียงลำดับจำนวนจากมากไปน้อย

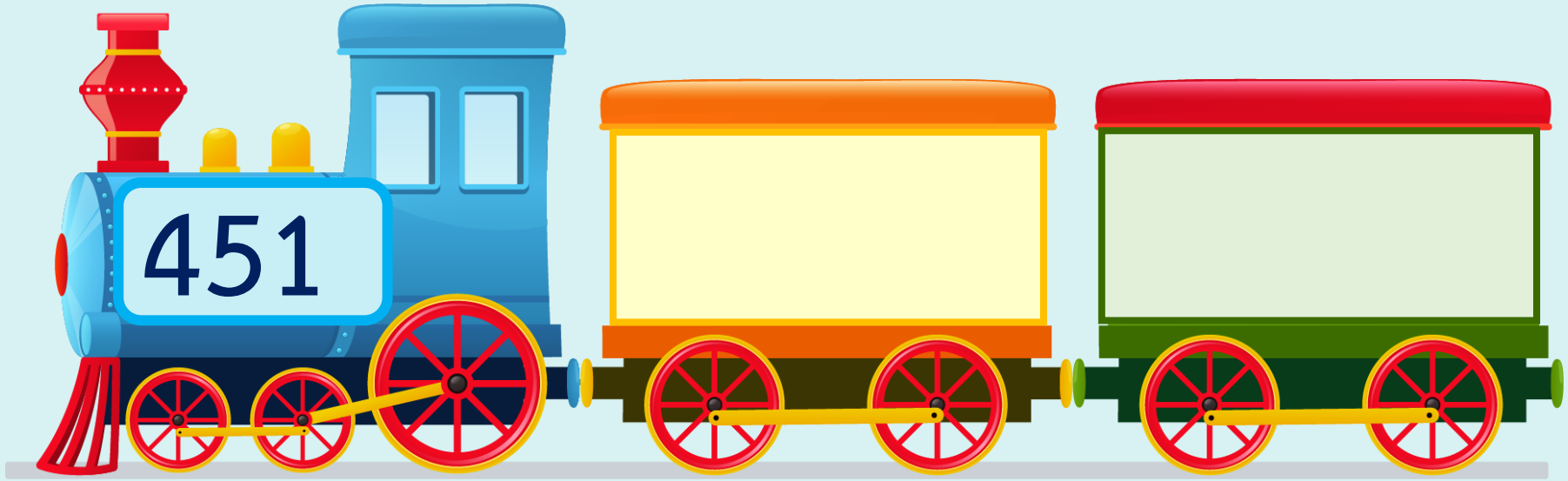

ขบวนที่ 7

253

451

250

เรียงลำดับจำนวนจากมากไปน้อย

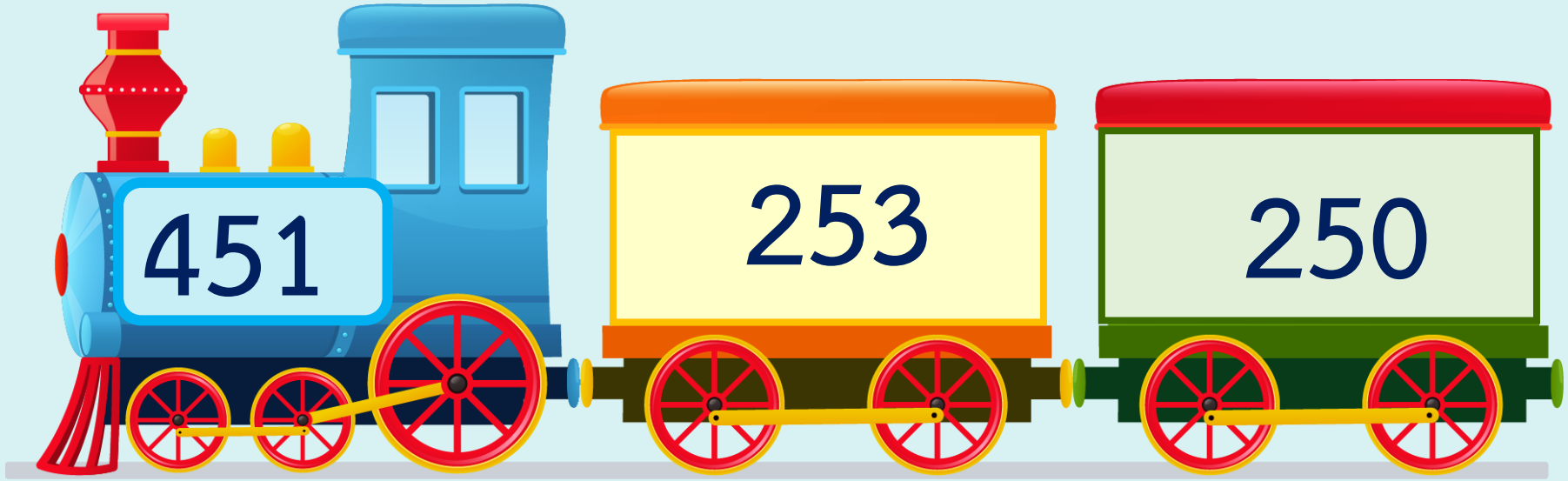

ขบวนที่ 7

253

451

250

เรียงลำดับจำนวนจากมากไปน้อย

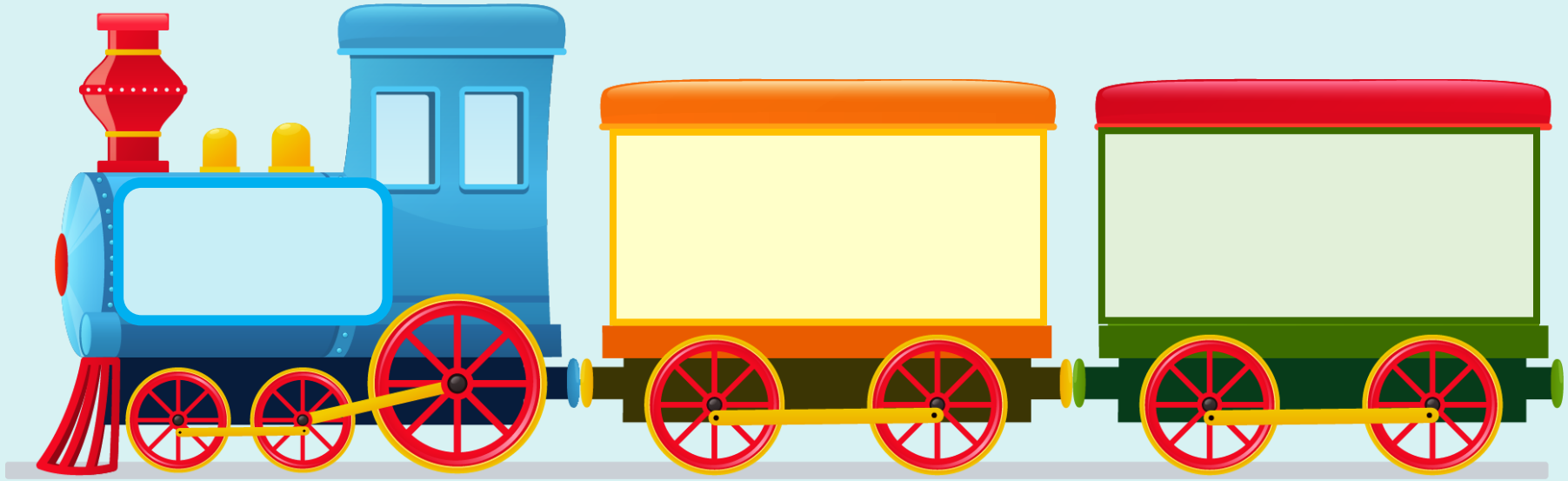

ขบวนที่ 8

116

316

216

เรียงลำดับจำนวนจากมากไปน้อย

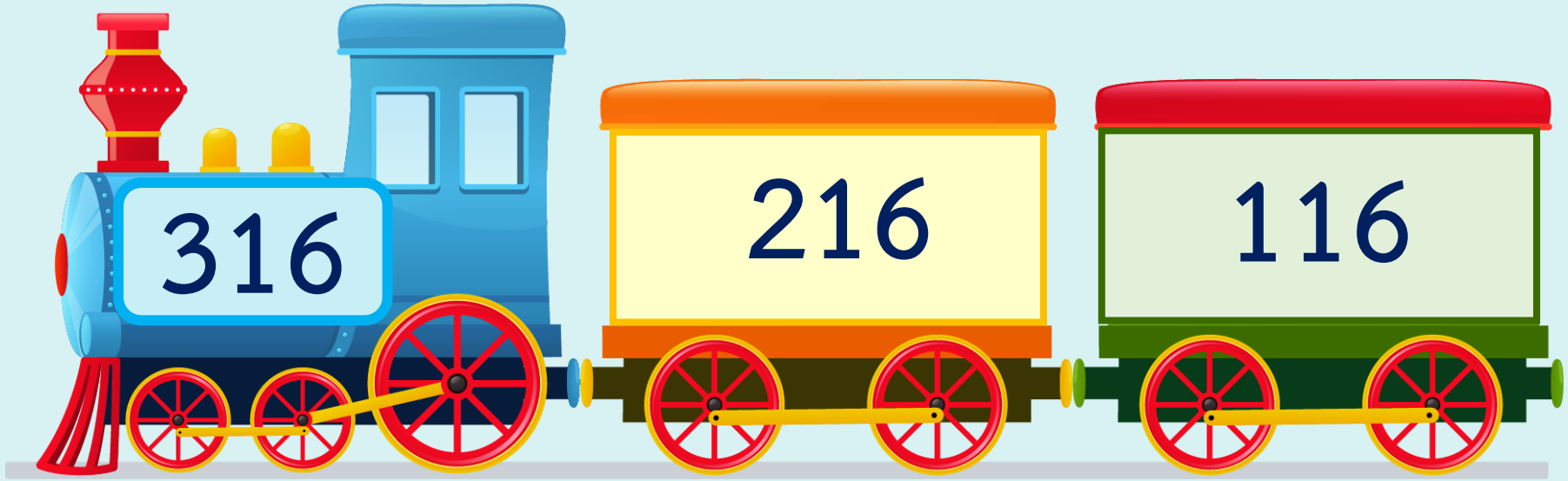

ขบวนที่ 8

116

316

216

เรียงลำดับจำนวนจากมากไปน้อย

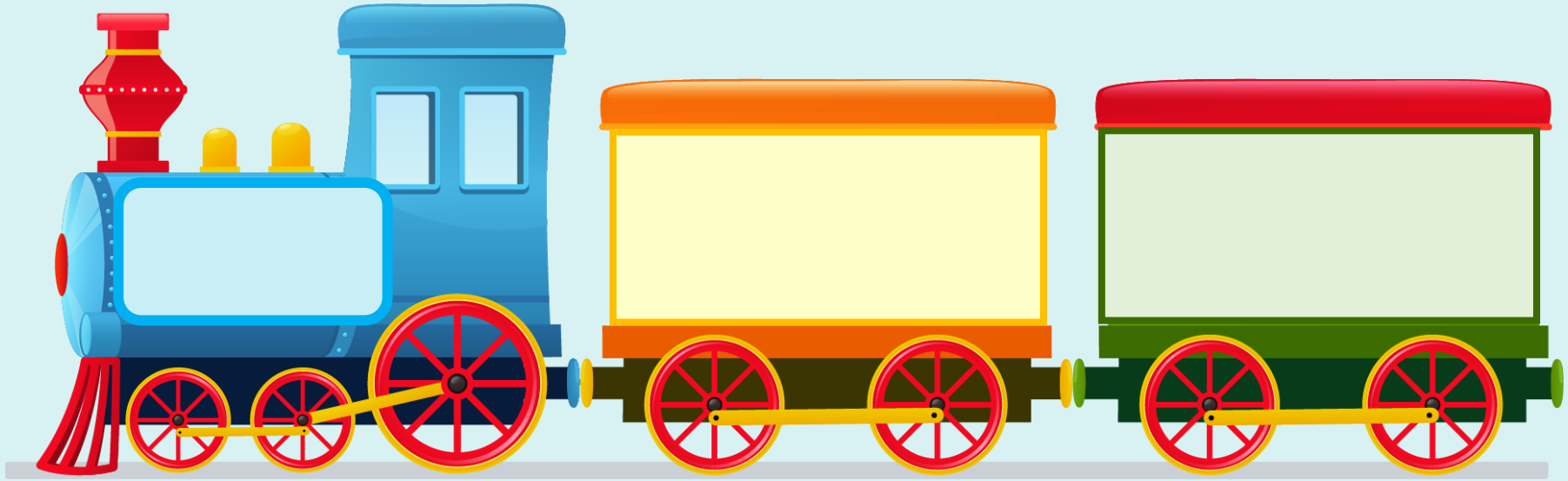

ขบวนที่ 9

395

593

359

เรียงลำดับจำนวนจากมากไปน้อย

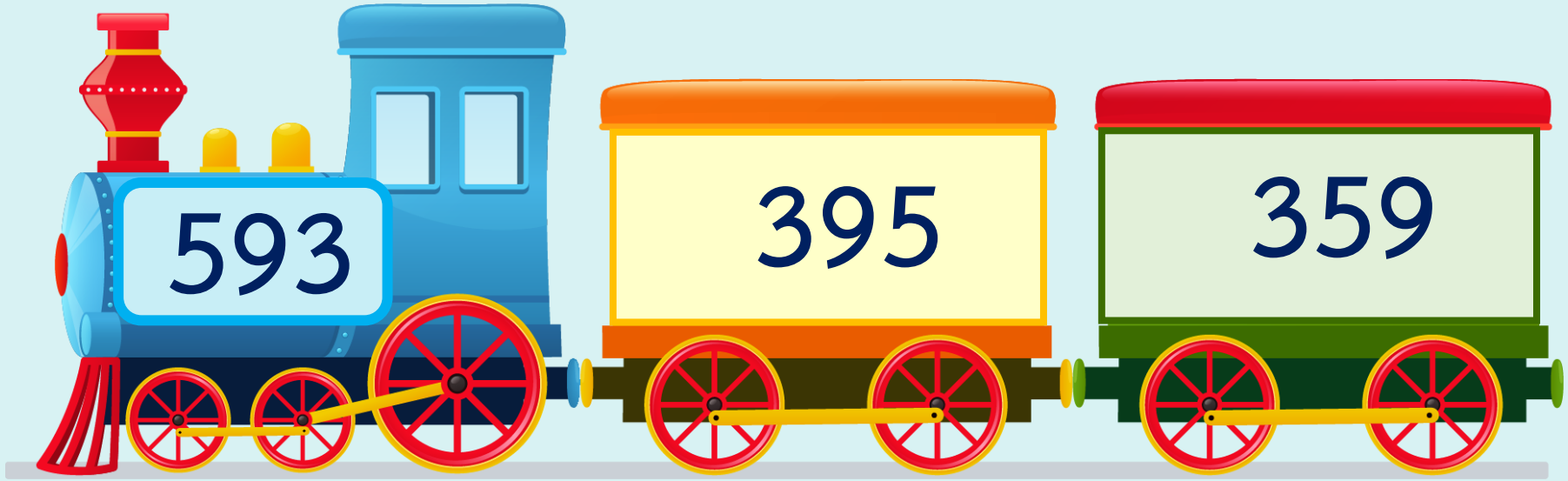

ขบวนที่ 9

395

593

359

เรียงลำดับจำนวนจากมากไปน้อย

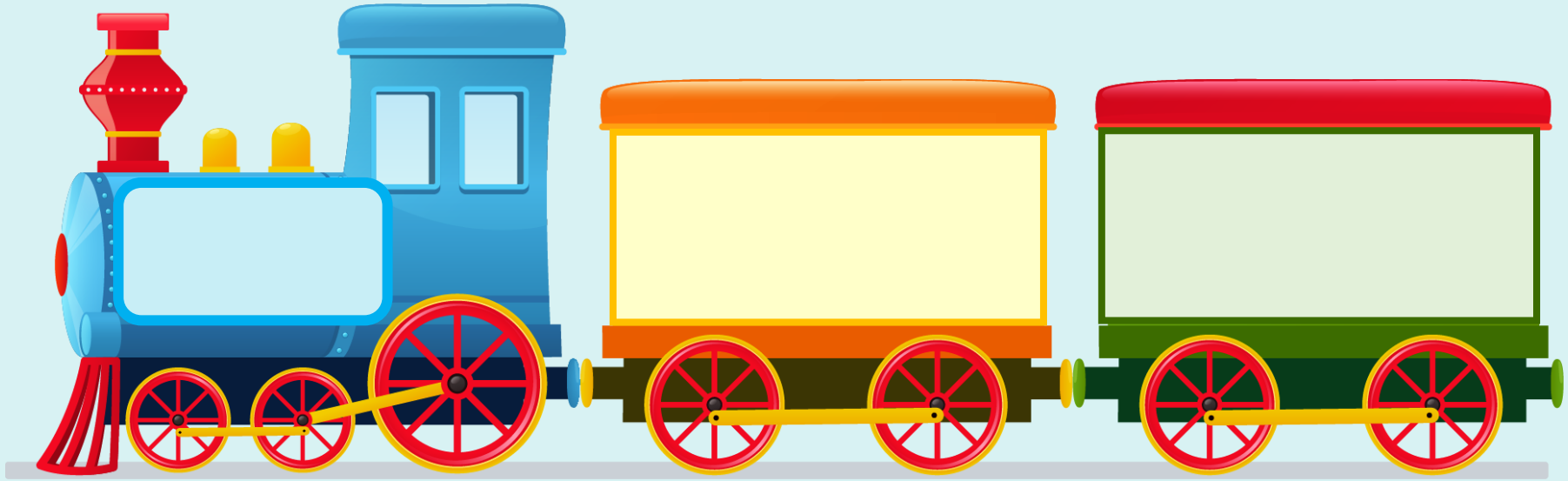

ขบวนที่ 10

654

645

546

เรียงลำดับจำนวนจากมากไปน้อย

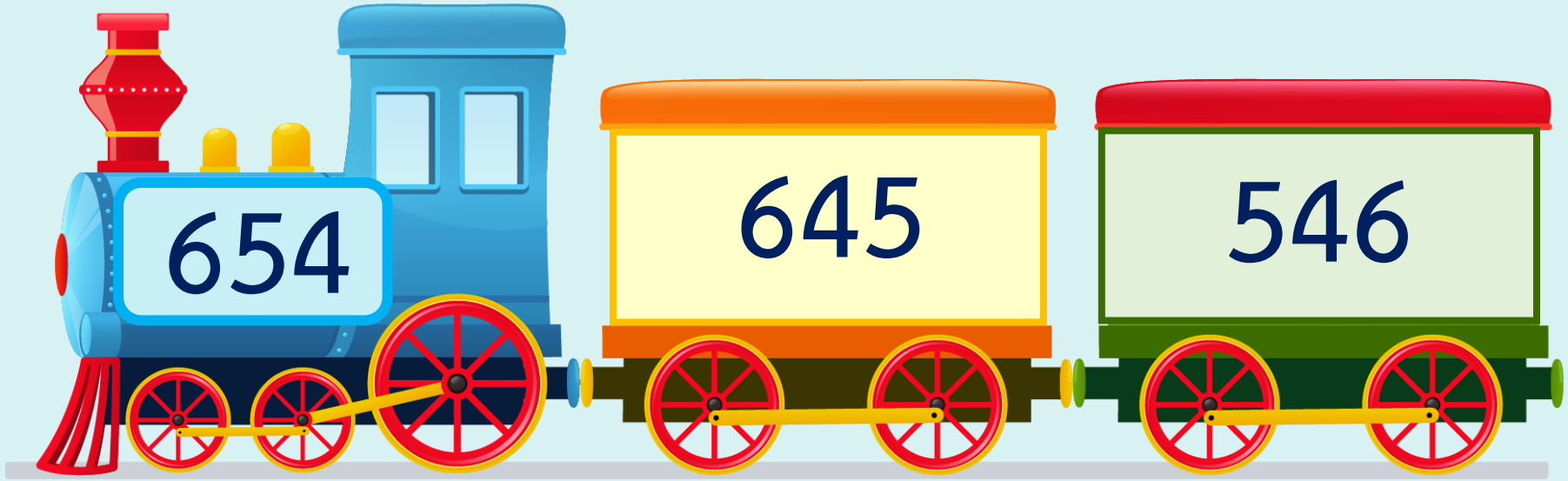

ขบวนที่ 10

654

645

546

เรียงลำดับจำนวนจากมากไปน้อย

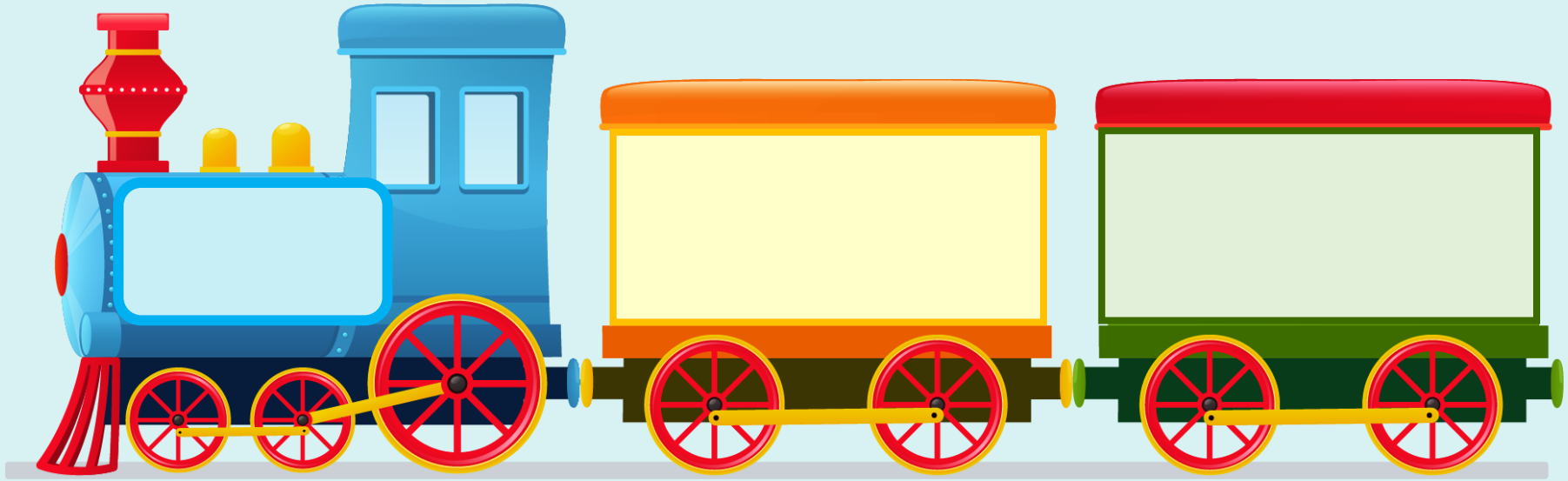

ขบวนที่ 11

332

445

566

เรียงลำดับจำนวนจากมากไปน้อย

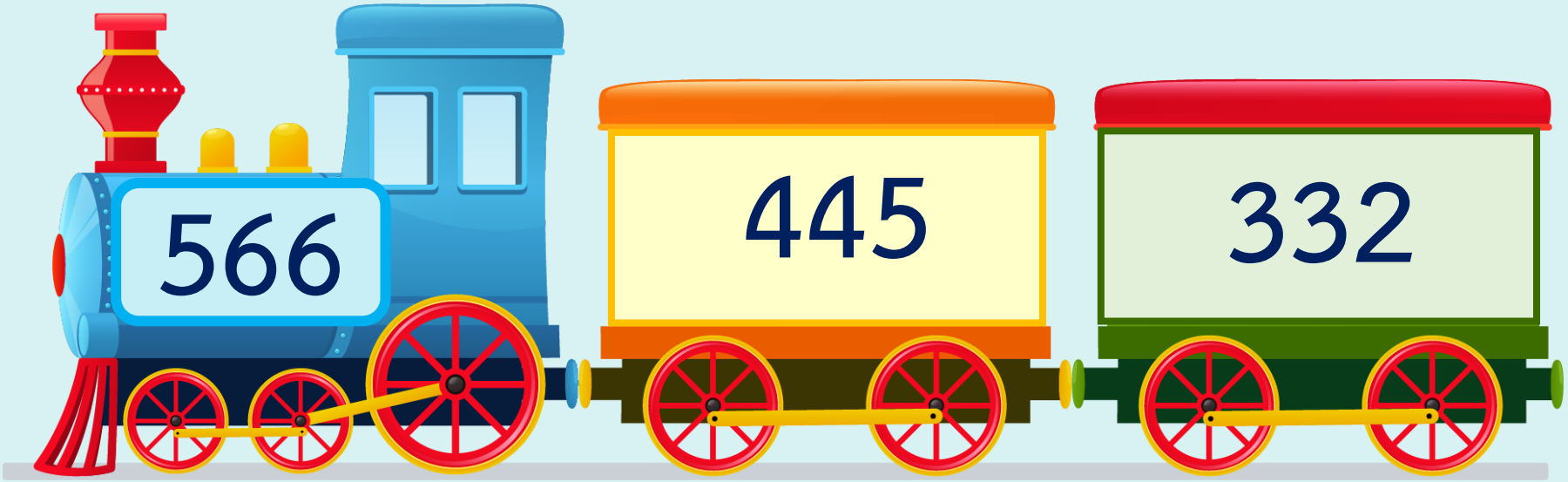

ขบวนที่ 11

332

445

566

เรียงลำดับจำนวนจากมากไปน้อย

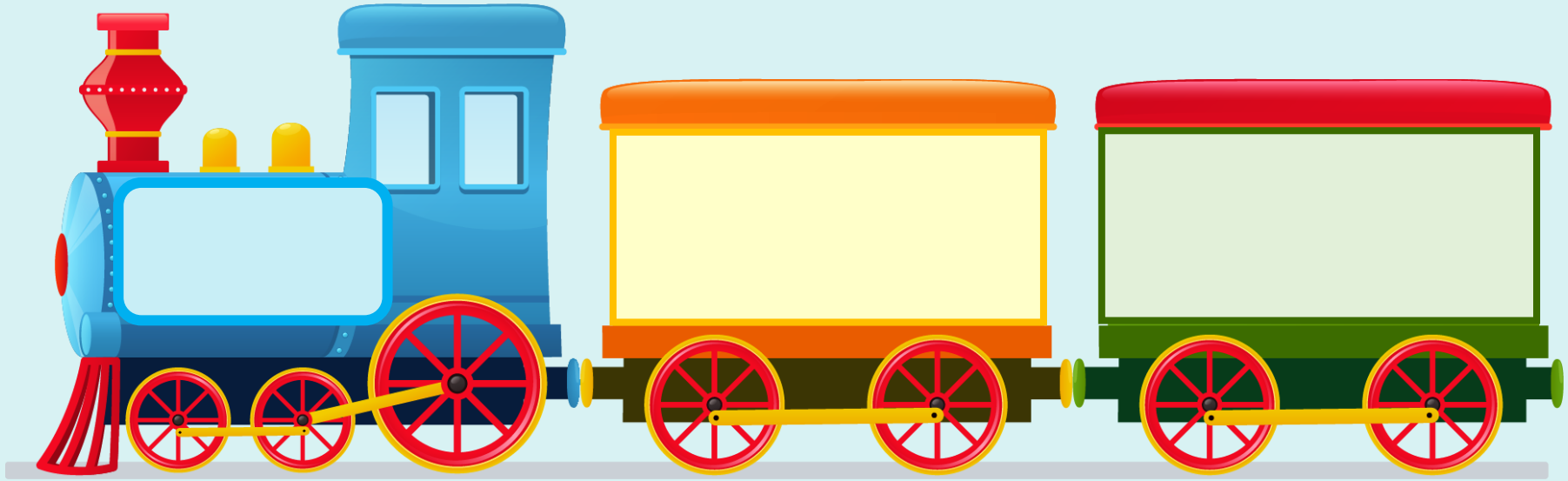

ขบวนที่ 12

908

890

980

เรียงลำดับจำนวนจากมากไปน้อย

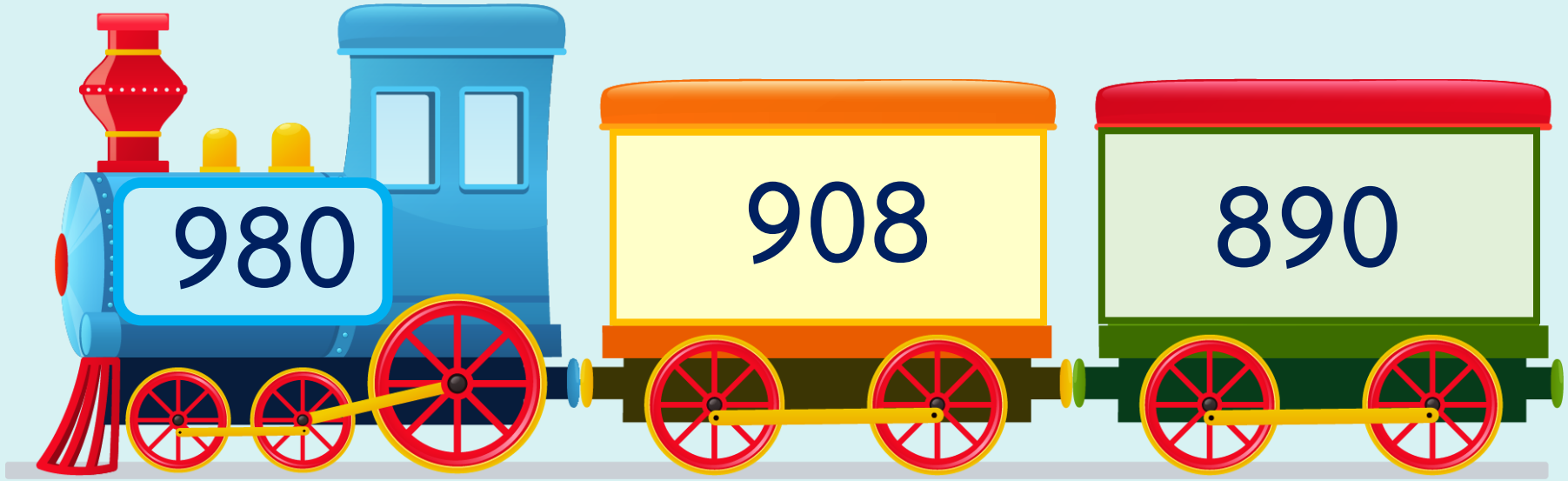

ขบวนที่ 12

908

890

980

เรียงลำดับจำนวนจากมากไปน้อย

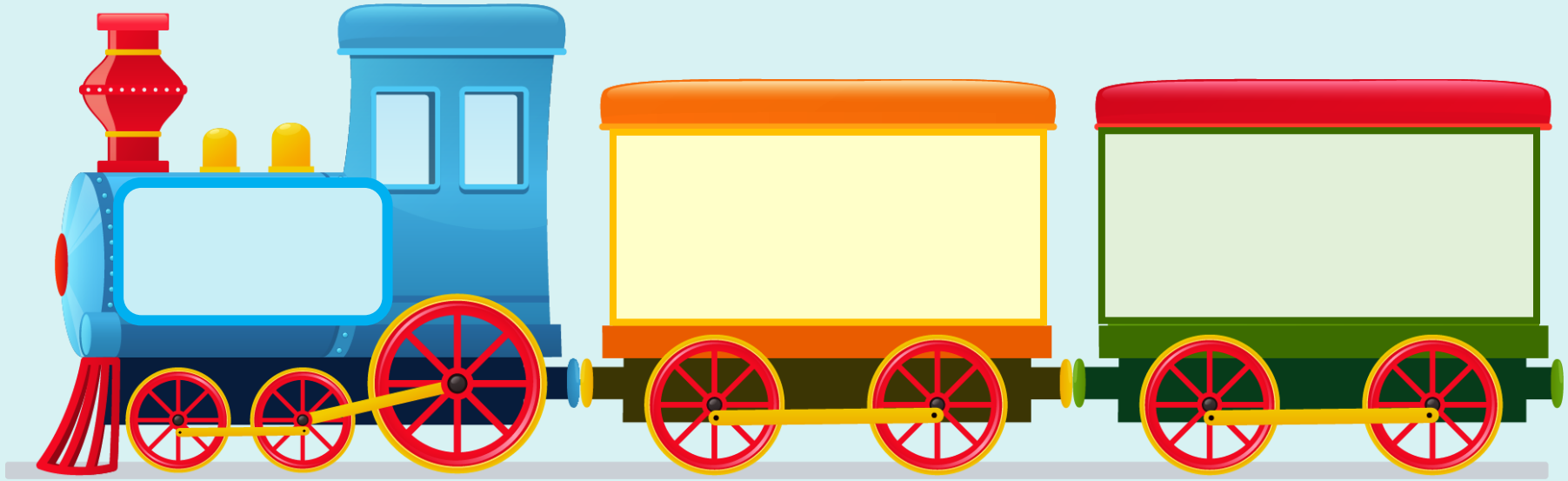

ขบวนที่ 13

798

897

987

เรียงลำดับจำนวนจากมากไปน้อย

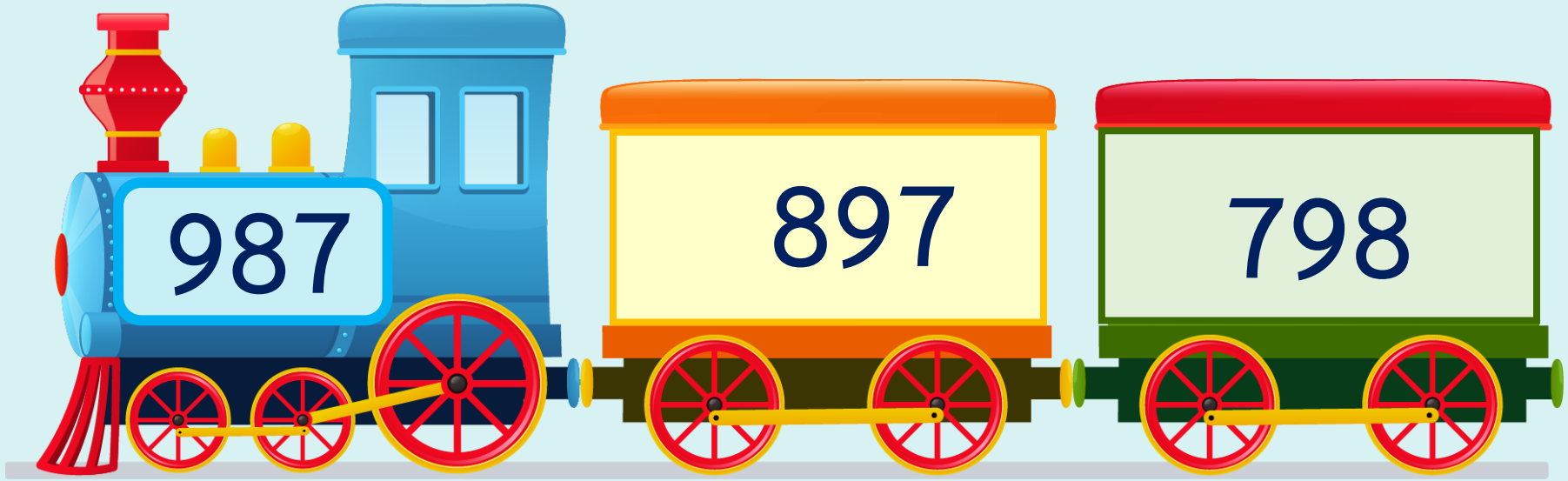

ขบวนที่ 13

798

897

987

MATH

แบบฝึกหัด 1.15

สามารถดาวน์โหลดได้ที่ www.dltv.ac.th

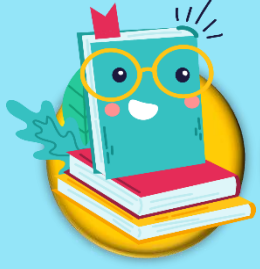

กิจกรรมของปลายทางในวันนี้

คำชี้แจงกิจกรรมนักเรียน

1. อ่านคำสั่งของแบบฝึกหัด 1.15
2. ทำแบบฝึกหัด 1.15
3. ตรวจสอบคำตอบ

คำชี้แจงกิจกรรมครู

1. แจกแบบฝึกหัด 1.15
2. อธิบายคำสั่งของแบบฝึกหัด 1.15
3. ตรวจสอบความเข้าใจของผู้เรียน

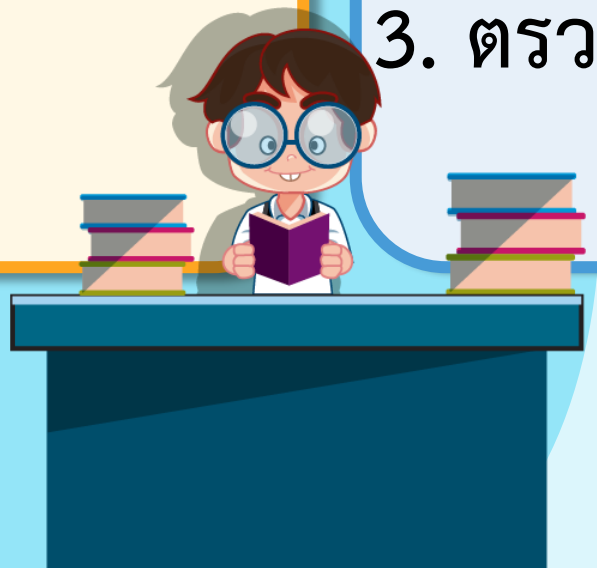

1. เรียงลำดับจำนวนจากน้อยไปมาก

1) 637 741 391

---

2) 635 458 495

---

3) 152 138 144

---

4) 349 368 352

---

2. เรียงลำดับจำนวนจากมากไปน้อย

1) 643 698 597

---

2) 367 159 236

---

3) 822 745 875

---

4) 911 976 982

---

3. เขียนตัวเลขแสดงจำนวนให้เป็นการเรียงลำดับจำนวนจากน้อยไปมาก

1) 263 490 ---------- ----------

2) 781 ---------- ---------- 786

3) ---------- ---------- 450 569

4) 537 ---------- ---------- 600

5) ---------- ---------- 352 ---------- ----------

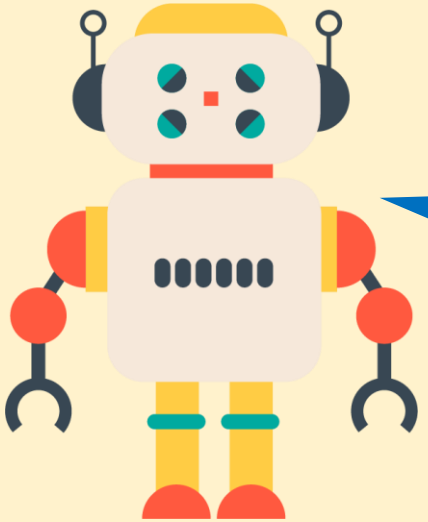

โจทย์ชุดนี้มีคำตอบ

หลากหลาย

4. เขียนตัวเลขแสดงจำนวนให้เป็นการเรียงลำดับจำนวนจากมากไปน้อย

1) 725 438 ---------- ----------

2) ---------- ---------- 259 205

3) 907 ---------- ---------- 840

4) 876 856 ---------- ----------

5) ---------- ---------- 251 ---------- ----------

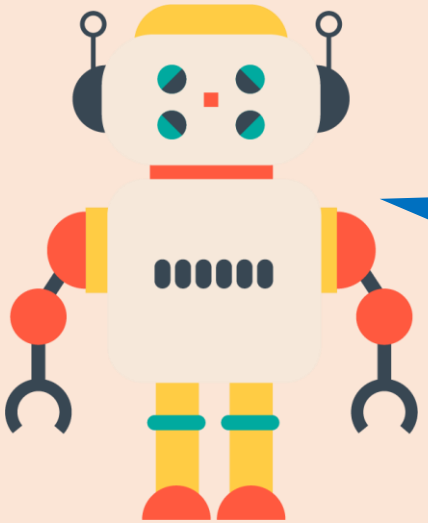

โจทย์ชุดนี้มีคำตอบ

หลากหลาย

สรุป

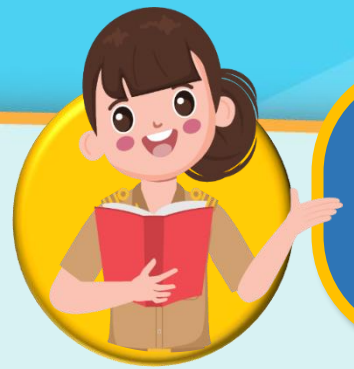

สรุป

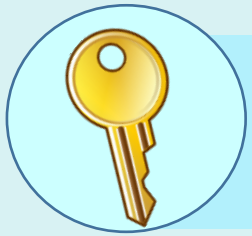

การเรียงลำดับจำนวนสามหลัก 3 จำนวน

หาจำนวนที่มากที่สุดและจำนวนที่น้อยที่สุด

เรียงลำดับจำนวนจากมากไปน้อยหรือจากน้อยไปมาก