รายวิชาคณิตศาสตร์

รหัสวิชา ค12101

ชั้นประถมศึกษาปีที่ 2

การนับเพื่อบอกจำนวนนับไม่เกิน 100 (โดยการนับทีละ 2)

ครูผู้สอน ครูพีระพงษ์ เย็นทรวง

ครูเสาวลักษณ์ พันธ์มอญ

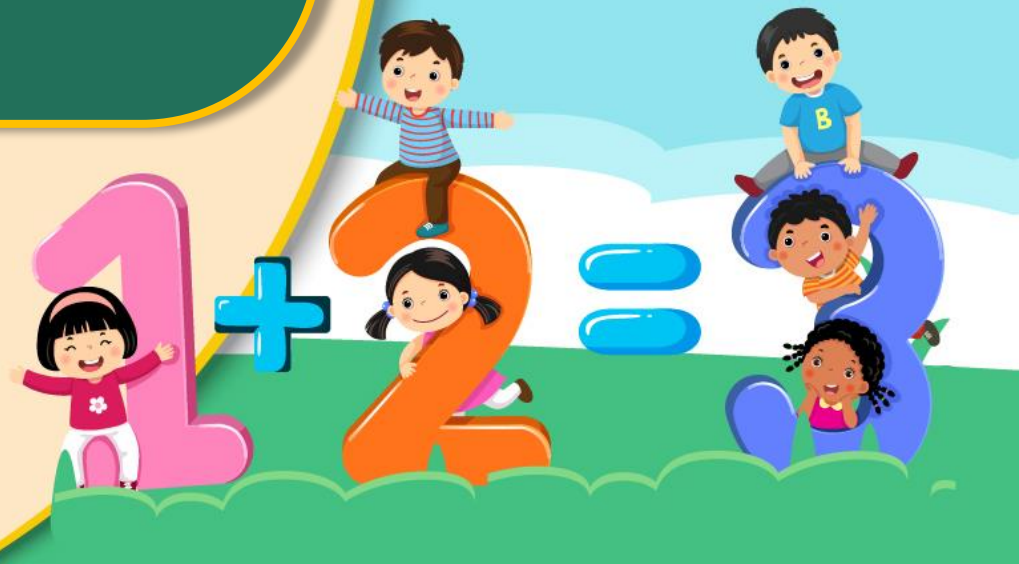

การนับเพื่อบอกจำนวนนับไม่เกิน 100

(โดยการนับทีละ 2)

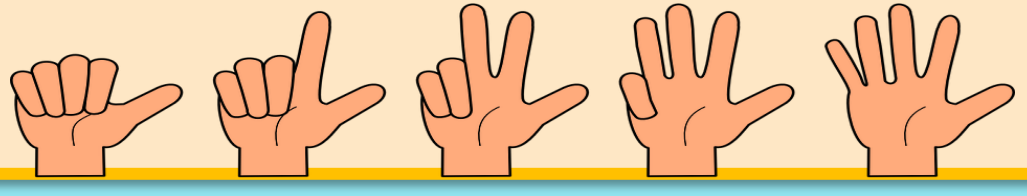

จุดประสงค์การเรียนรู้

1. นักเรียนสามารถนับและบอกจำนวนไม่เกิน 100 โดยการนับทีละ 2
2. นักเรียนสามารถสื่อสารและสื่อความหมายทางคณิตศาสตร์

กิจกรรม

นับและบอก

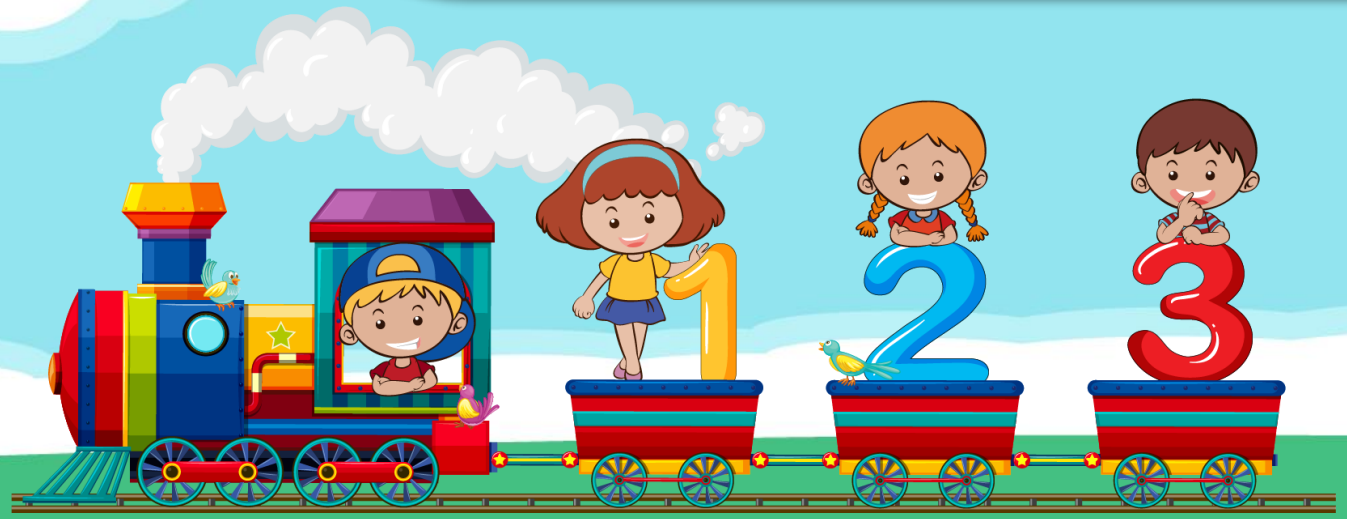

ขั้นตอนการทำกิจกรรม

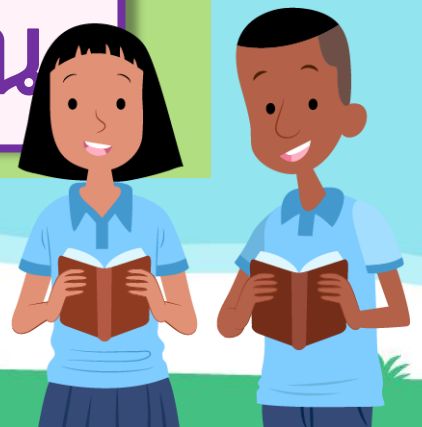

ให้นักเรียนแต่ละกลุ่ม

1. รับถุงที่บรรจุเบี้ย
2. ทำการนับเบี้ย
3. จดจำนวนลงกระดาน

เราสามารถบอกปริมาณของสิ่งต่าง ๆ

โดยการนับ

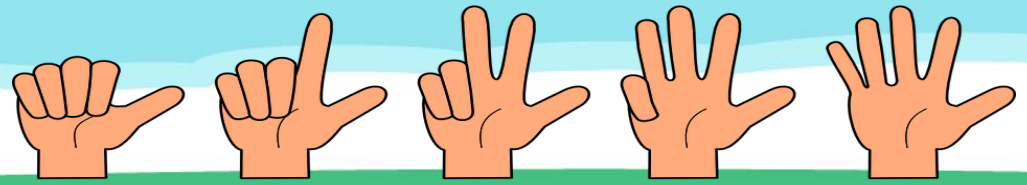

นับทีละ 1

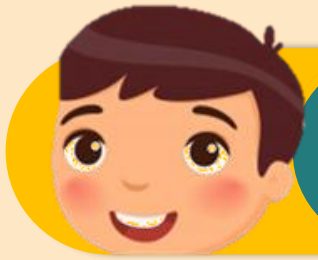

นับทีละ 10

ทบทวนการนับทีละ 1

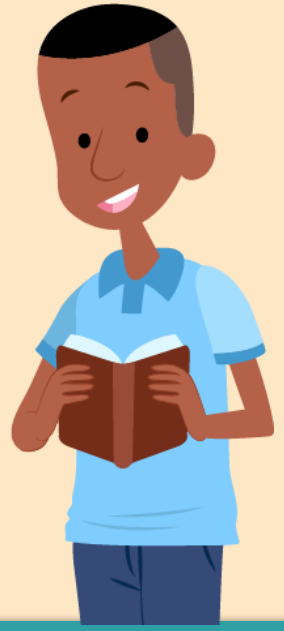

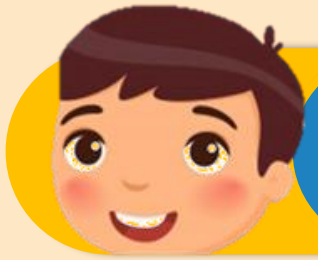

1 2 3 4 5

6 7 8 9 10

11 12 13 14 15

16 17 18 19 20

ทบทวนการนับทีละ 10

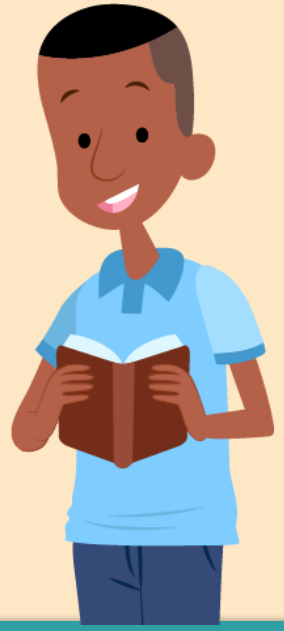

10 20 30 40 50

60 70 80 90 100

เรามีวิธีการนับแบบอื่นอีกหรือไม่ นอกจากการนับทีละ 1 และนับทีละ 10

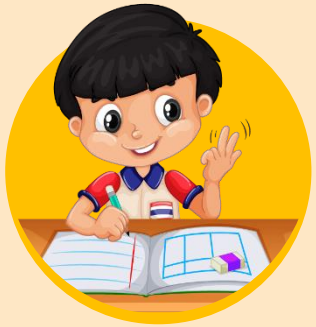

เราสามารถบอกปริมาณของสิ่งต่าง ๆ

โดยการนับ

- นับทีละ 1
- นับทีละ 10
- นับแบบอื่น ๆ

สังเกตวิธีการนับของครู

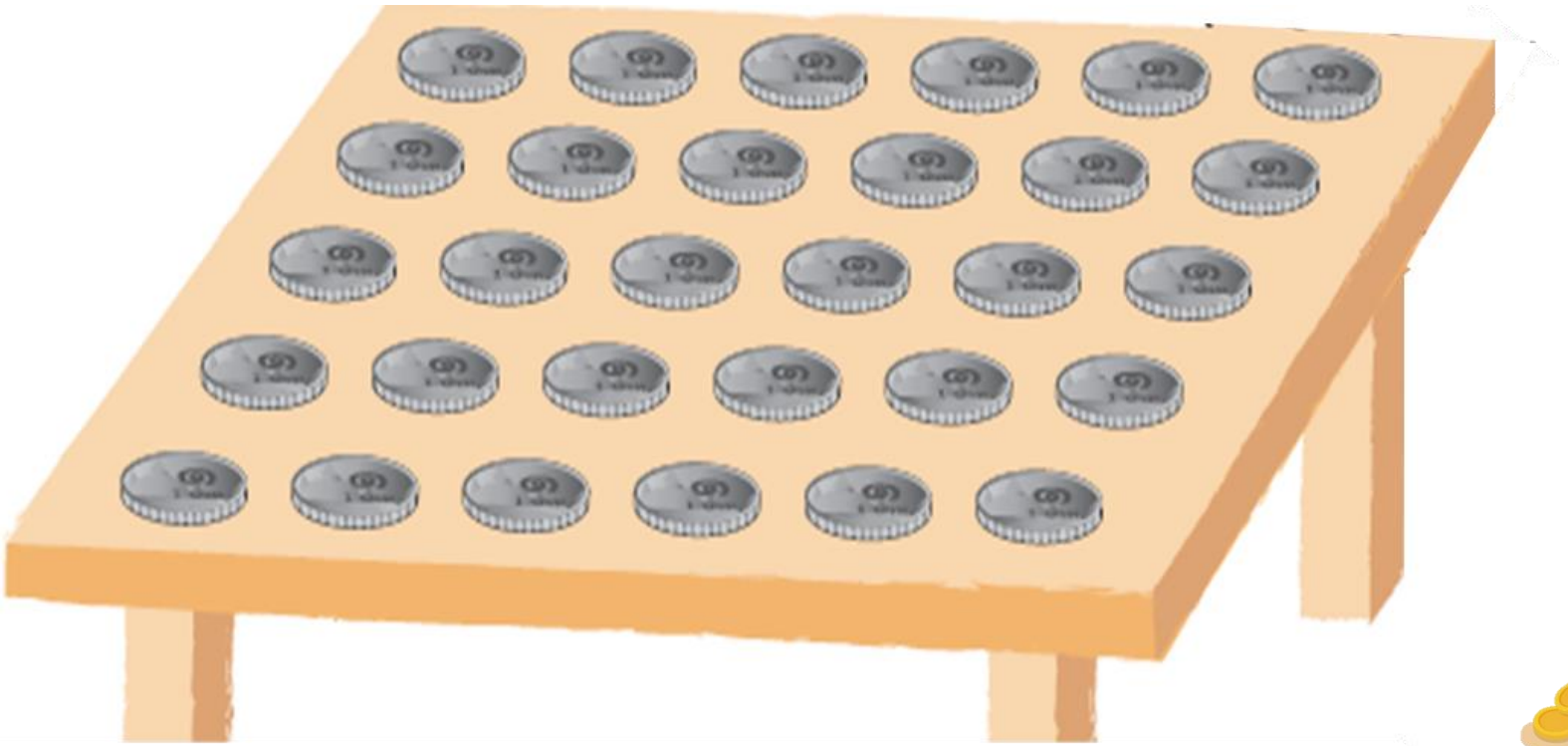

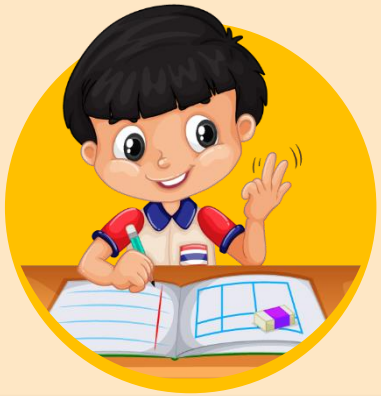

วิธีการนับทีละ 2

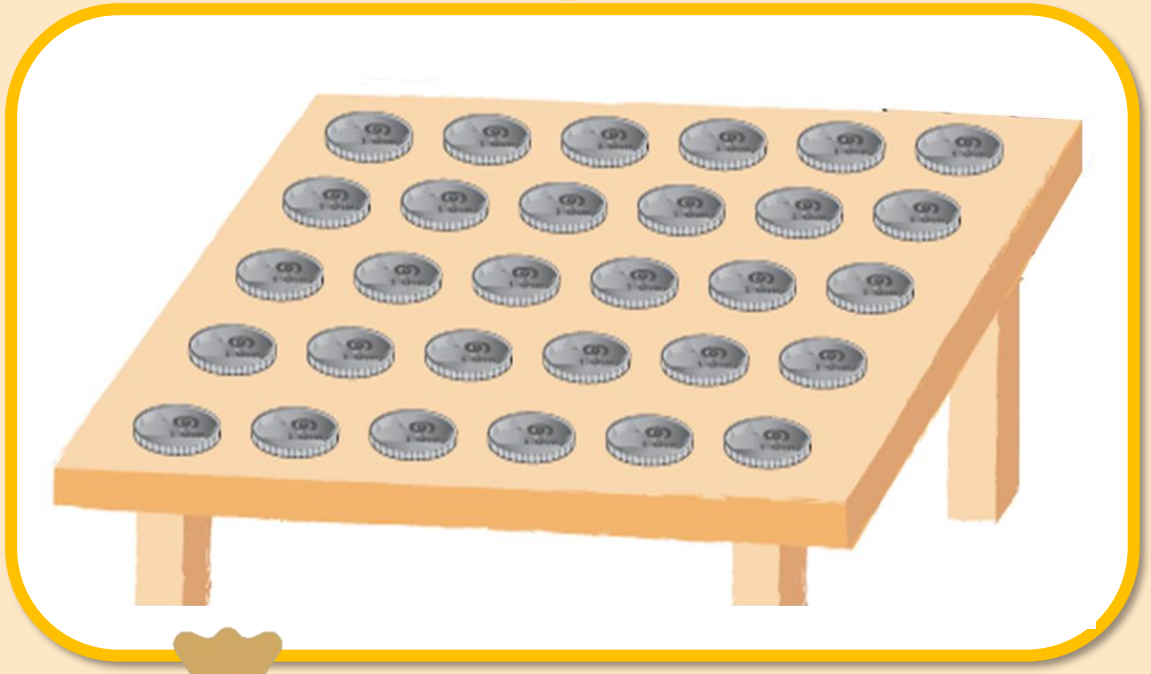

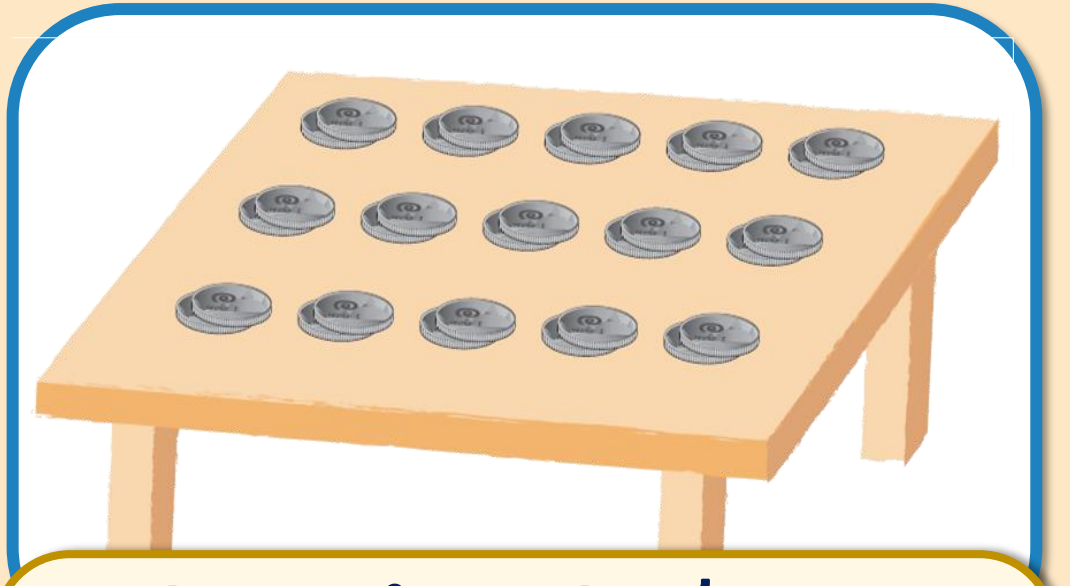

จัดวางซ้อนกันเป็นกอง

กองละ 2 อัน

ภาพ	จำนวน
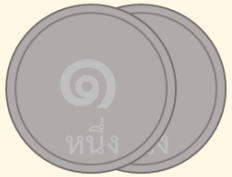	2
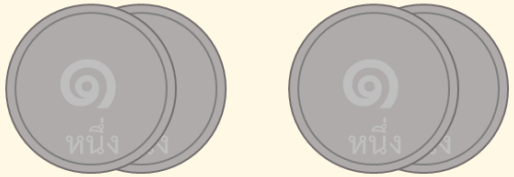	4
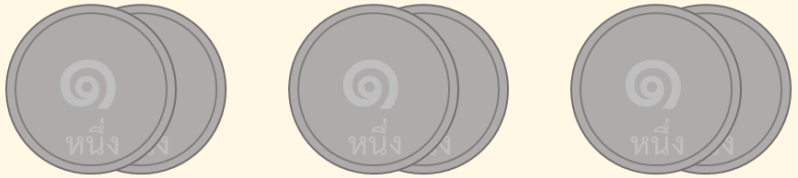	6
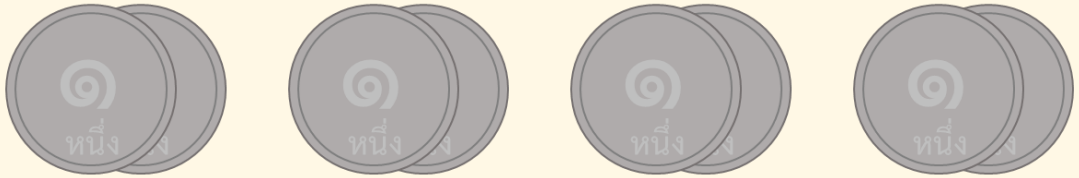	8
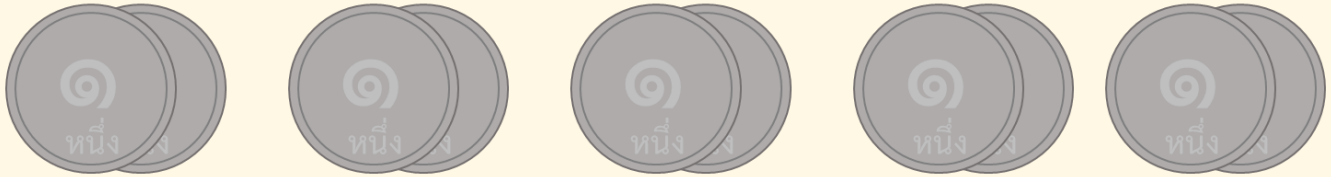	10

ภาพ	จำนวน
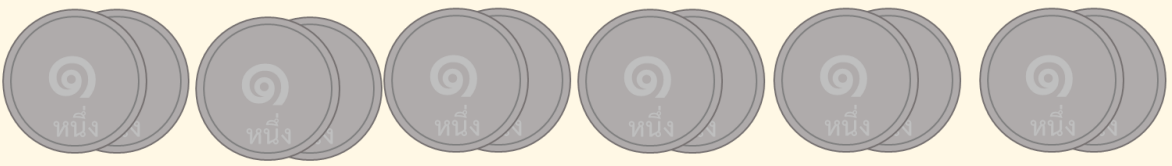	12
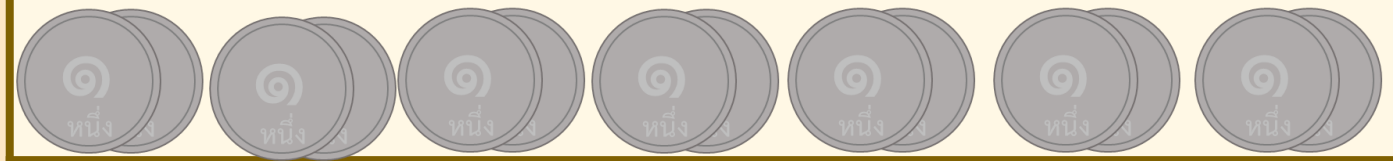	14
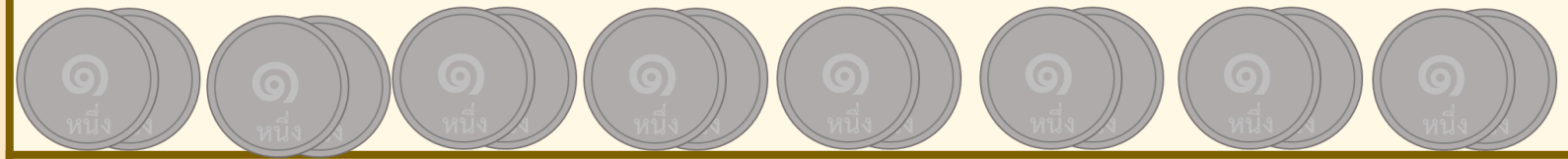	16
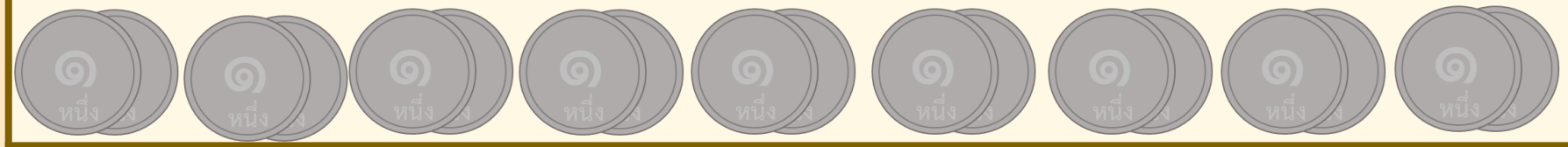	18
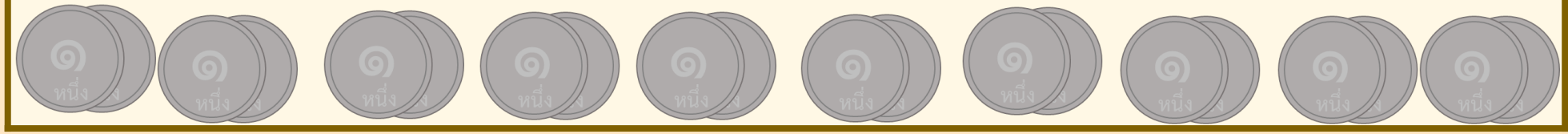	20

ภาพ	จำนวน
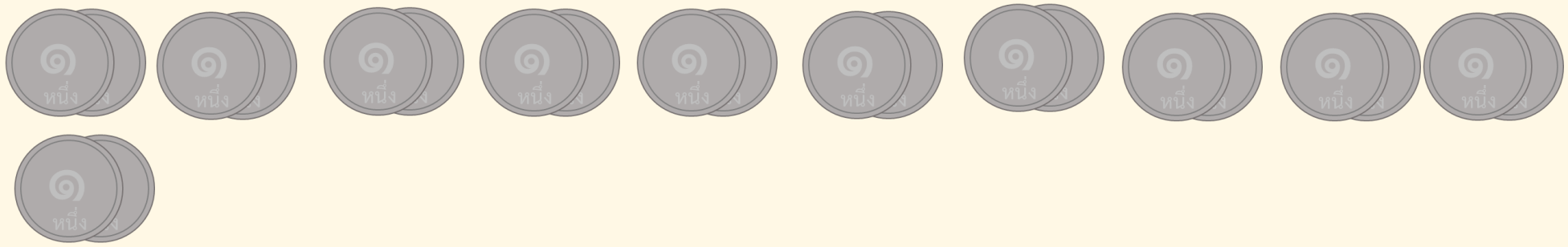	22
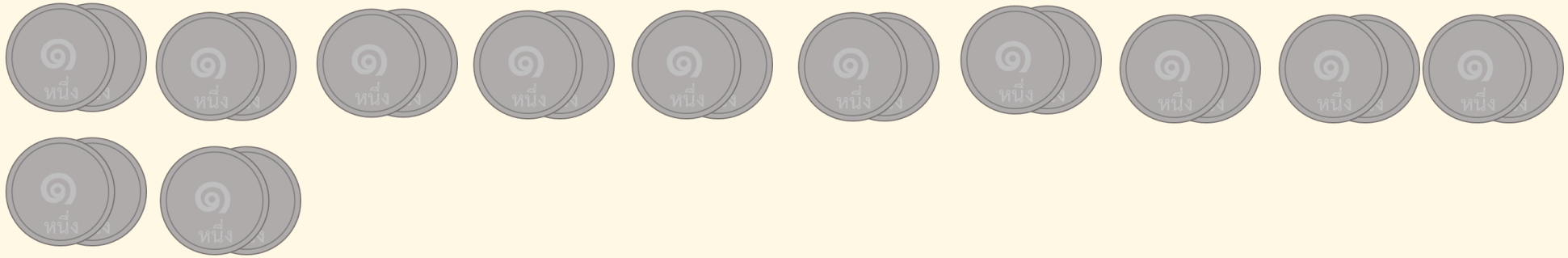	24
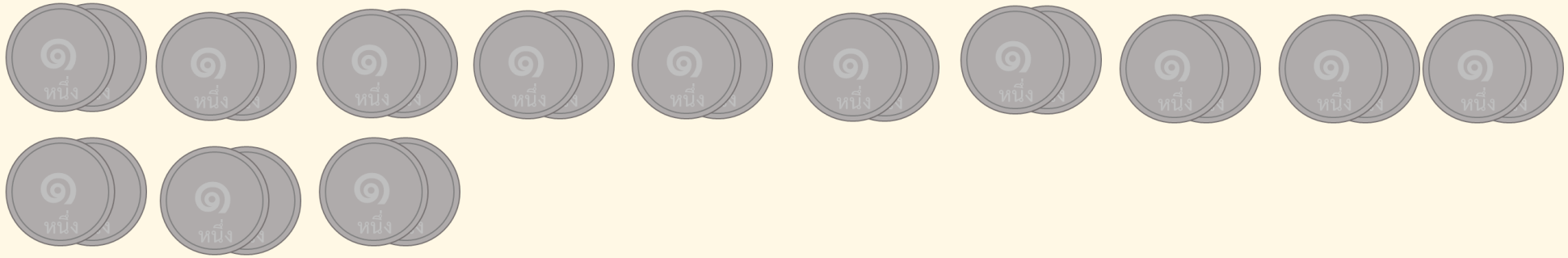	26

ภาพ	จำนวน
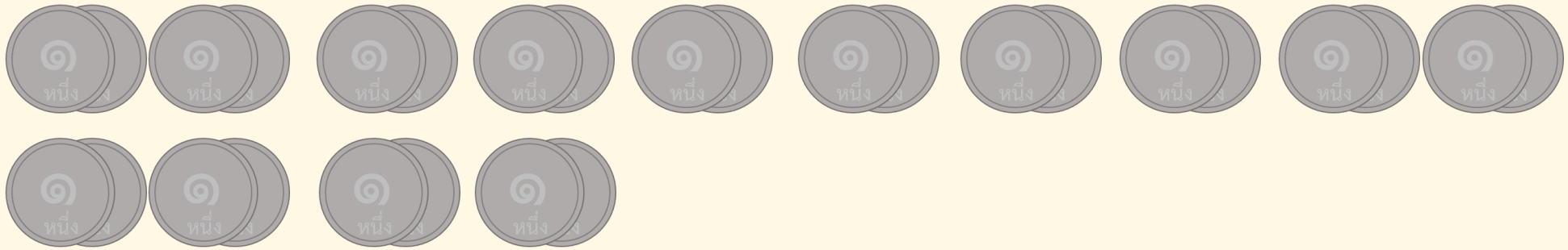	28
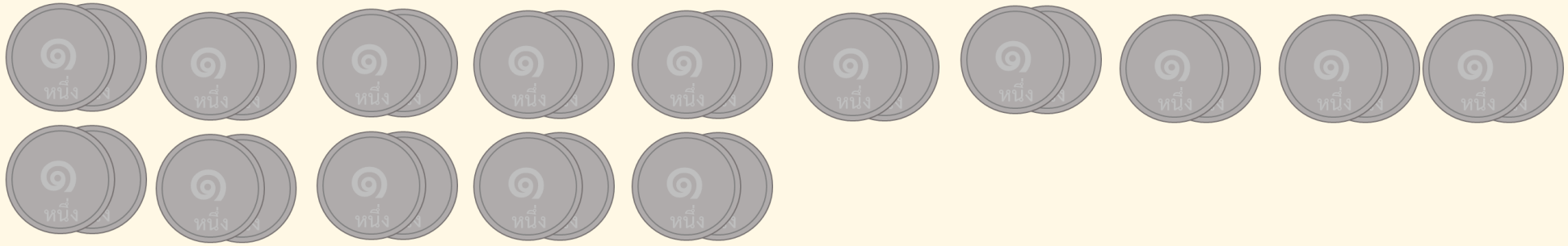	30

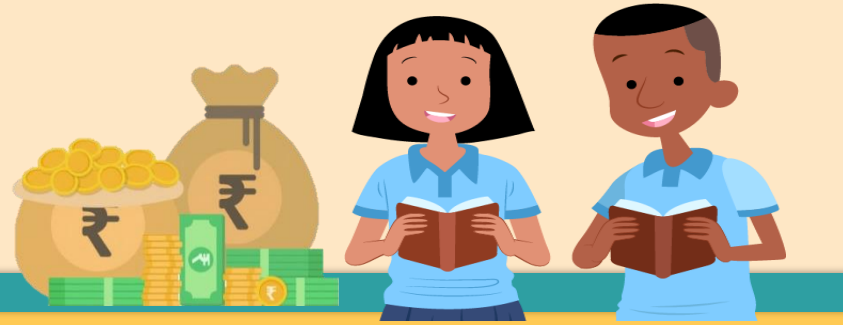

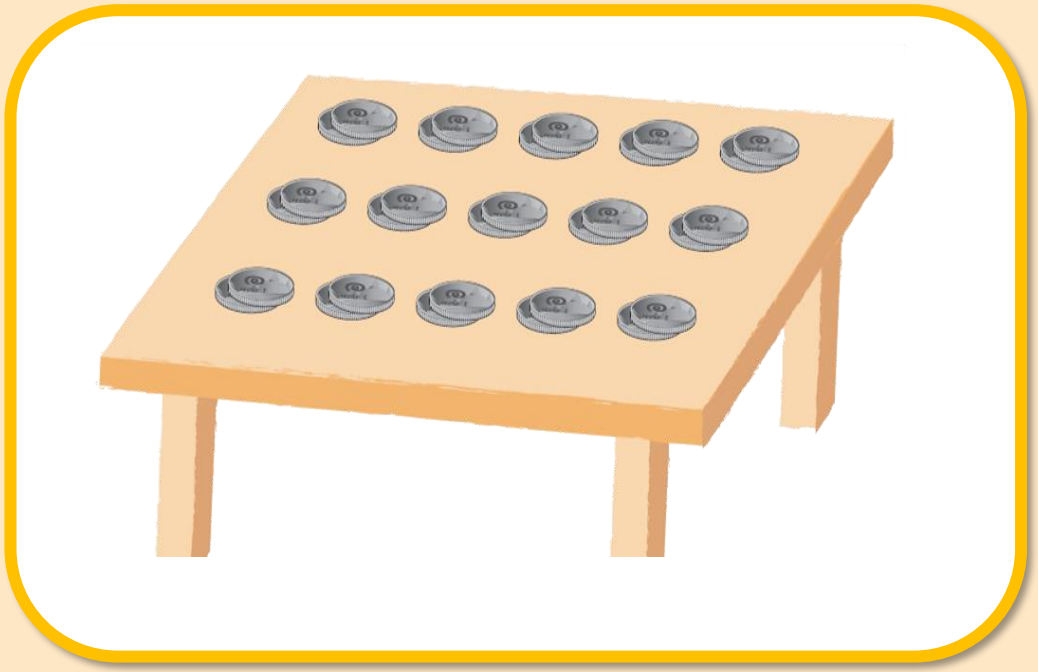

จากการนับเบี้ย

ทีละ 2 พบว่า

มีเบี้ยทั้งหมด 30 อัน

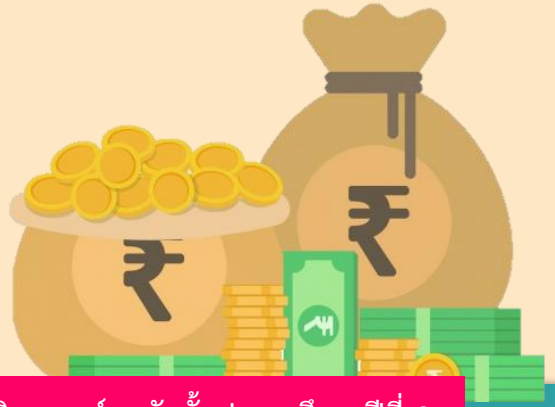

บนโต๊ะครู มีแก้วน้ำทั้งหมดกี่ใบ

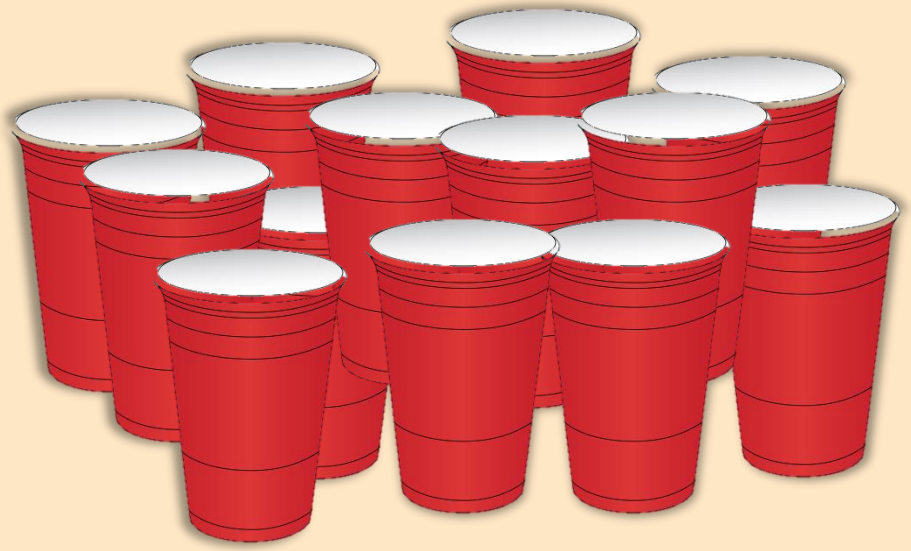

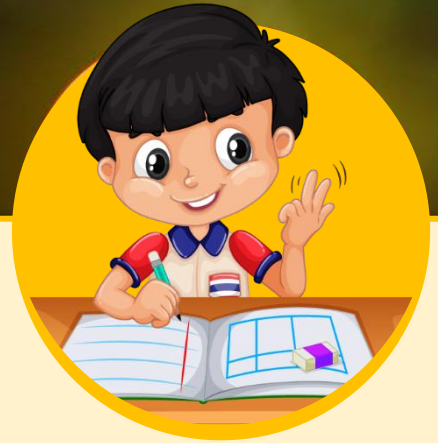

บนโต๊ะครู มีขวดน้ำ ทั้งหมดกี่ขวด

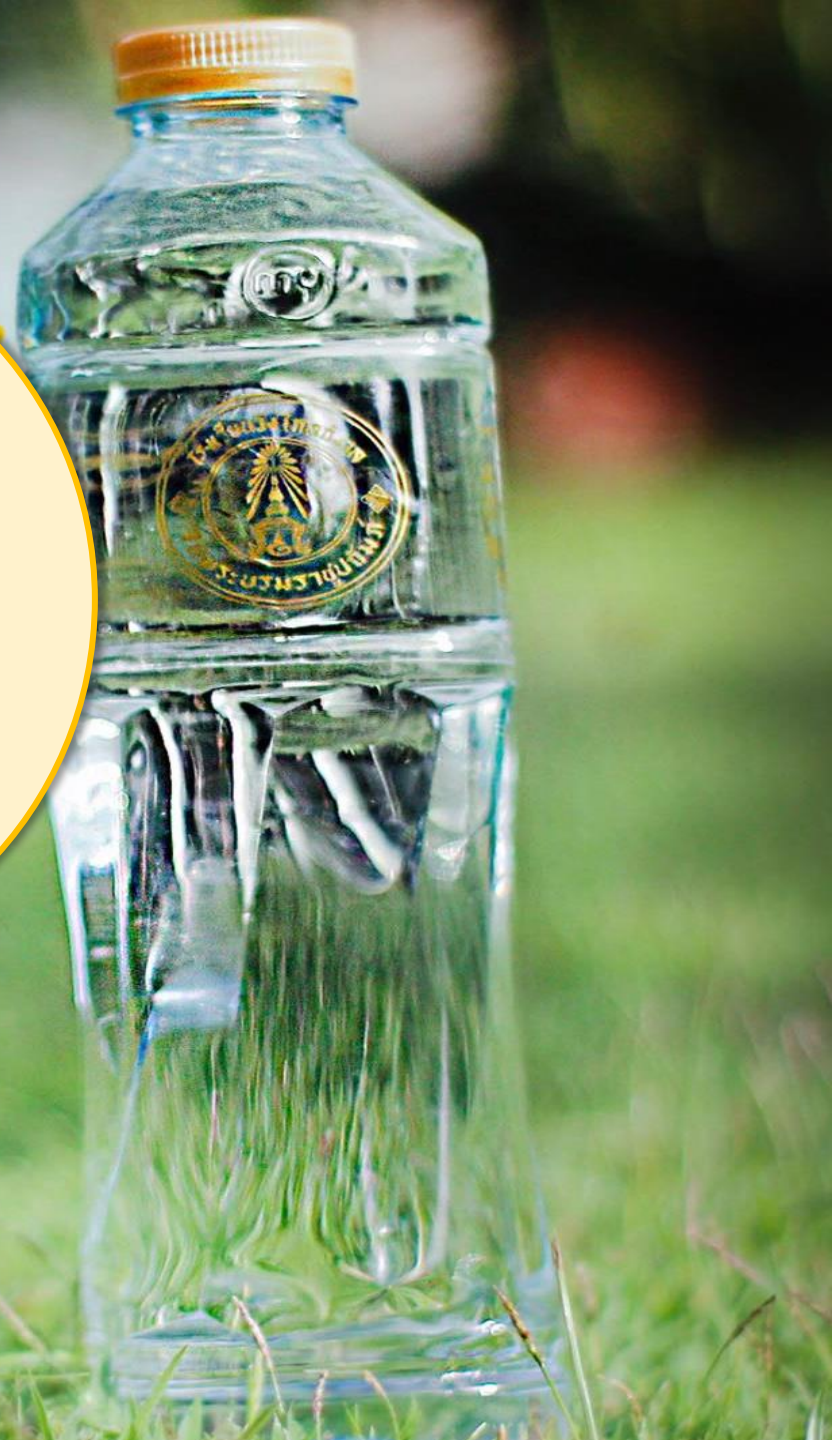

จากภาพที่กำหนดให้ มีรูปดาวทั้งหมดกี่ดวง

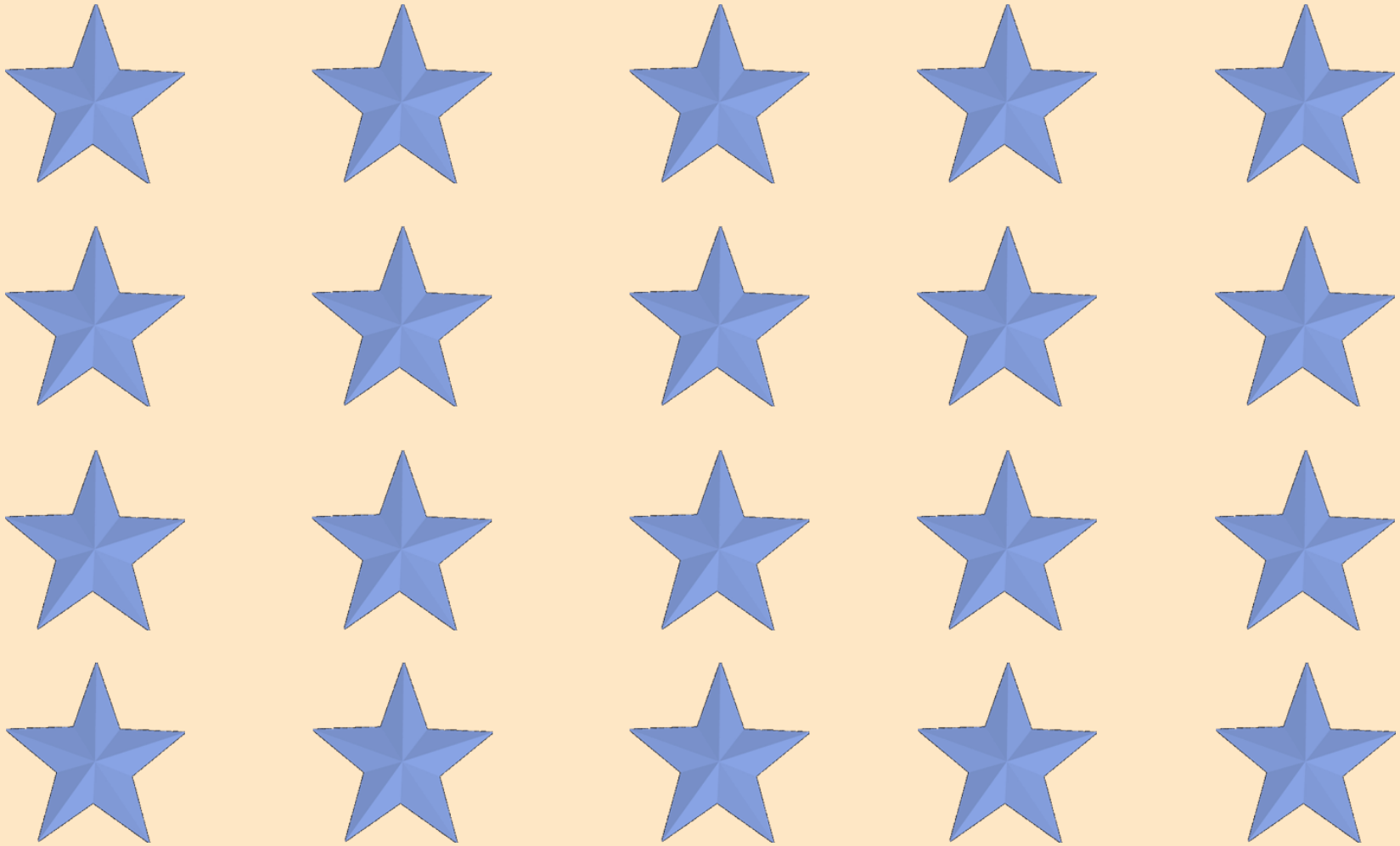

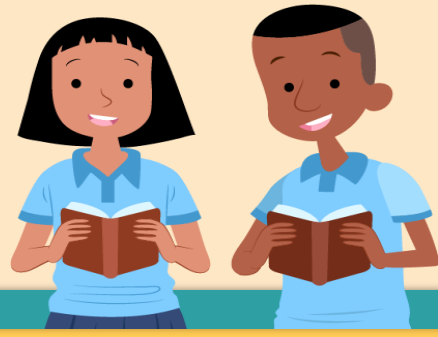

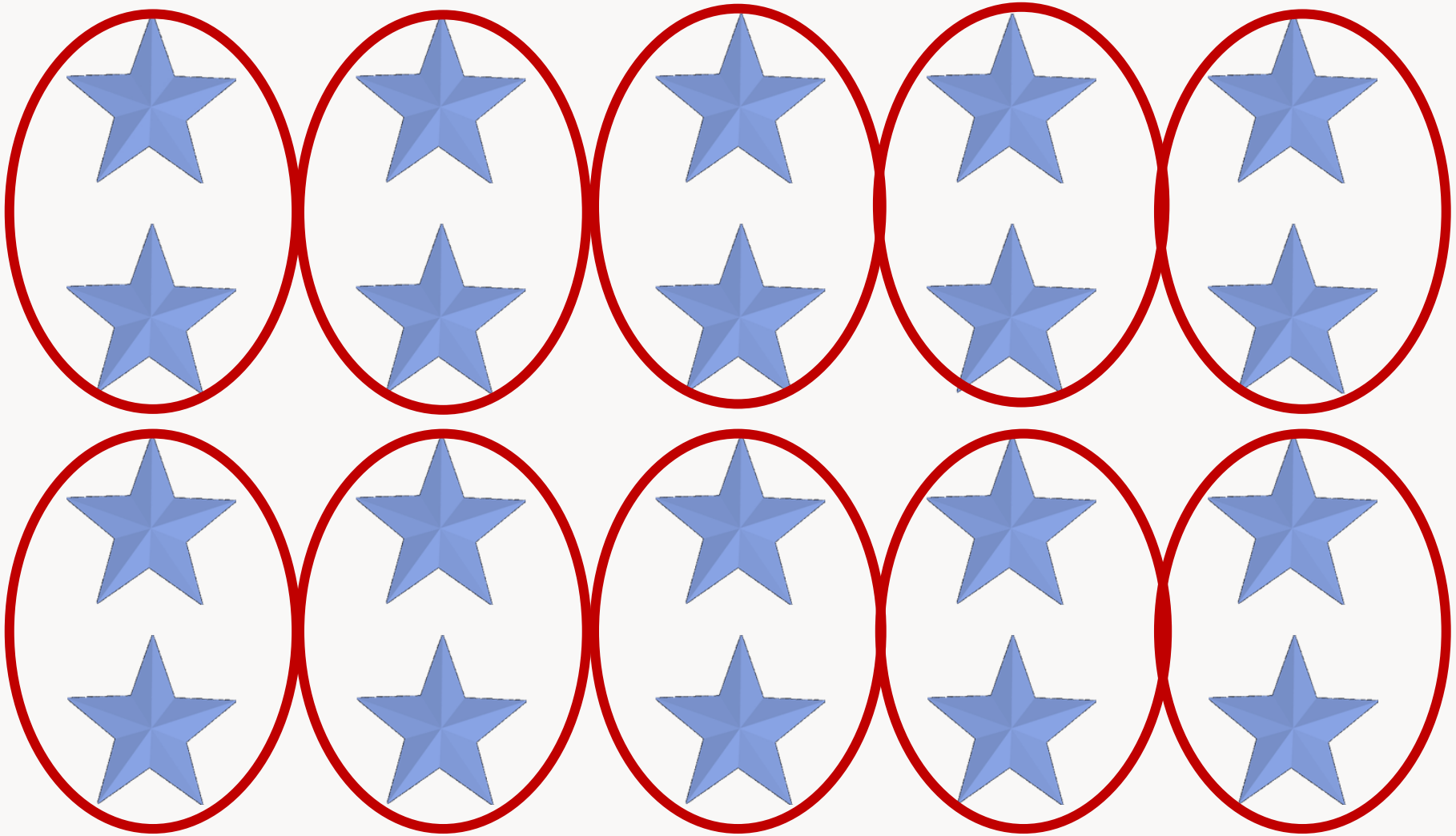

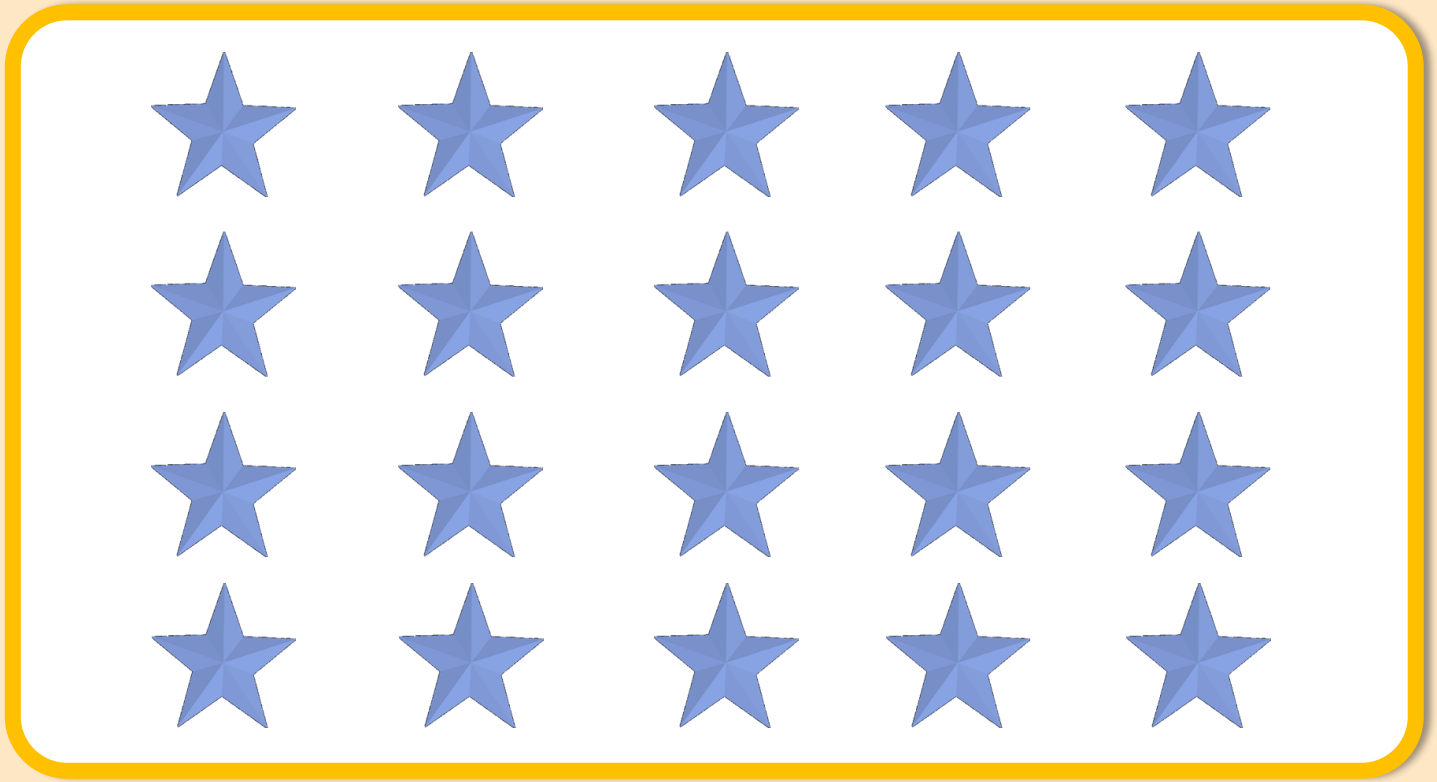

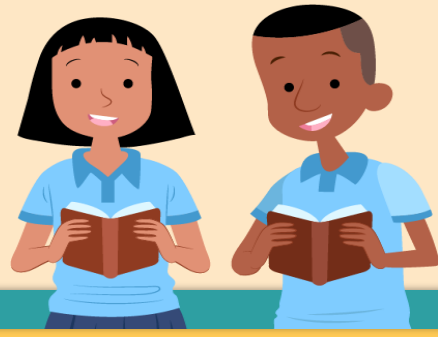

จากการนับรูปดาวทีละ 2

พบว่า มีรูปดาวทั้งหมด 20 ดวง

จากภาพที่กำหนดให้ มีหนังสือทั้งหมดกี่เล่ม

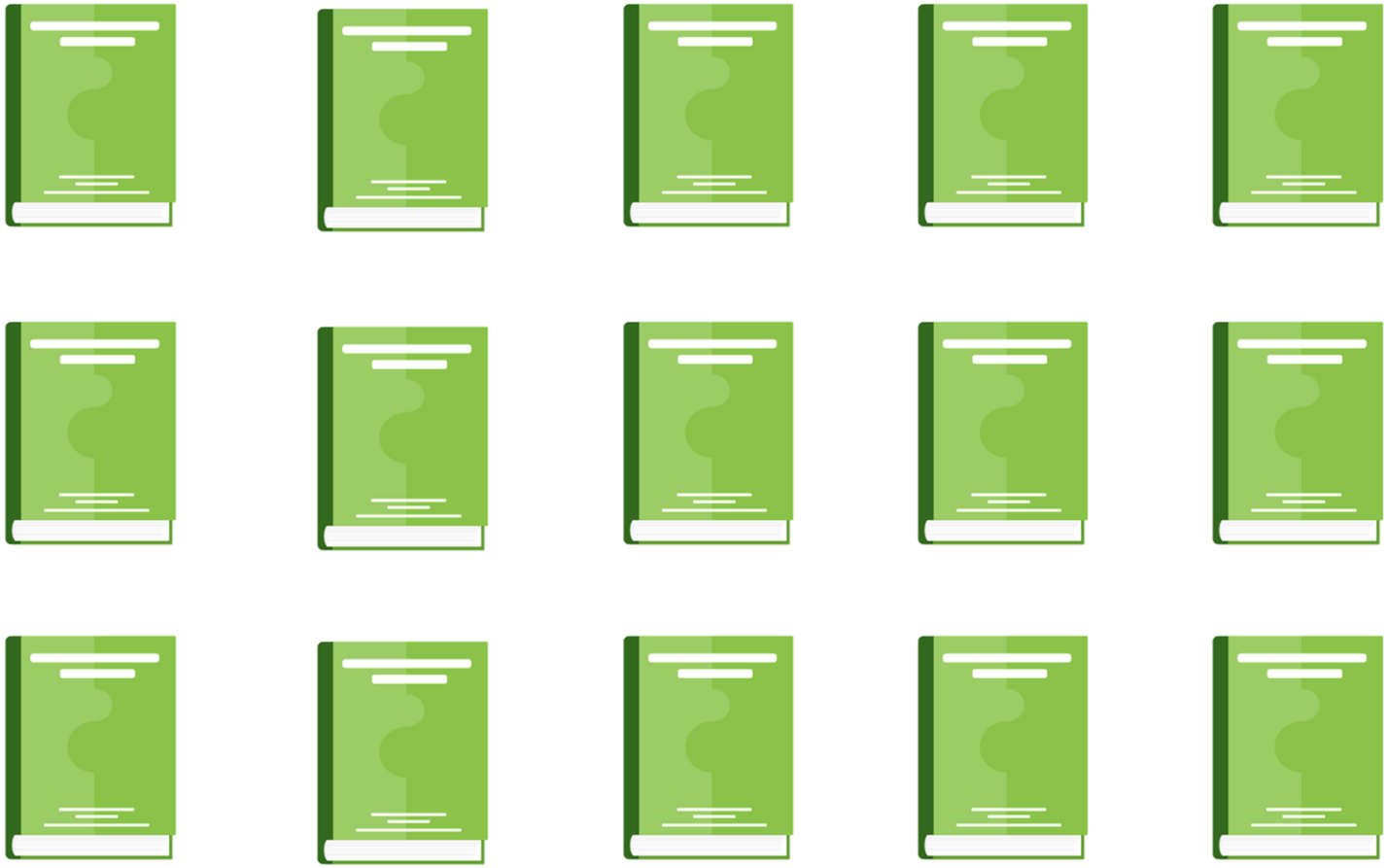

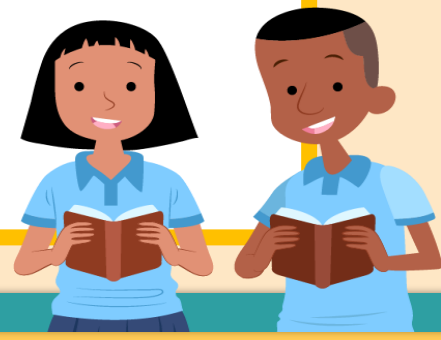

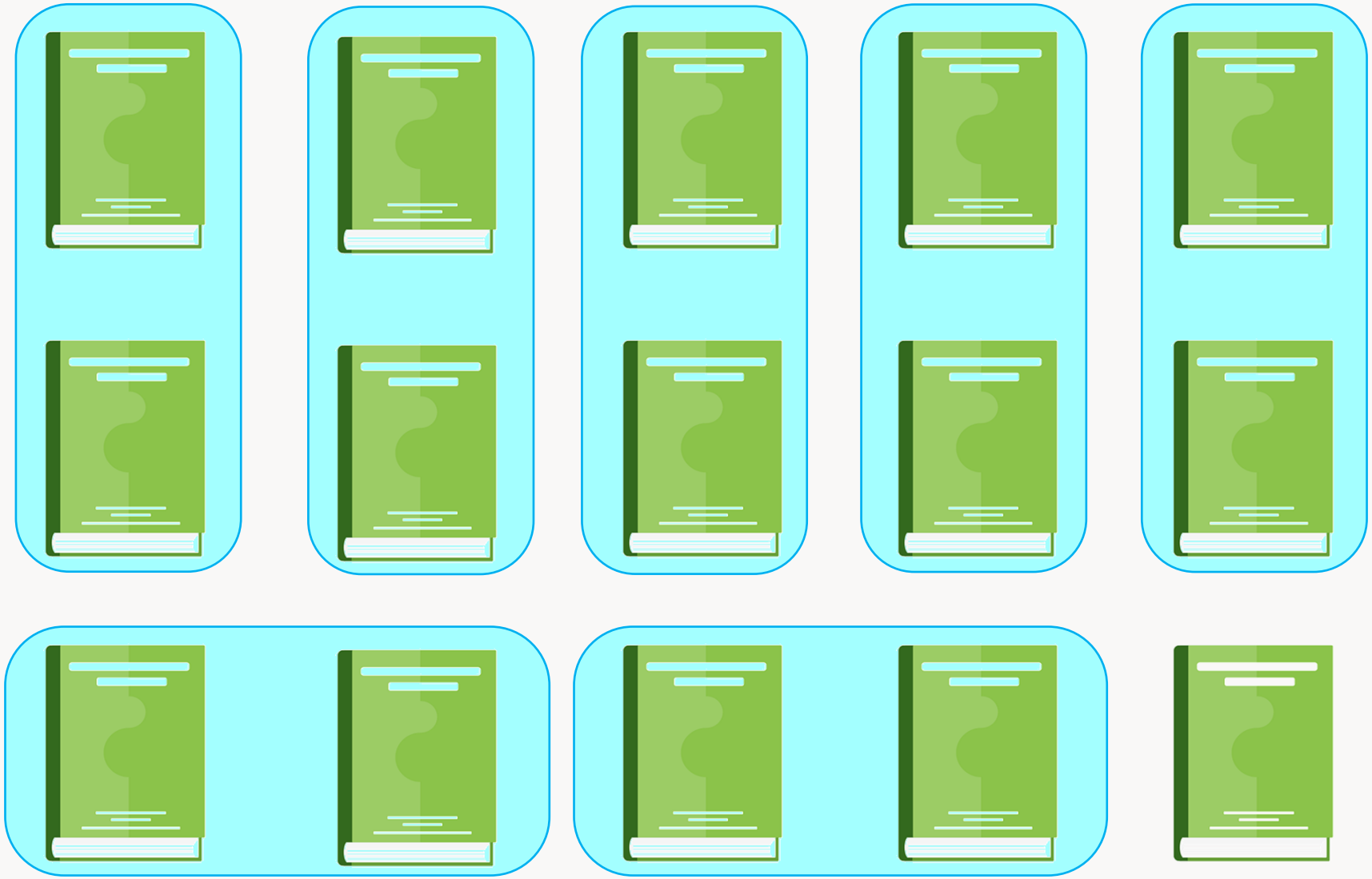

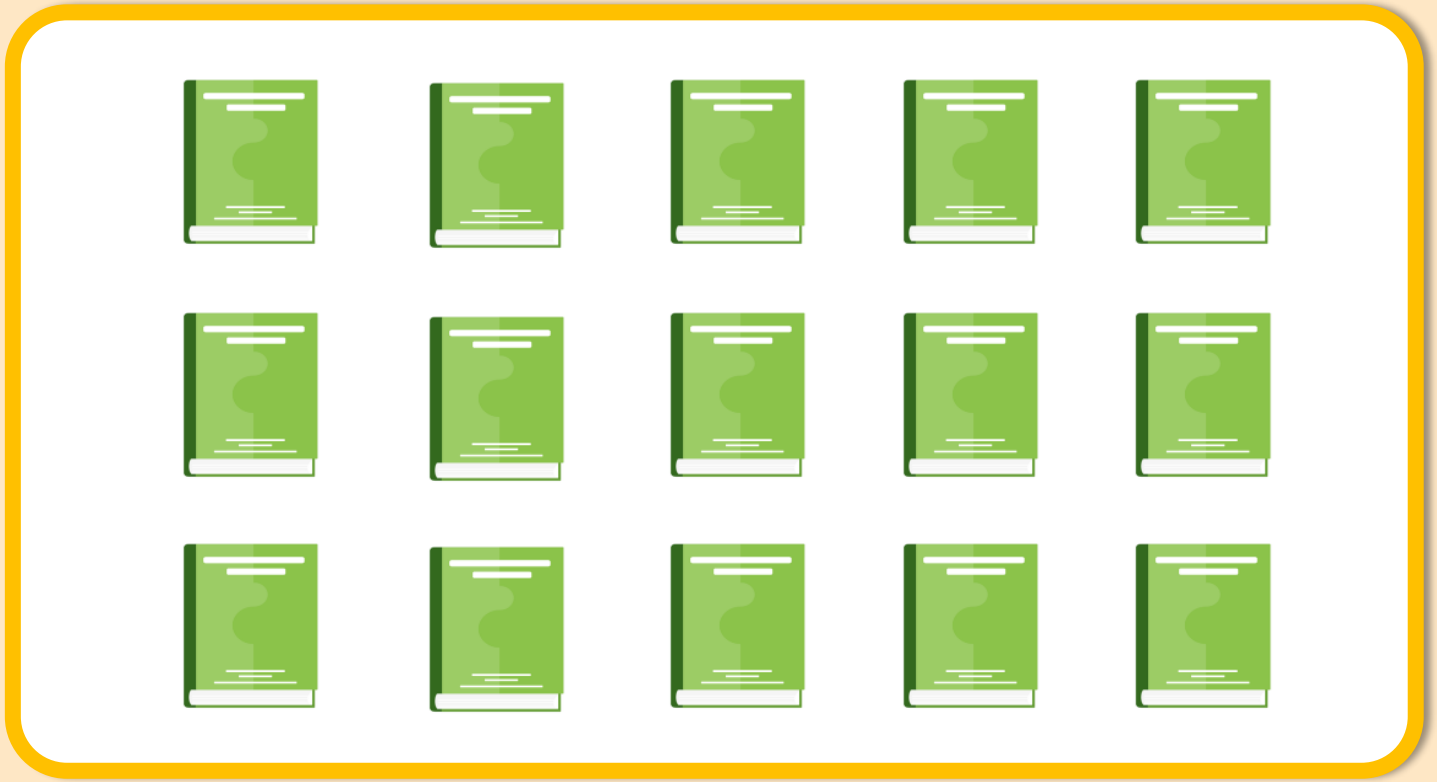

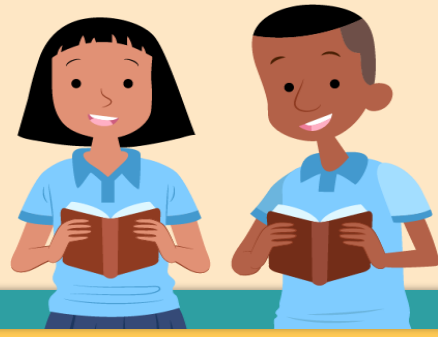

จากการนับหนังสือทีละ 2 และนับต่อทีละ 1

พบว่า มีหนังสือทั้งหมด 15 เล่ม

ให้นักเรียนช่วยกัน

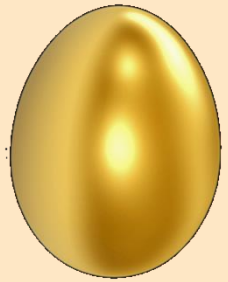

นับไข่ไก่

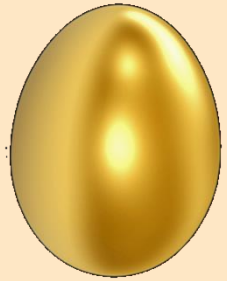

ว่ามีจำนวนกี่ฟอง

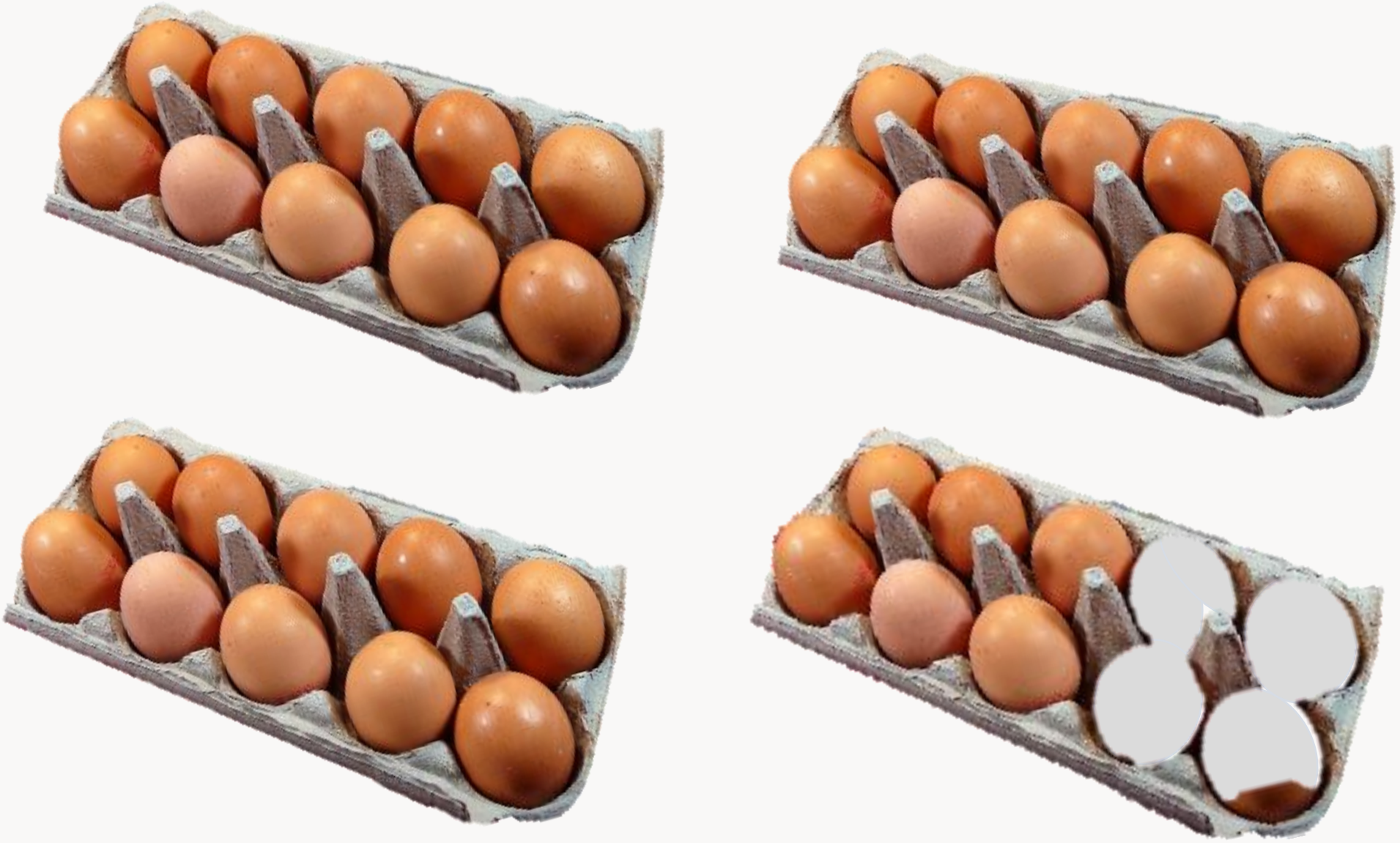

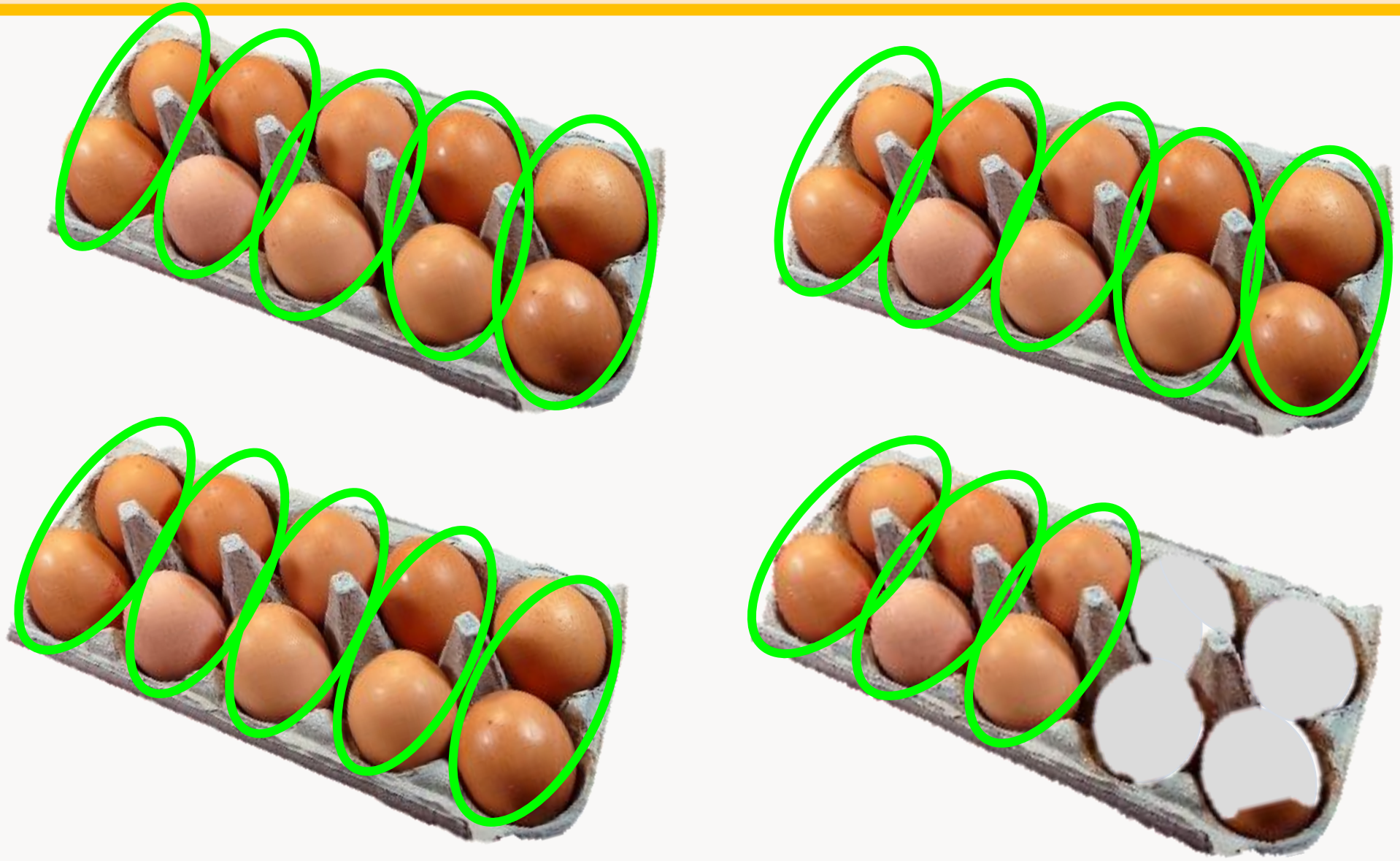

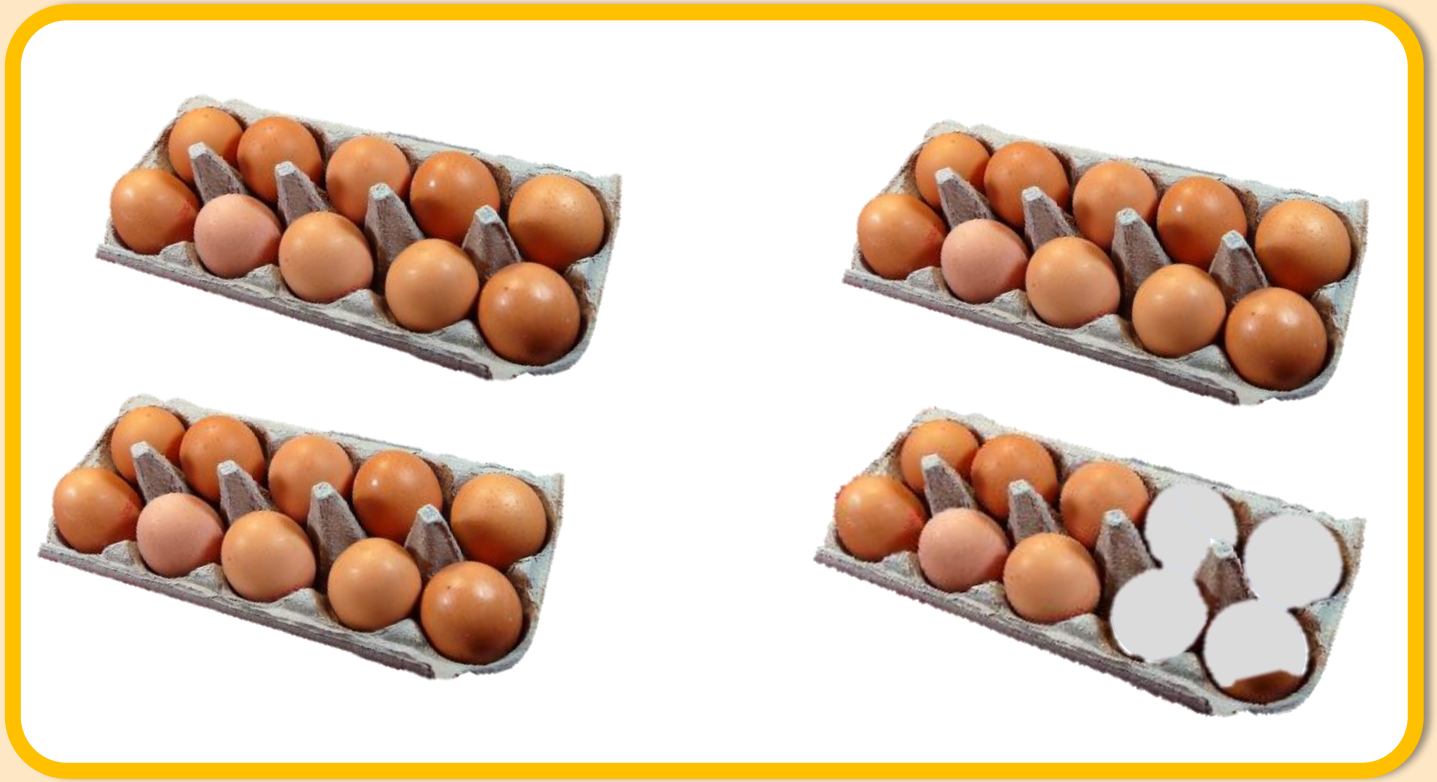

จากการนับไข่ไก่ทีละ 2

พบว่า มีไข่ไก่จำนวน 36 ฟอง

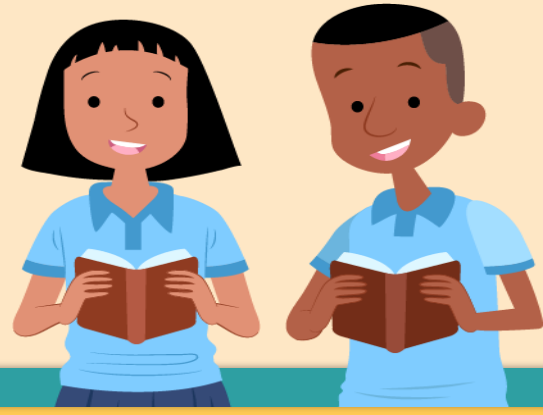

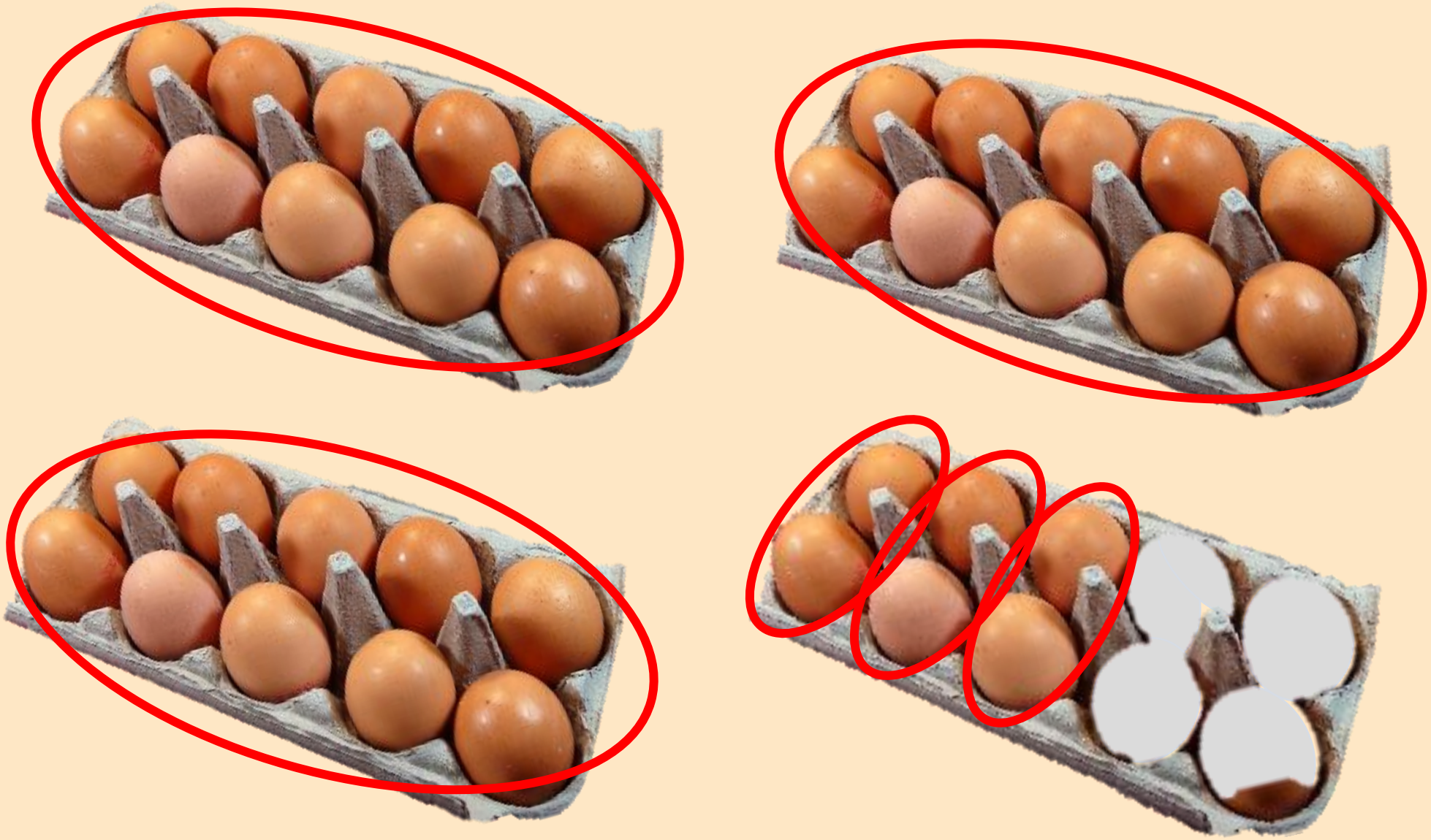

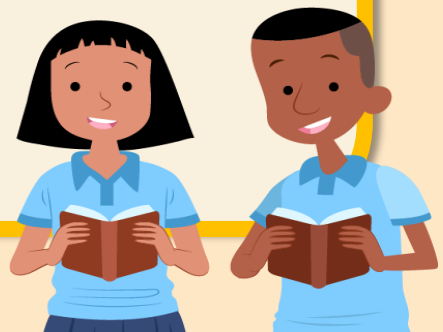

ใช้การนับทีละ 10

จะได้ สิบ ยี่สิบ สามสิบ

และนับต่อทีละ 2 จะได้

สามสิบสอง สามสิบสี่ สามสิบหก

MATH

แบบฝึกหัด 1.2

สามารถดาวน์โหลดได้ที่ www.dltv.ac.th

1 วงล้อมรอบภาพแสดงการนับทีละ 2 และเขียนตัวเลขแสดงจำนวน

1)

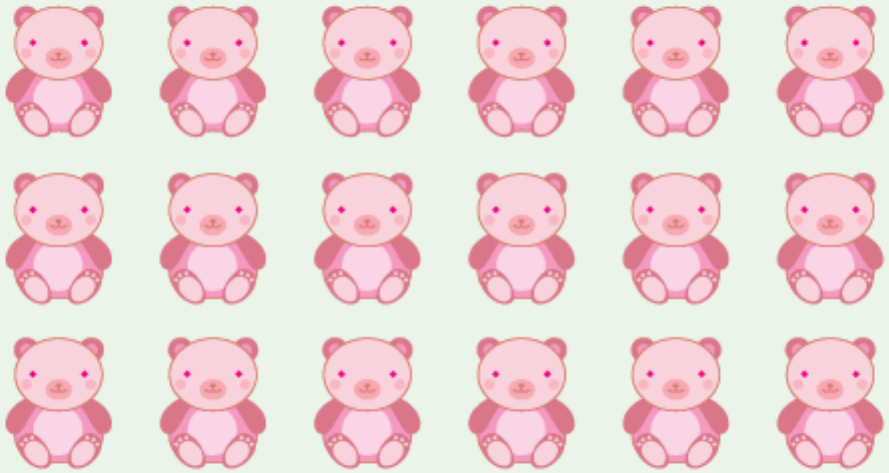

แก้วตามีตุ๊กตา ---------- ตัว

2)

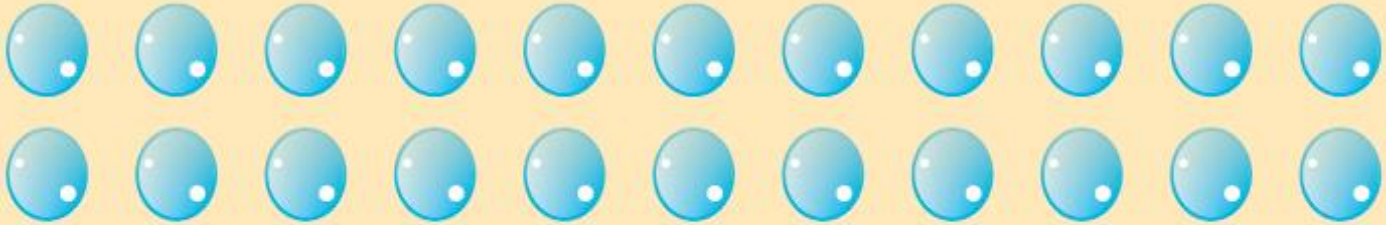

ใบบัวมีลูกแก้ว _____ ลูก

2 วงล้อมรอบภาพแสดงการนับทีละ 2 หรือทีละ 10 และเขียนตัวเลขแสดงจำนวน

1)

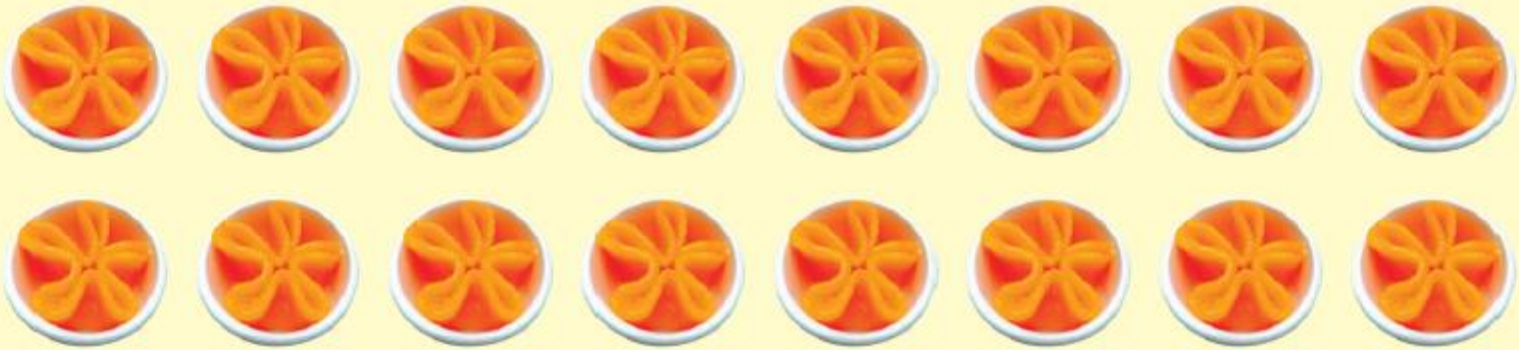

ขนมทองหยิบ ---------- ชิ้น

2)

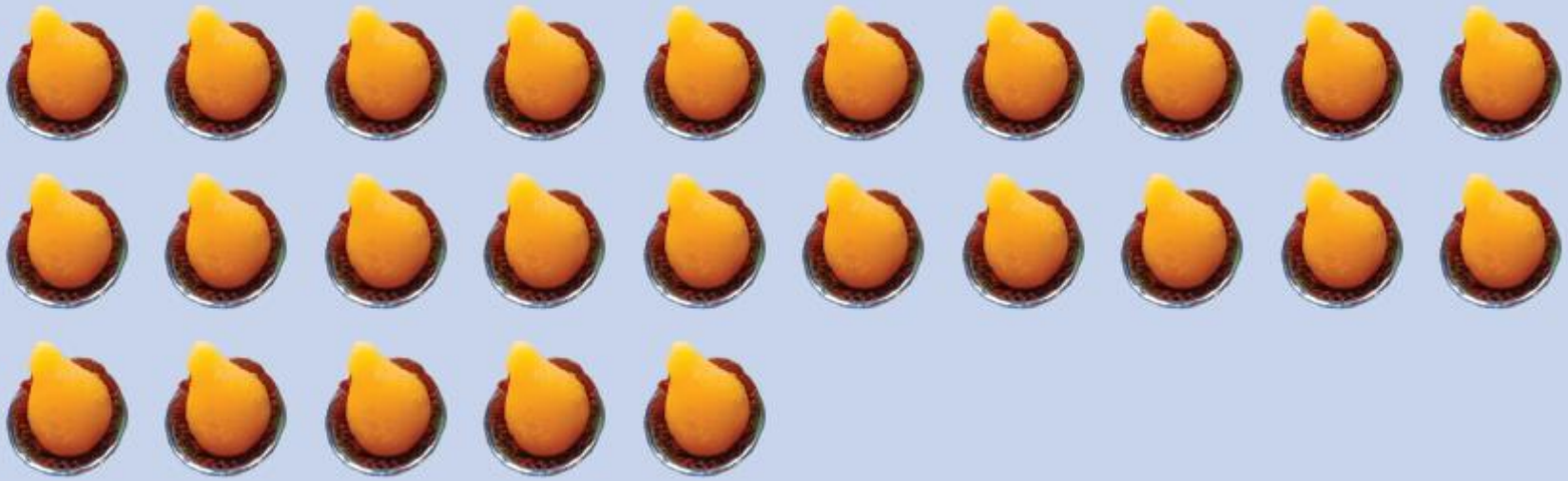

ขนมทองหยอด ---------- ชิ้น

สรุป

เราสามารถบอกปริมาณของสิ่งต่าง ๆ

โดยการนับ

นับทีละ 1

นับทีละ 10

นับทีละ 2