รายวิชา คณิตศาสตร์

รหัสวิชา ค11101

ชั้นประถมศึกษาปีที่ 1

เรื่อง วงกลม และวงรี

ครูผู้สอน ครูจีรวุฒิ ภักดี

ครูรัชนีพร พิณทอง

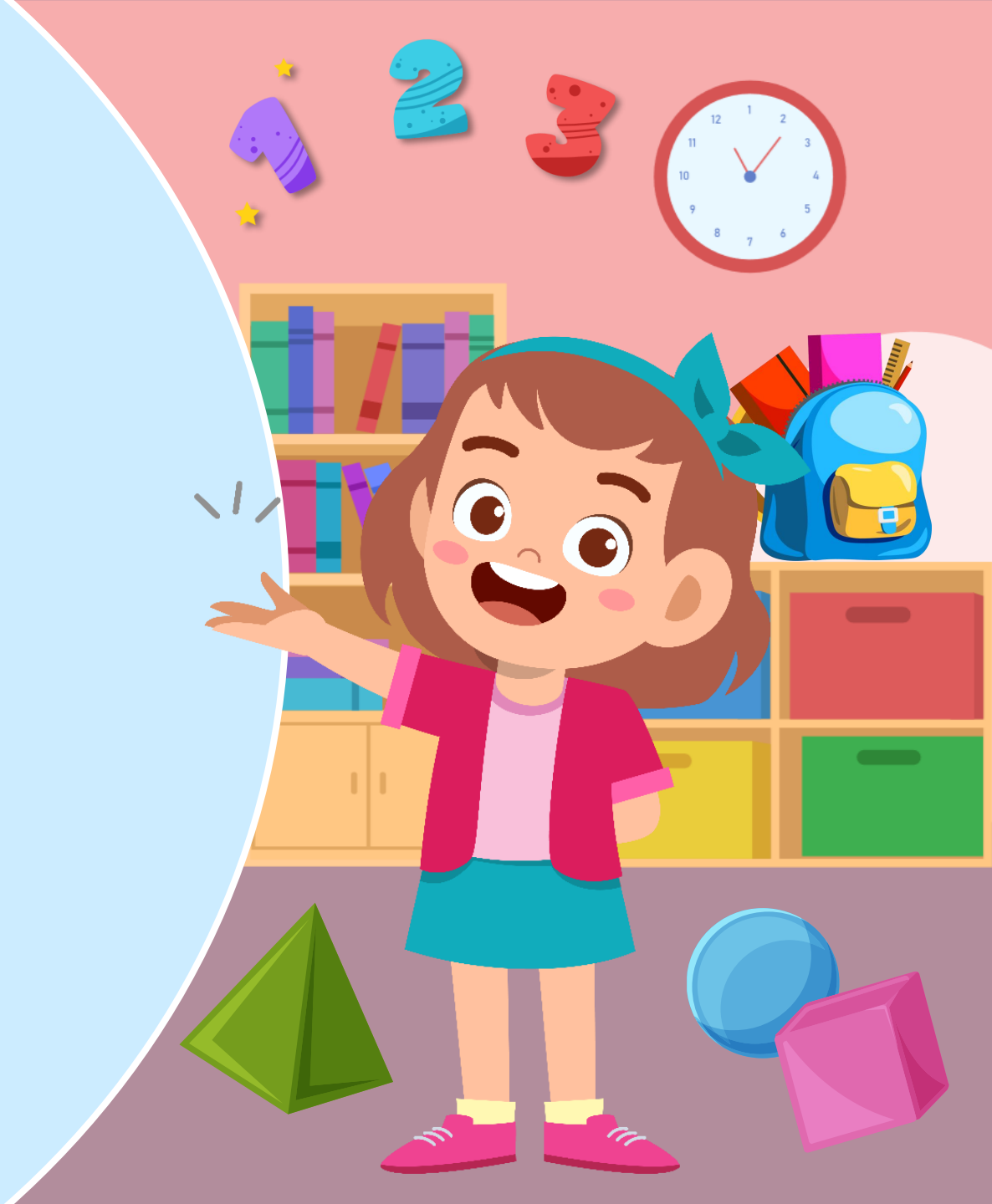

วงกลม และวงรี

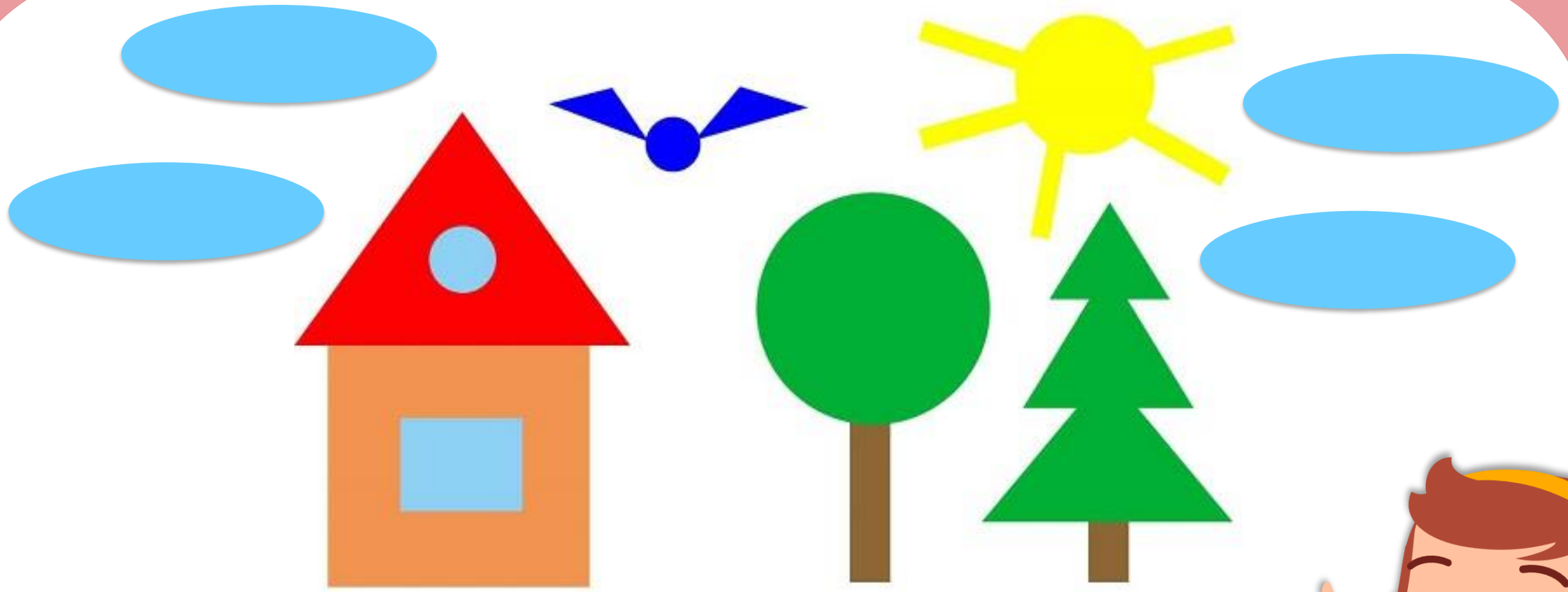

ภาพนี้เป็นภาพอะไร

ประกอบด้วยรูปเรขาคณิตสองมิติอะไรบ้าง

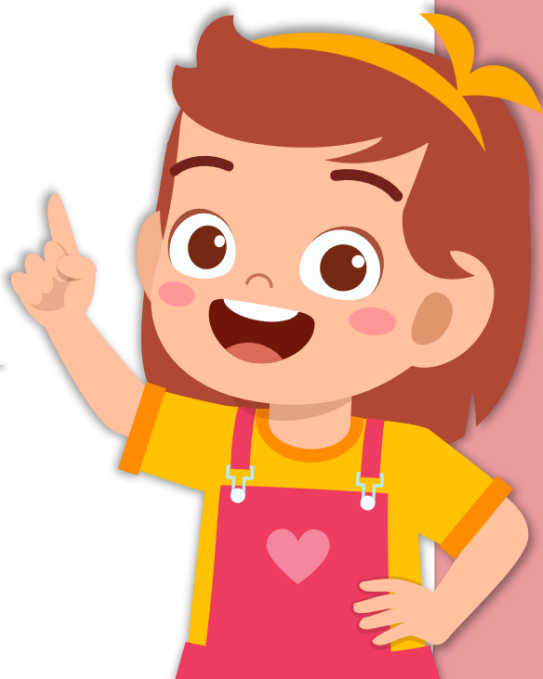

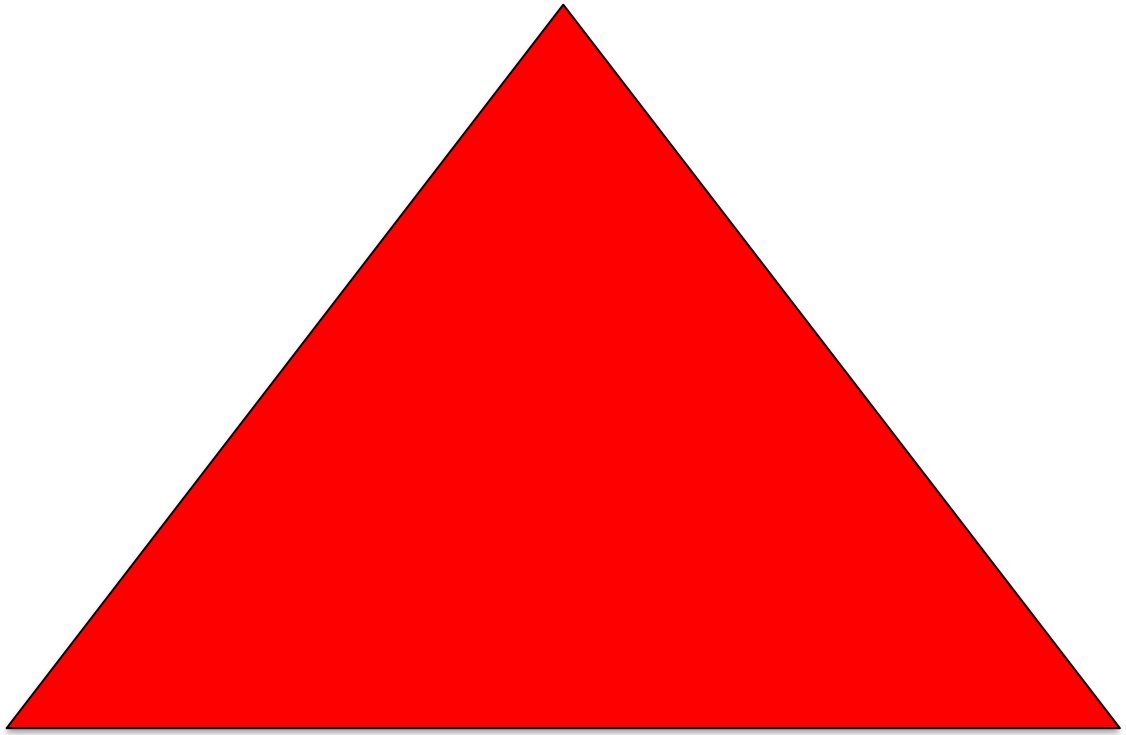

ทำไมถึงเรียกรูปสามเหลี่ยม

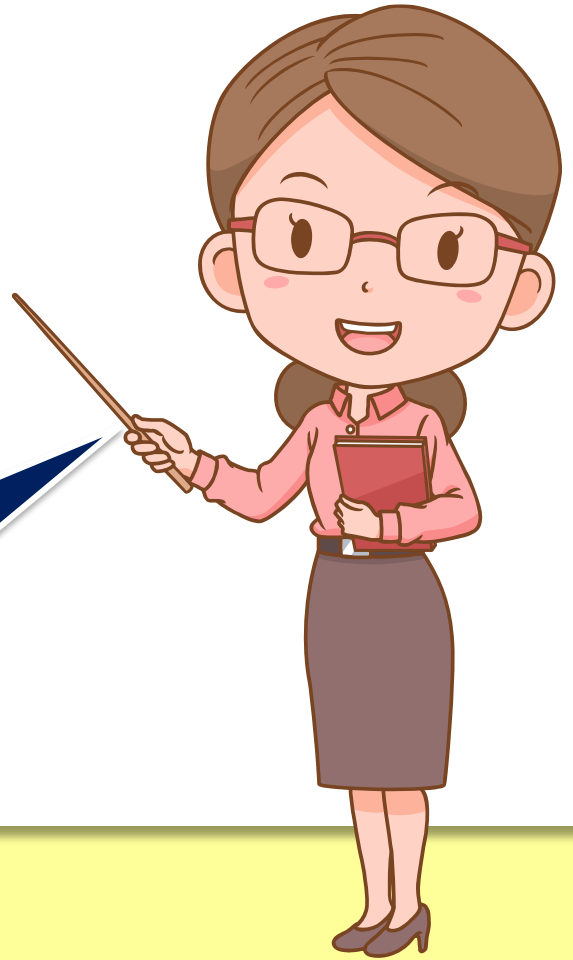

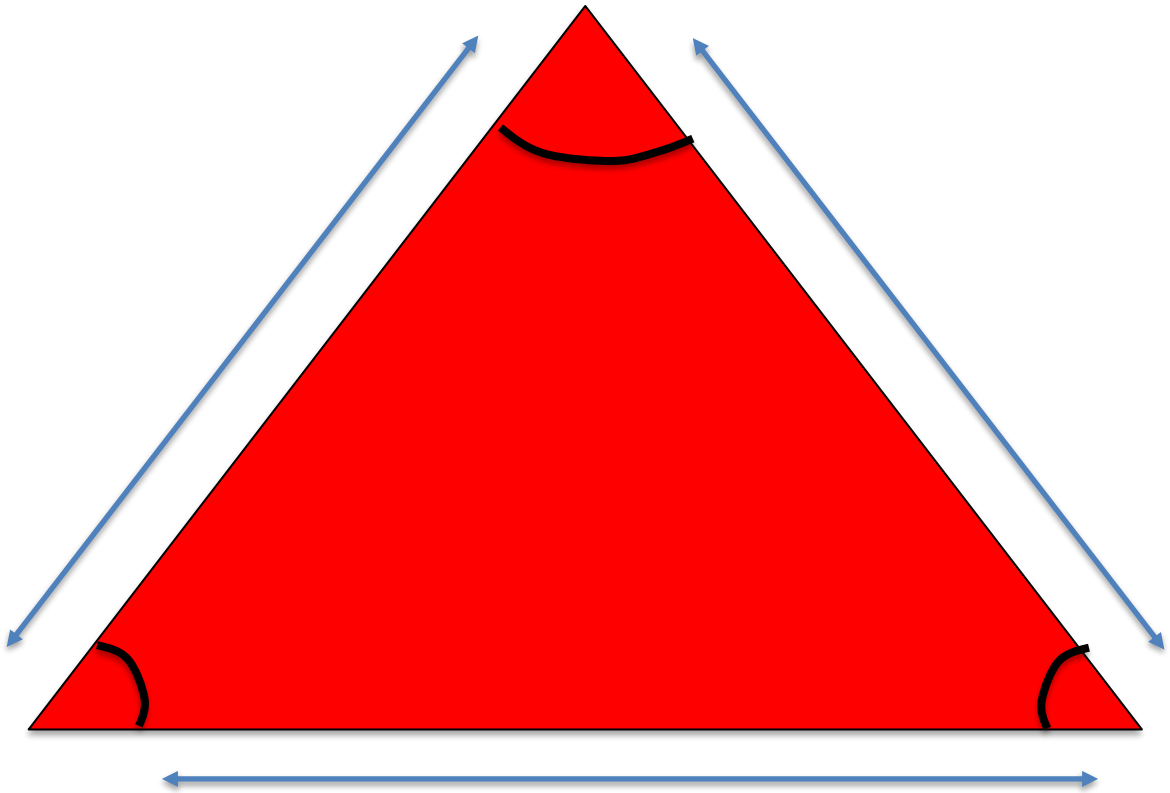

รูปสามเหลี่ยม มีด้าน 3 ด้าน มีมุม 3 มุม
โดยที่ด้านแต่ละด้านมีลักษณะตรงกัน

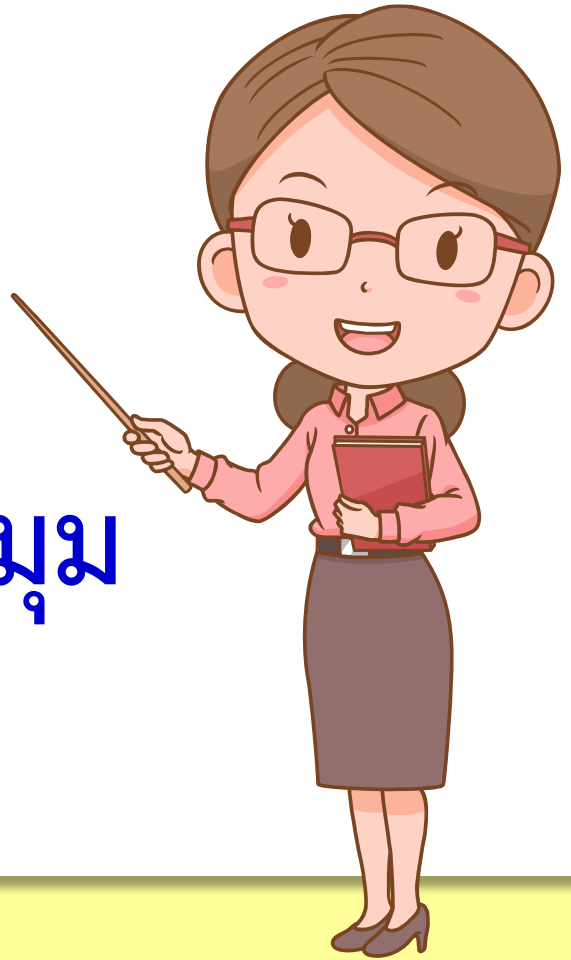

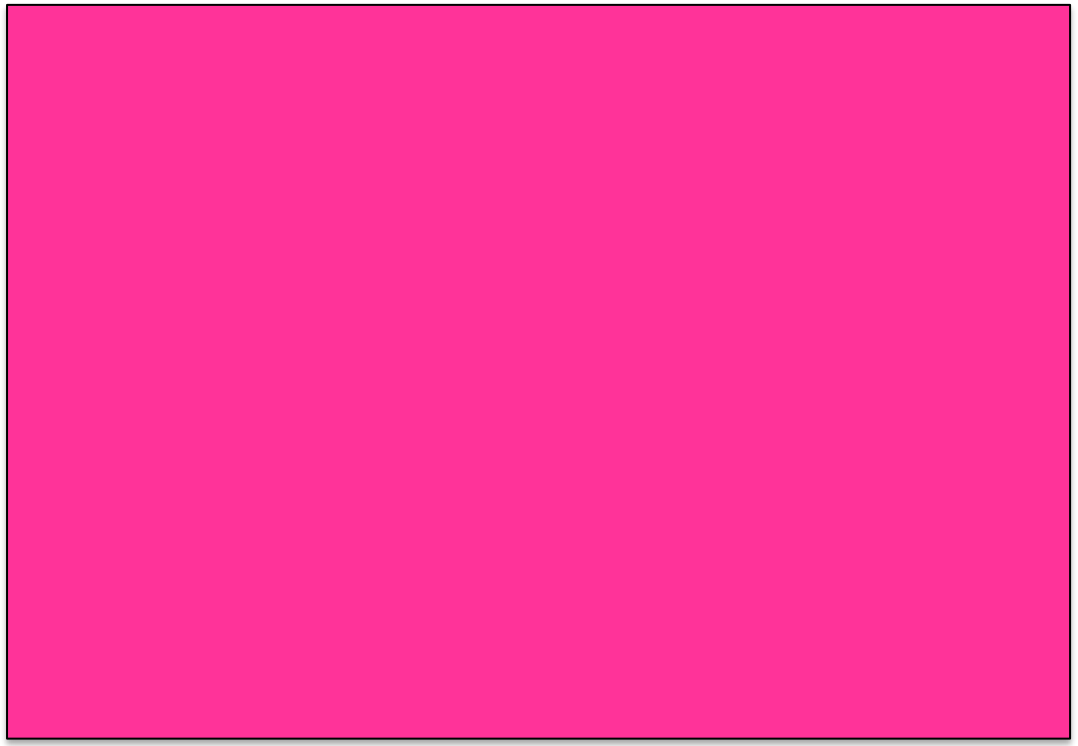

ทำไมถึงเรียกรูปสี่เหลี่ยม

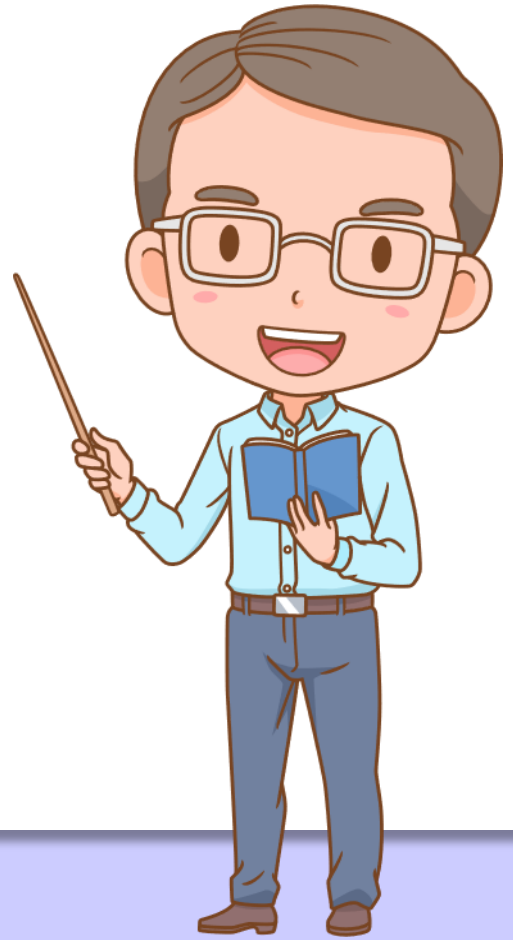

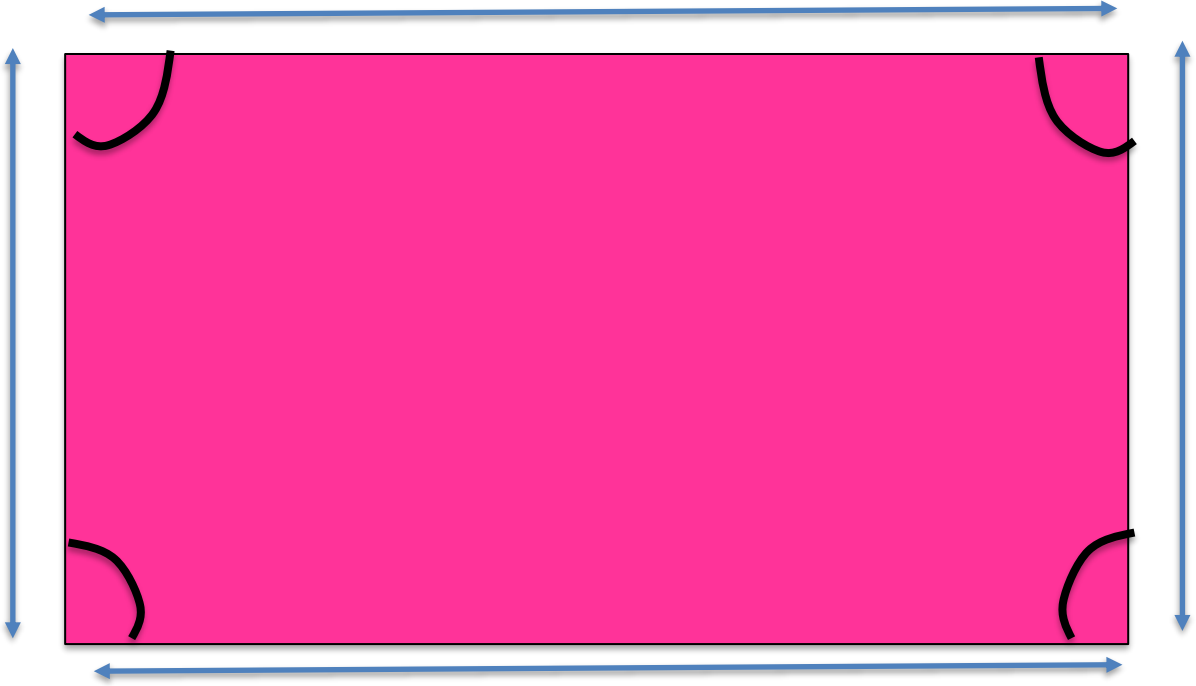

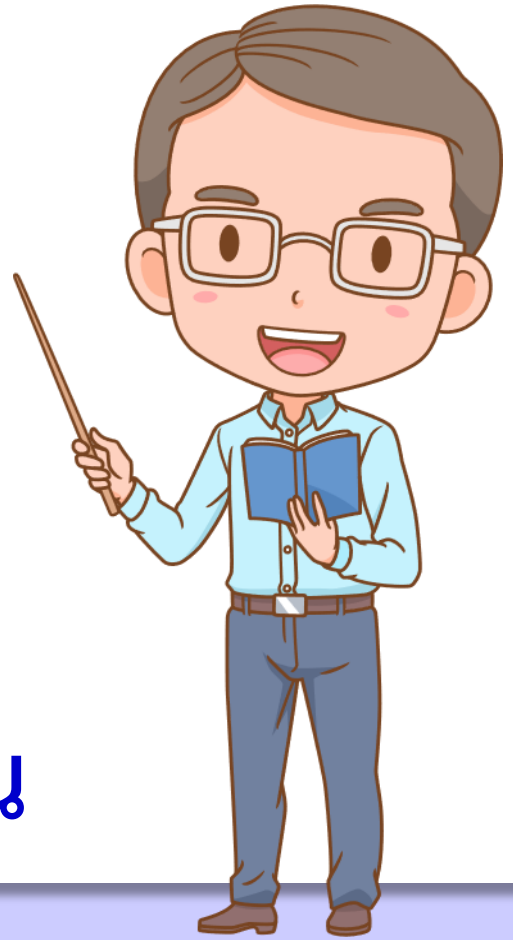

รูปสี่เหลี่ยม มีด้าน 4 ด้าน มีมุม 4 มุม

รูปสี่เหลี่ยมอาจมีลักษณะแตกต่างกัน

แต่จะมีด้าน 4 ด้าน มุม 4 มุม เหมือนกัน

จุดประสงค์การเรียนรู้

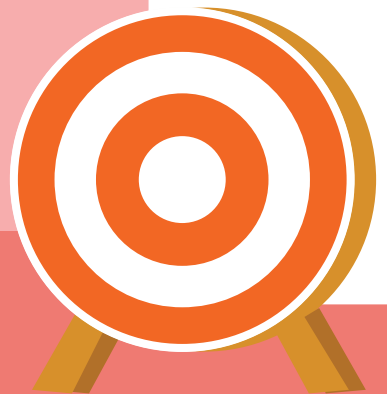

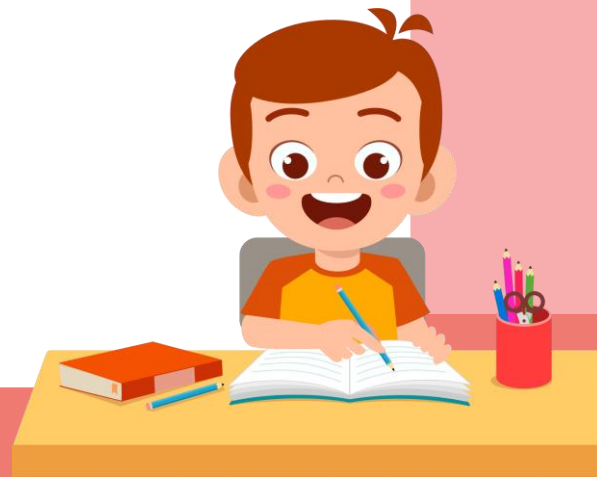

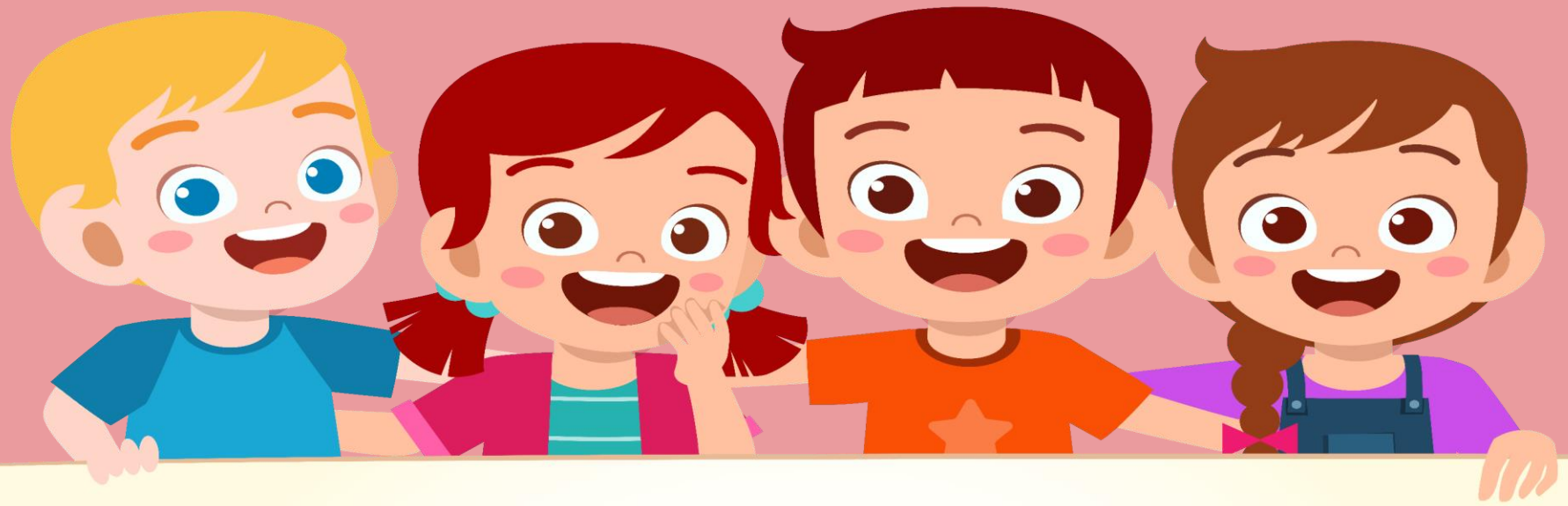

เพื่อให้นักเรียนสามารถจำแนก

วงกลมและวงรี

รูปวงกลมและวงรี

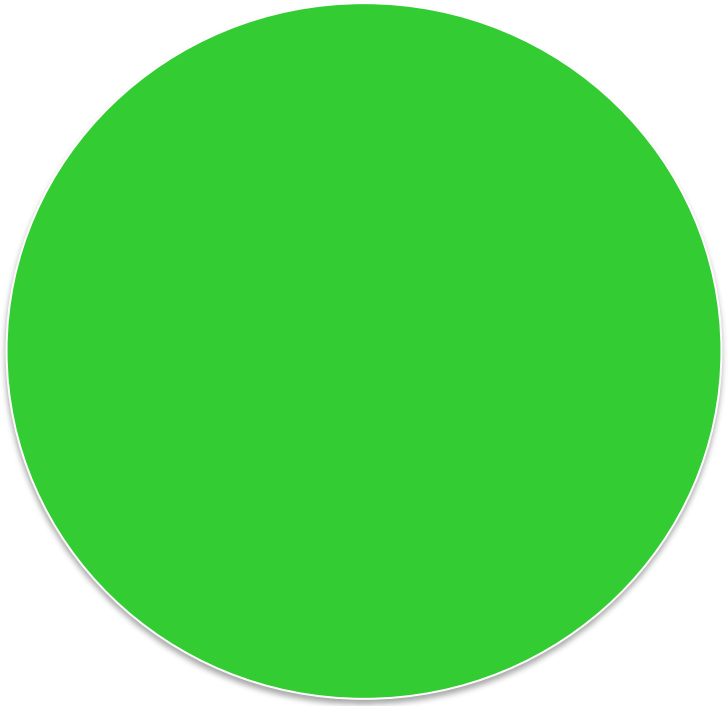

วงกลม

วงกลม

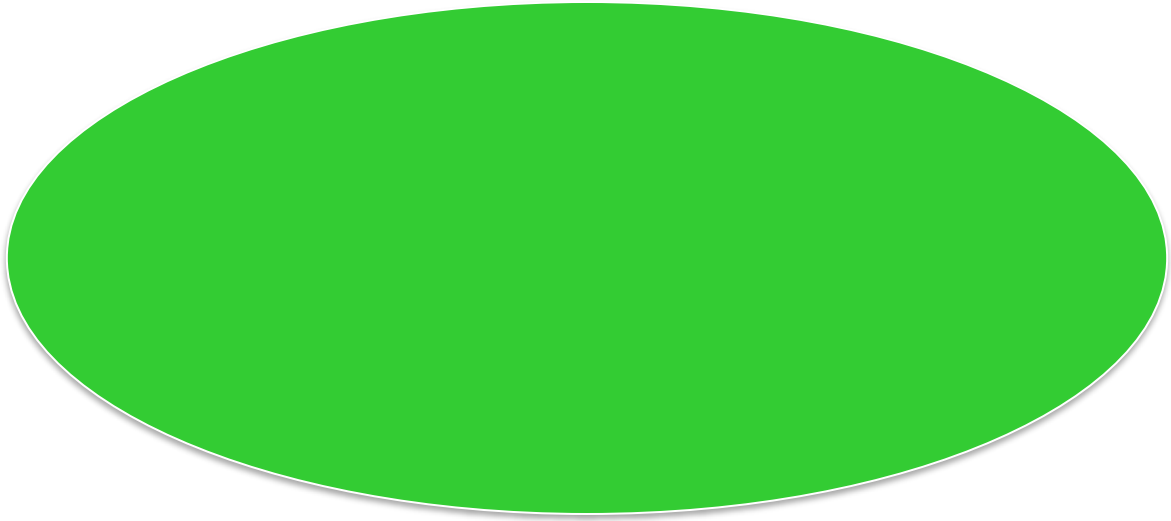

วงรี

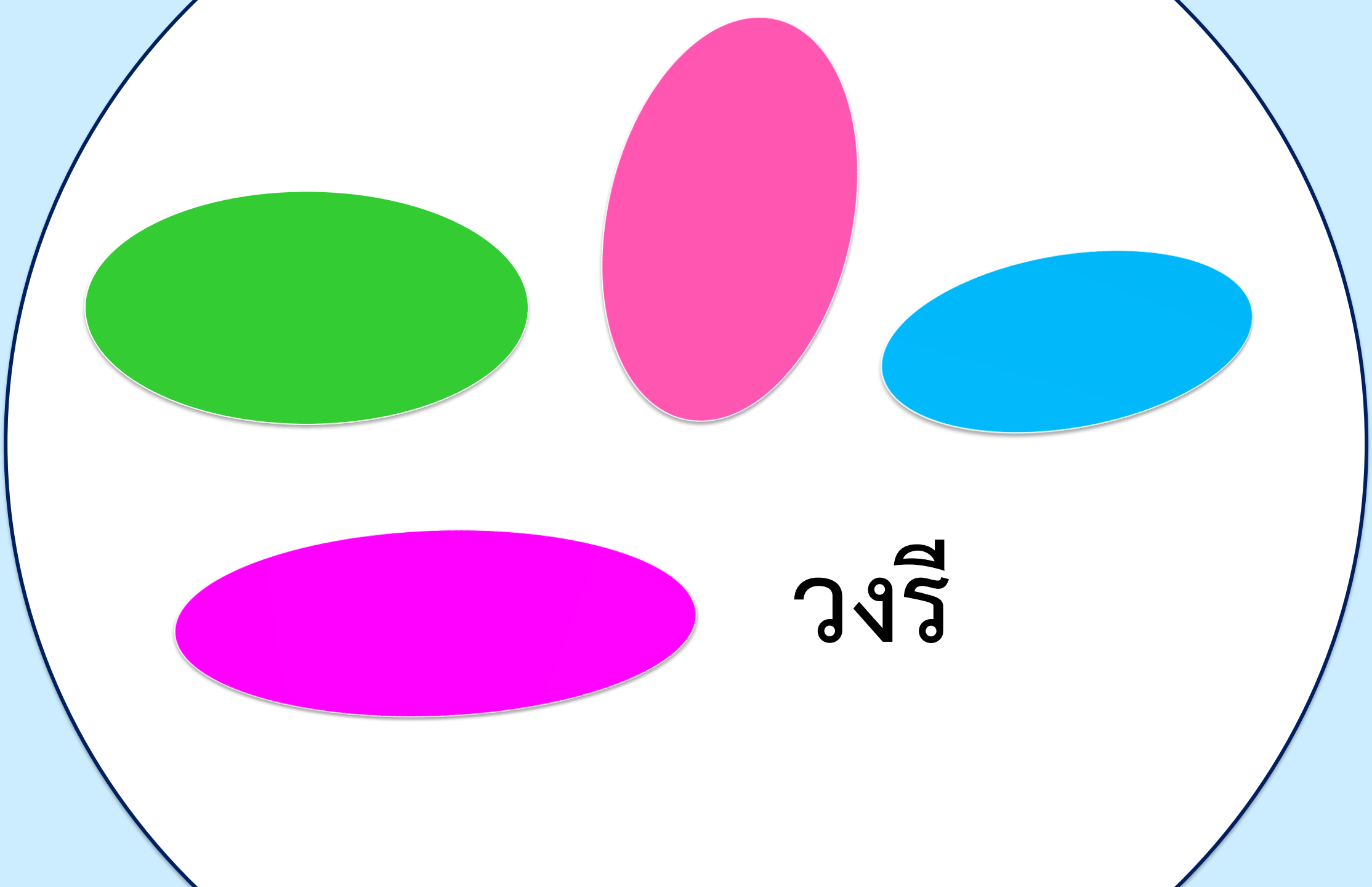
วงรี

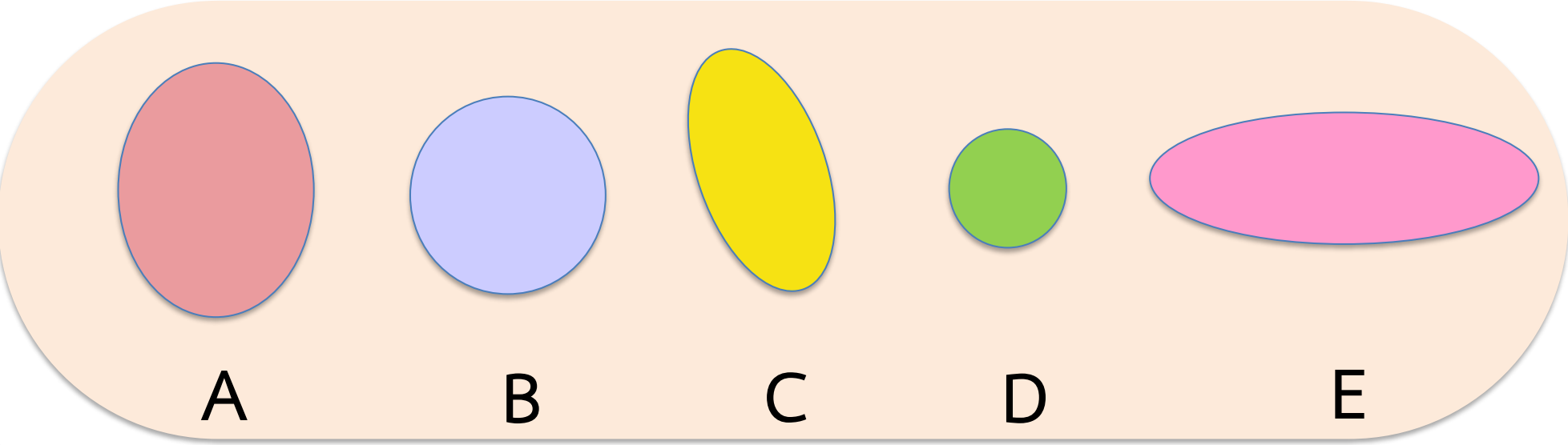

ให้นักเรียนพิจารณาว่ารูปใดบ้าง
เป็นวงกลม รูปใดบ้างเป็นวงรี

ฝึก คิด ลอง ทำ

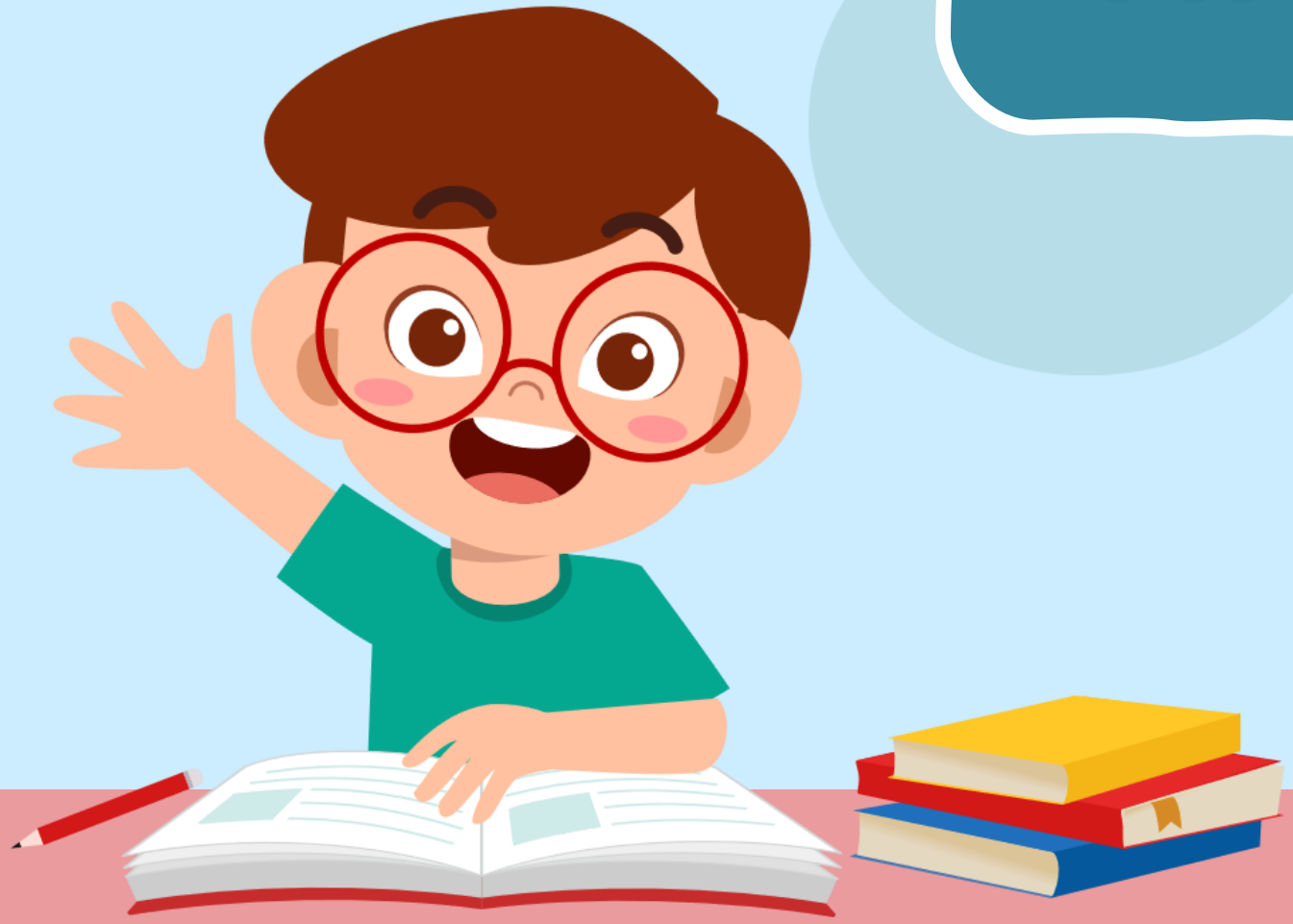

ให้นักเรียนนำรูปเรขาคณิตสองมิติ มาสร้างเป็นภาพตามจินตนาการ

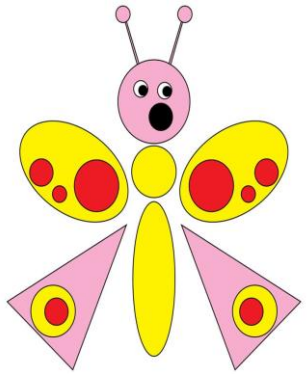

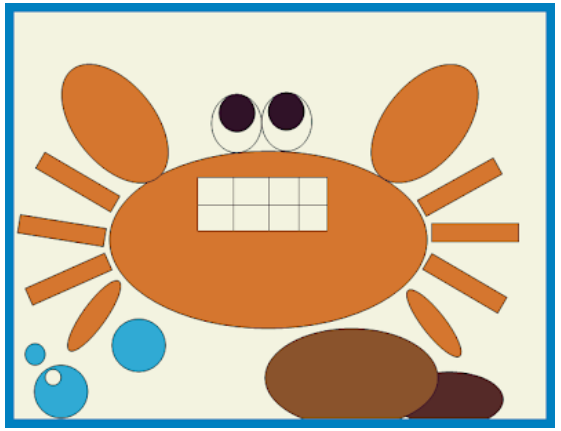

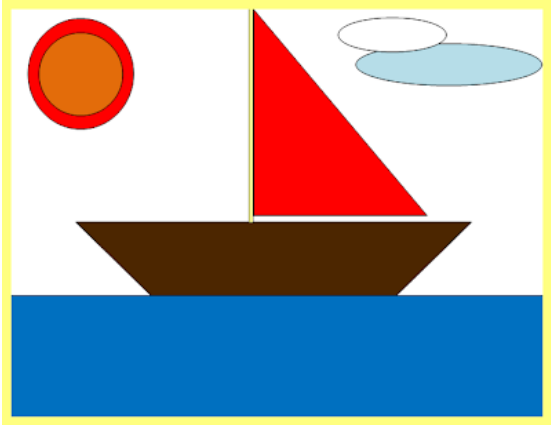

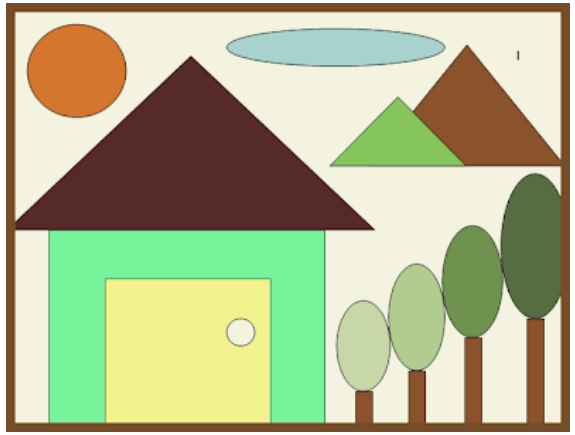

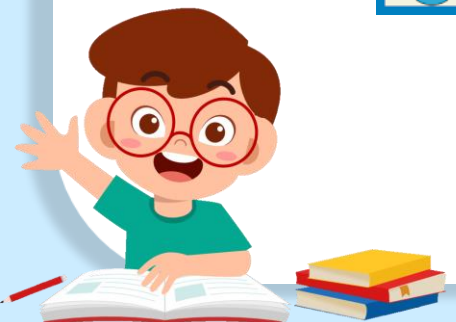

คำชี้แจงกิจกรรมนักเรียน

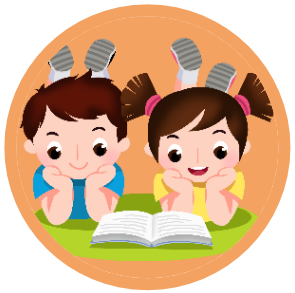

1. ให้นักเรียนทำแบบฝึกหัด 3.5

คำชี้แจงบทบาทครูปลายทาง

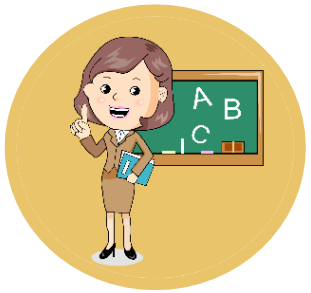

1. แจกแบบฝึกหัด 3.5 ให้นักเรียน
2. ครูอธิบายคำชี้แจงแต่ละข้อ
3. ครูตรวจสอบความถูกต้องและให้ความช่วยเหลือตามความเหมาะสม

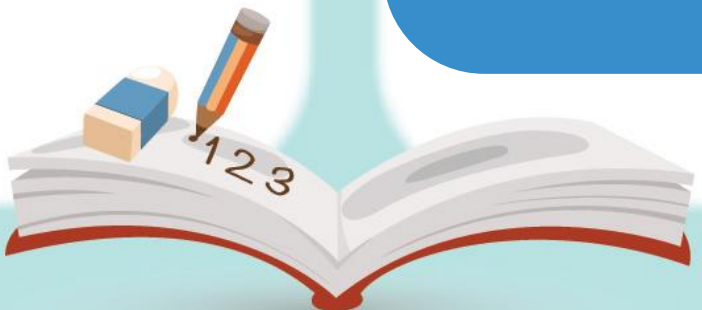

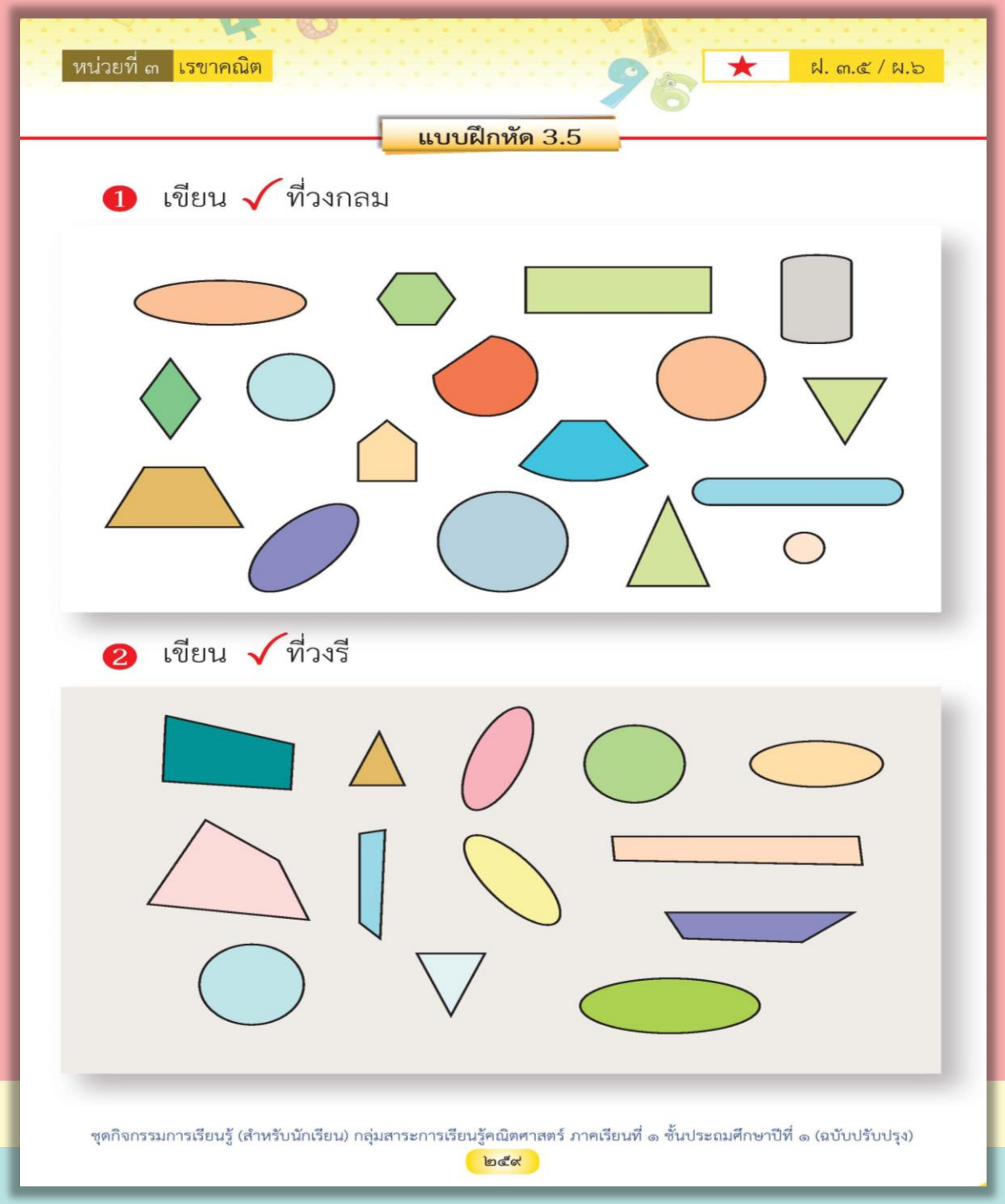

หน่วยที่ ๓ เรขาคณิต ★ ฝ. ๓.๕ / ผ.๖

แบบฝึกหัด 3.5

1 เขียน ✓ ที่วงกลม

2 เขียน ✓ ที่วงรี

ชุดกิจกรรมการเรียนรู้ (สำหรับนักเรียน) กลุ่มสาระการเรียนรู้คณิตศาสตร์ ภาคเรียนที่ ๑ ชั้นประถมศึกษาปีที่ ๑ (ฉบับปรับปรุง)

๒๕๙

ใบงานที่ 3.5

วงกลม และวงรี

(สามารถดาวน์โหลดได้ที่ www.dltv.ac.th)

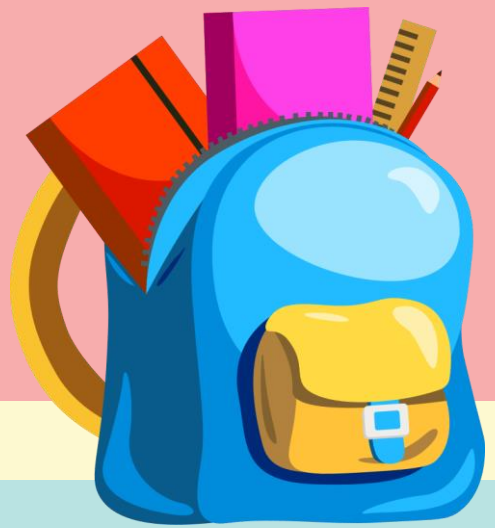

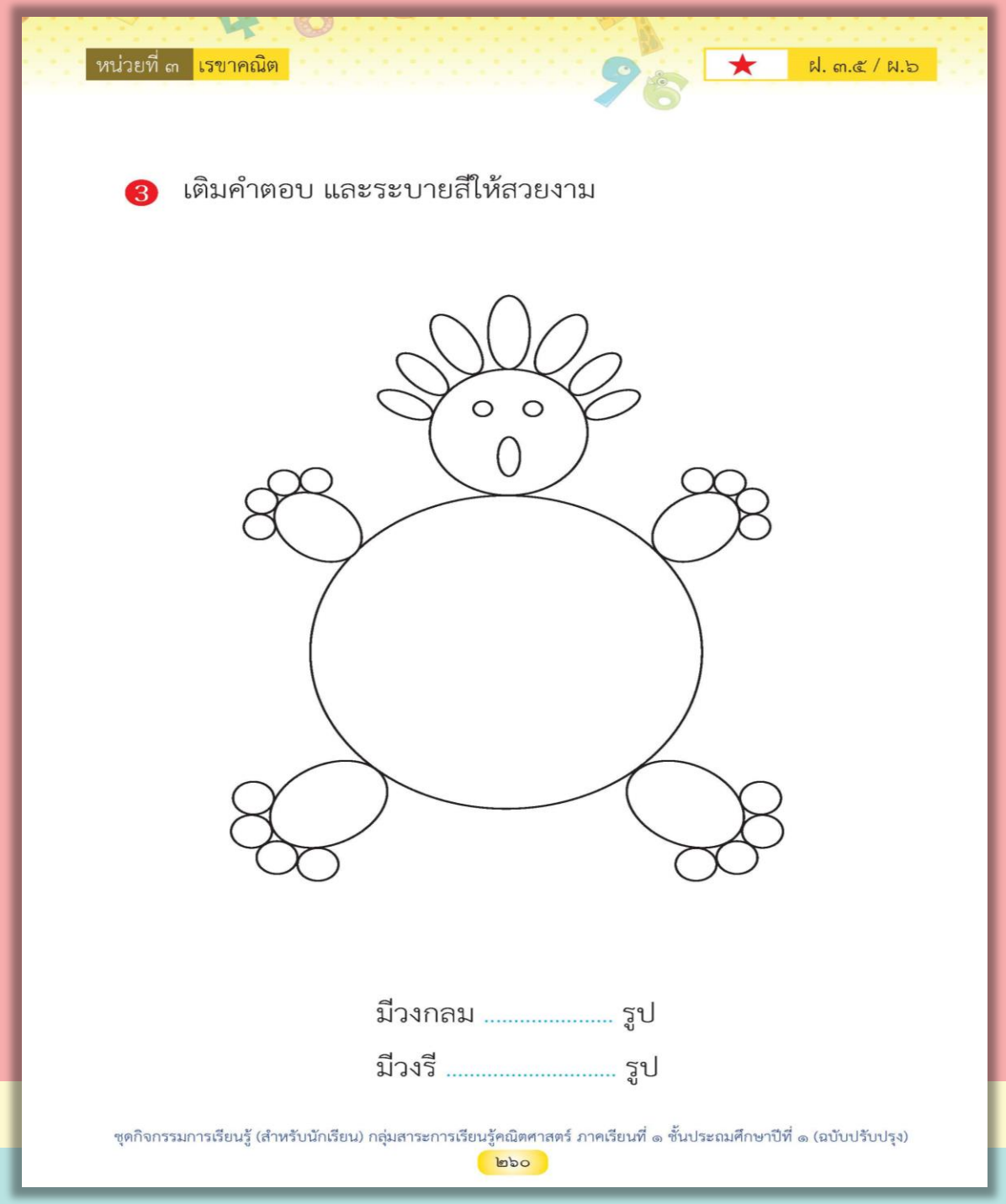

3 เติมคำตอบ และระบายสีให้สวยงาม

มีวงกลม ..... รูป

มีวงรี ..... รูป

ใบงานที่ 3.5

วงกลม และวงรี

(สามารถดาวน์โหลดได้ที่ www.dltv.ac.th)

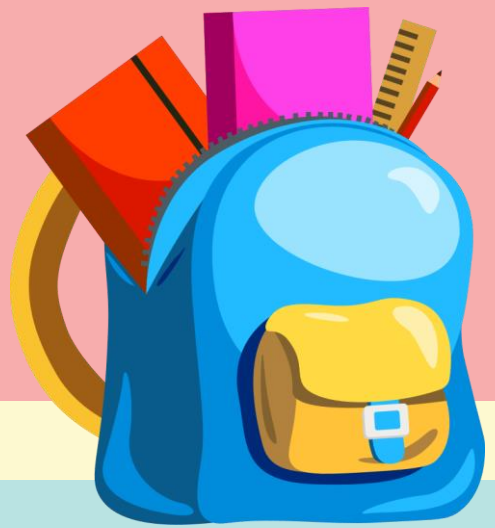

สรุป

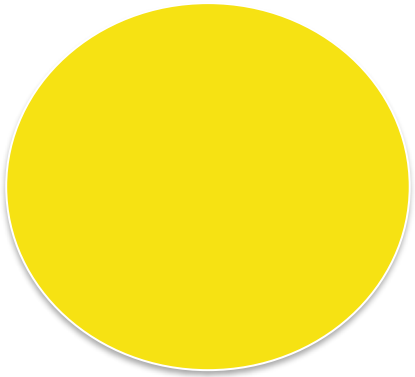

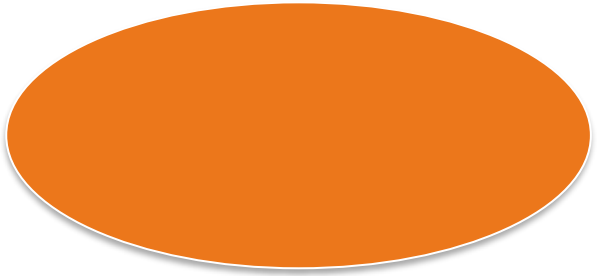

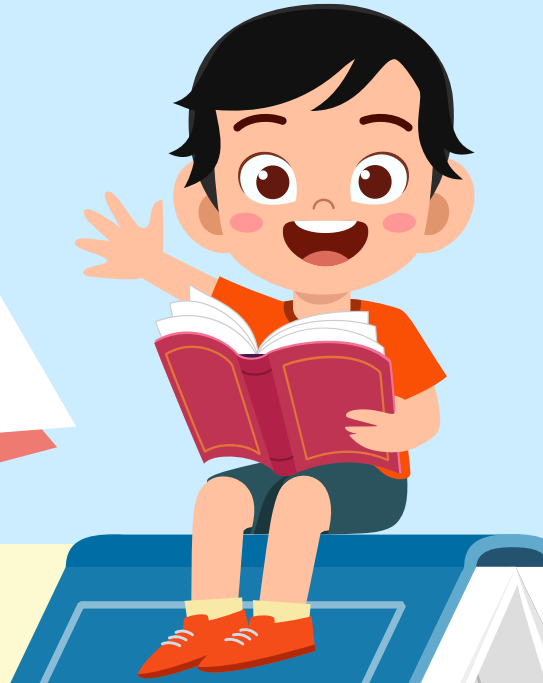

วงกลมและวงรีเป็นรูปเรขาคณิตสองมิติที่ไม่มีด้าน ไม่มีมุม เส้นขอบของรูปมีลักษณะโค้ง แต่วงรีจะมีลักษณะยาวรีกว่าวงกลม

บทเรียนครั้งต่อไป

เรื่อง รูปเรขาคณิตสองมิติ และรูปเรขาคณิตสามมิติ

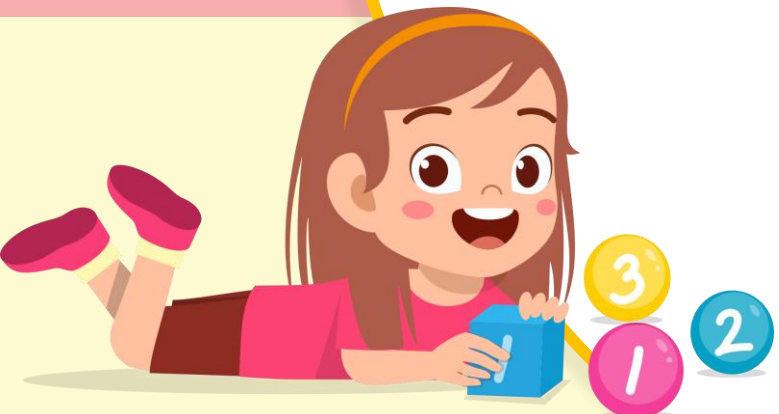

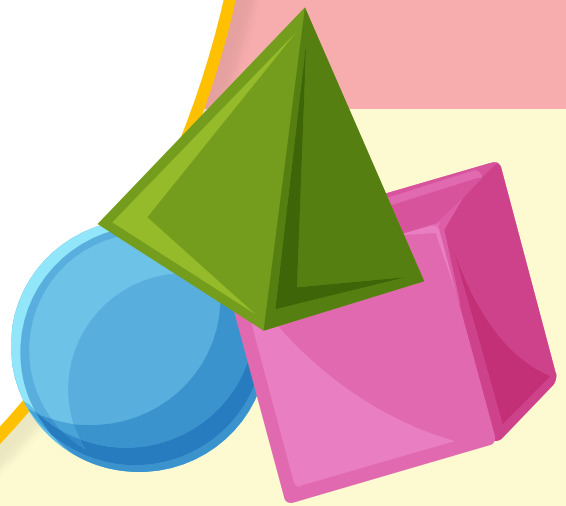