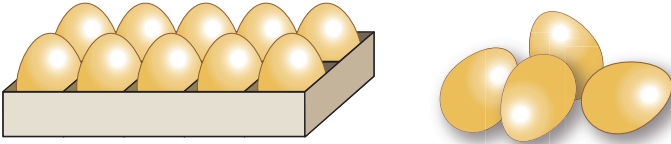




แบบฝึกหัด 2.46

สร้างโจทย์การบวกและการลบจากภาพที่กำหนด

1



.....

.....

.....

.....


.....

.....

.....

.....

2



.....

.....

.....

.....

.....

.....

.....

.....



3



Handwriting practice lines for the number 3.

4

หนังสือสารคดี




หนังสือนิทาน



Handwriting practice lines for the number 4.



5



Handwriting practice lines consisting of six horizontal dashed lines.

6



Handwriting practice lines consisting of six horizontal dashed lines.